日更课讲义目录

— 行测文（职测）—

言语、判断、常识（公基）

言语理解与表达 3
第一节 逻辑填空找不到逻辑，怎么办？ 3
第二节 逻辑填空“二选一”择优总选错，怎么破？ 7
第三节 逻辑填空遇生僻词汇（成语），怎么猜？ 11
第四节 逻辑填空解题技巧，怎么盘？ 15
第五节 “半壁江山”主旨题，怎么解？ 19
第六节 意图主旨常混淆，怎么辨？ 26
第七节 眼花缭乱的排序题和细枝末节的细节题，怎么秒？ 32
第八节 “瞻前顾后”填句子，怎么填？ 37
判断推理 43
第一节 折纸盒问题，不需要空间想象力 43
第二节 图推毫无思路？方向比努力更重要 46
第三节 没常识？类比常识大集锦 53
第四节 汉字字母考法很奇葩？总结到位一分不落 57
第五节 类比成语的 N 种考法 66
第六节 削弱加强总出错，选项到底怎么比？ 70
第七节 如何巧妙运用“智力推理”的线索？ 74
第八节 到底谁在说假话？真假话问题知多少 79
常识（公基） 83
知法条 懂法理 84

第一节 刑 法 84
第二节 民 法 典 88
学人文 读历史 92
第一节 史海泛舟 92
第二节 中国文学简史 93
格科技 致生活 97
第一节 光和声 97
第二节 气体 99
巡天文 游地理 102
第一节 中国地理 102
明经济 晓管理 106
第一节 常用经济学名词 106
第二节 常用管理学定律 110
思马哲 悟真理 113
第一节 辩证法 113
发公文 守规则 121
第一节 公文文种与分类 121

扫码 0 元听课

言语理解与表达

第一节 逻辑填空找不到逻辑，怎么办？

考点精讲

一、找标志词

1.解释关系：

理论要点：前后解释关系语义相同或相近

标志词：无异于、也就是说、即、这等

2.转折关系：

理论要点：前后语义相反

标志词：但是、然而、却等

3.递进关系：

理论要点：语义程度前轻后重；推出关系为前后有因果联系

标志词：而且、甚至、更等

4.并列关系：

理论要点：前后并列关系语义相近或递进

标志词：同时、并且、也、和、还等

【例题 1】阿道斯·赫胥黎在《美丽新世界》中描绘了 2532 年一个依赖生殖技术的人类社会。在那里，人文跟不上科技的发展，人类的“拜物教”越来越兴盛：认为医学可以解决一切病痛，科技可以弥补人文的鸿沟。事实上，这无异于_____。

填入划横线部分最恰当的一项是（　　）

A.镜花水月　　B.抱薪救火　　C.缘木求鱼　　D.饮鸩止渴

【例题 2】家庭是社会的基本单元，家庭功能受损，已经并将继续产生深远后果。规模庞大的留守儿童，是中国独有的城乡二元体制的产物。解决这一问题_____，且无法毕其功于一役，多项改革不可能_____，但严峻的现实提醒我们，多层次的行动、全方位的改革必须启动或加速。

依次填入划横线部分最恰当的一项是（　　）

A. 迫在眉睫　万无一失　　B. 千头万绪　立竿见影

C. 千难万险　齐头并进　　D. 错综复杂　避重就轻

【例题 3】雾霾问题是个棘手难题，但再棘手也得解决，而且难题破解还得摁下“快进键”。虽然从客观规律上看，治霾难_____，可就紧迫性而言，治霾还必须得_____，抓住那些核心症结对症施治。

依次填入划横线部分最恰当的一项是（　　）

A. 一劳永逸　釜底抽薪　　B. 一马当先　根治病灶

C. 一蹴而就　只争朝夕　　D. 一步登天　刻不容缓

【例题 4】动漫起初是儿童的天堂，博得孩子们的喜爱，通常是一部动漫作品获得成功最重要的_____。然而，随着大众文化的兴起，成人开始进入西方动漫艺术消费的视野，赢得广大成人观众的青睐，越来越多为各大动漫公司所_____。事实上，也正由成人动漫观众的不断增长，十多年来，西方动漫艺术最终摆脱了过去的_____地位，在当代影视艺术当中占据重要一席。

依次填入划横线部分最恰当的一项是（　　）

A. 指标　称赞　尴尬　　B. 标志　重视　边缘

C. 象征　追捧　附属　　D. 标准　欢迎　弱势

【例题 5】互联网怎样影响了我们的社会和生活，这看上去好像是个_____的话题，每个人都能说上几句。但事实上，有几个人能把这个问题说清楚，说细致，说出点儿新意，说出点儿可意会不可言传的_____？

依次填入划横线部分最恰当的一项是（　　）

A. 见仁见智　理由　　B. 众说纷纭　道理

C. 历久弥新　独见　　D. 老生常谈　妙处

二、找标点符号

1. 逗号，顿号，分号---表并列

2. 冒号，破折号---表解释说明

3. 双引号：

① 单个双引号注意形象化表达

② 多个双引号注意形式对应

【例题 1】一个拥有工匠精神、推崇工匠精神的国家和民族，必然会少一些浮躁，多一些纯粹；少一些投机取巧，多一些_____；少一些_____，多一些专注持久；少一些_____，多一些优品精品。

依次填入划横线部分最恰当的一项是（　　）

A. 兢兢业业　口是心非　花里胡哨　　B. 稳扎稳打　杀鸡取卵　敷衍了事

C. 脚踏实地　急功急利　粗制滥造　　D. 实事求是　好高骛远　偷工减料

【例题 2】在当代，发展的竞争归根到底取决于人口素质。谁人口素质高、人力资本_____，谁就占据先机，谁就会走在发展的_____；谁人口素质低、人力资本不够_____，谁就会丧失发展的机遇，跟不上时代前进的步伐。

填入划横线部分最恰当的一项是（　　）

A. 丰富　前沿　累积　　B. 充足　前锋　积累

C. 强大　前端　聚集　　D. 雄厚　前列　积聚

【例题 3】如果孩子只能在美术课上画画，往往会变得很_____：他们总是用同一系列颜色表现同一类主题，画中充斥着令人担忧的“现实主义”，毫无_____可言。

依次填入划横线部分最恰当的一项是（　　）

A. 固执　灵气　　B. 刻板　新意

C. 保守　创新　　D. 单调　理想

【例题 4】一夜之间，雄县、安新县、容城县，这三个县城，从_____变得全国知晓、世界瞩目。不成想，一则春天的故事刚刚翻开“目录页”，炒房投机者就急忙想写下他们的“插页”。然而，三县政府_____，泼下一盆冷水：楼盘停售、交易冻结，雄县甚至冻结了户口迁入。无房可买的现实也在_____一个强烈的信号：雄安新区是“千年大计、国家大事”，绝不会是炒房资本竞逐的乐园。

依次填入划横线部分最恰当的一项是（　　）

A. 一文不名　审时度势　印证　　B. 偏安一隅　运筹帷幄　传递

C. 鲜为人知　壮士断腕　表达　　D. 默默无闻　当机立断　释放

【例题 5】古人行文简略，优秀的作品常常“字不虚设”，阅读者决定不予深究的地方，有可能正是作者用心良苦之所在。因此我们阅读时不宜有所偏，应该像作家写作这些文章时那样“_____”。

填入划横线部分最恰当的一项是（　　）

A.孜孜不倦　　B.精益求精　　C.字斟句酌　　D.心无旁骛

【例题6】食品安全不仅由食品药品监督管理部门负责，还涉及工商、卫生、农业、质量检验检疫等部门的职责，“九龙治水”极易造成“_____”。一项论责任要各方分担、论利益却与其他部门无涉的工作，常常会由于缺少强力的调配、精确的协调和统一的部署，失去推动力。

填入划横线部分最恰当的一项是（　　）

A.各自为政　　B.一盘散沙　　C.群龙无首　　D.敷衍了事

第二节 逻辑填空“二选一”择优总选错，怎么破？

考点精讲

一、含义侧重辨析：两个词语意思接近但是侧重点不同

1.相异语素分析法

词由语素构成，存在相同语素的词语会在词义上存在某些相似之处，而之所以词义有差异，则是相异语素的作用。对于既存在相同语素又存在相异语素的近义词，可从相异语素入手，来辨析词语之间的差异。

【例】曼延 蔓延 漫延

三者含有相同语素“延”，区分词义可由相异语素“曼”“蔓”“漫”入手

曼延:“曼”意为长、远。常用来修饰山势、道路连绵不断。

蔓延:“蔓”意为细长不能直立的茎。常用来修饰形势像蔓草一样向周围扩展。

漫延:“漫”意为淹没。常用来修饰水(或与水类似的事物)向周围扩展。

【例】营私舞弊 徇私舞弊

营私舞弊:“营”有经营之义，经营后想要得到的是“利益”。强调为了私利而滥用职权。

徇私舞弊:“徇”有屈从之义，屈从是为了维持“关系”。强调为了私人关系而滥用职权。

解题步骤：

第一步，找到需要辨析的词语的相异语素。

第二步，分析相异语素的含义，或者将其进行组词来辨析。

第三步，根据辨析结果，代入句中进行选择。

【例题1】中国共产党第十九次全国代表大会，是在全面_____小康社会_____阶段、中国特色社会主义进入新时代的关键_____召开的一次十分重要的大会。

依次填入划横线部分最恰当的一项是（　　）

A.建设　决胜　时期　　B.建设　决战　时刻

C. 建成　决胜　时期　　D. 建成　决战　时刻

【例题 2】湿地拥有独特的自然景观美。湿地的自然景观是湿地自然而然、自足自得的自然之性的_____，是大自然的_____造就的自然生态平衡之美。

依次填入划横线处最恰当的一项是（　　）

A. 彰显　鬼斧神工　　B. 显现　沧海桑田

C. 凸显　开天辟地　　D. 展现　精雕细琢

【例题 3】尽管环境保护任务艰巨，但却迫在眉睫，不容_____。经济发展与环境保护不是对立的关系：一方面，经济发展一定要以环境的_____能力为基础；另一方面，环境保护_____的是粗放型的经济发展模式，不会阻碍经济的健康发展。

依次填入划横线部分最恰当的一项是（　　）

A. 推脱　承受　抑制　　B. 推脱　承载　制约

C. 推托　承受　抑制　　D. 推托　承载　制约

【例题 4】“心理弹性”的动力可能来自大脑激素反应、基因以及行为方式的共同作为，以保证一种情绪上的_____状态。它不仅帮助我们在人生变故、创伤面前不至于崩溃，也让我们在好的经验上不至于沉溺，比如享受美餐、赢得球赛、受到表扬，都不会持续太久，这可能因为人是天生的_____动物，在愉快的经验中沉浸太久，会_____识别新危险的能力。

依次填入划横线部分最恰当的一项是（　　）

A. 平衡　忧患　钝化　　B. 应激　危险　弱化

C. 积极　健忘　异化　　D. 稳定　懒散　退化

【例题 5】在漫长的历史_____中，公民社会作为关于人类社会认知的一个范畴，可以说一直走在时代的前面。如同引领人类思想和社会进步的一把火炬，它从希腊城邦激辩的淬火中走出，经历了罗马深厚的法律文明、中世纪城市文明、宗教革命与政治变革的_____，经历了资产阶级革命与民主—共和的政治_____，见证了东西方文明冲突和演变。

依次填入划横线部分最恰当的一项是（　　）

A. 进程　冲击　磨炼　　B. 演进　洗礼　历练

C. 演变　影响　磨砺　　D. 发展　交替　锤炼

二、综合训练

1.消费税是一种_____比较宽的税，既有政府财政收入利益，也有企业与居民个人消费者的利益，牵一发而动全身。消费税是我国的主要税种，在财政收入中所占比重不断提高。因此，将消费税纳入立法轨道已成_____。填入横线处的词语最恰当的一项是：（　　）

A.覆盖面　不易之论　　B.灵活性　重中之重

C.涉及面　当务之急　　D.影响力　万全之策

2.年画于南方是细腻柔媚，在北方是粗犷豪放，呈现出很强的_____。若是再仔细分辨的话，区别就更大了。比如，河南朱仙镇的年画，传承着中古时期的典雅与大气；苏州桃花坞的年画，汲取了江南文化的精秀细巧……这些个性鲜明、_____的年画，只有在农家的墙壁上才彰显出活力，是乡村屋舍的画龙点睛之笔。填入横线处的词语最恰当的一项是：（　　）

A.艺术性　美轮美奂　　B.独特性　栩栩如生

C.差异性　五颜六色　　D.地域性　异彩纷呈

3.也许在今天看来，某些人“为黑而黑”的把戏相当_____。但不得不说，这个群体曾经一度在舆论场上呼风唤雨，粉丝动辄拥趸百万千万。“公知”为何走下神坛？从根本上说，是因为其所构建的那一套话术在现实冲击下正变得愈发无力。“中国之治”与“世界之乱”形成鲜明对照。更重要的是，随着越来越多中国人走出国门，对“发达国家不发达”的真相有了更为直观理性的认识。当爱国和自信愈发成为舆论场中的_____，“公知体”自然失去市场。填入横线处最恰当的是：（　　）

A.浅薄　定盘星　　B.普遍　领头羊　　C.明显　顶梁柱　　D.拙劣　主旋律

4.通过慕课的线上平台，一道道教育“鸿沟”正在互联网上_____，知识可以跨山越海，实现_____的传播，比如可以通过全息影像技术与孔子进行一场的_____对话。依次填入画横线部分最恰当的一项是：（　　）

A.消弭　无远弗届　别开生面　　B.消失　别具一格　标新立异

C.消散　家喻户晓　独树一帜　　D.弥合　无边无垠　活灵活现

5.近年来，人工智能发展突飞猛进，这得益于计算机计算能力的极大提升、大数据了人工智能产业。目前，由于计算机算力已经达到了“天花板”，但是人类每天都在创造的数据，因此急需_____性、智能的信息处理技术来应对这种大规模的数据。依次填入画横线部分最恰当的一项是：（　　）

A. 造就 芜杂 创新　　B. 催生 海量 颠覆

C. 孕育 庞大 自主　　D. 塑造 无尽 突破

6. 创新不再是_____，而是关乎生死存亡的根本，我们不能再抱有幻想，不能再琢磨着走捷径，必须死磕核心技术攻关，打造核心竞争力。填入划横线部分最恰当的一项是：（　　）

A. 点到为止　B. 雪中送炭　C. 锦上添花　D. 借花献佛

7. 与传统形式的迷信相比，披着大数据、人工智能外衣的网络迷信，往往更具有欺骗性、迷惑性。要破除网络迷信，防止“算命”这类迷信活动_____，还得找准_____、标本兼治。填入划横线部分最恰当的一项是：（　　）

A. 卷土重来 病灶　　B. 老而常新 症结

C. 死而不僵 要害　　D. 东山再起 时机

8. “知我版图，爱我河山”。在广西南宁的一所学校里，2400 名学生用挺拔的身姿拼出一幅完整的中国地图。从高空俯瞰，每一个身影都是方阵中_____的一部分。同样，国家版图中的每一寸都是不容抹去的疆域。对所有人来说，中国“一点也不能少”要体现在每一帧镜头、每一幅地图，也要_____于每一个举止、每一次言行。填入划横线部分最恰当的一项是：（　　）

A. 无可替代 展示　　B. 不可或缺 凸显

C. 无可替代 显示　　D. 不可或缺 彰显

9. 西宁作为青海省会城市，集中了全省近一半的人口，教育、医疗、养老等民生需求十分_____；然而，地处欠发达地区，西宁的经济体量小、资源不均衡，与民生需求之间存在着矛盾。西宁拿出担当和勇气，抓住发展机遇，用改革作杠杆，_____民生发展。填入划横线部分最恰当的一项是：（　　）

A. 突出 推进　B. 凸出 撬动　C. 凸出 推进　D. 突出 撬动

10. 当今世界面临百年未有之大变局，_____的新冠肺炎疫情阻断了人员、物资的正常交往与流动，包括传统服务贸易在内的全球贸易大幅萎缩，全球经济面临_____的挑战。在此特殊情况下，以数字经济、平台经济和共享经济为代表的新兴服务业_____，成为全球经济的一抹耀眼亮色。填入划横线部分最恰当的一项是：（　　）

A. 猝不及防 空前未有 大显身手　　B. 始料不及 史无前例 崭露头角

C. 出其不意 翻天覆地 脱颖而出　　D. 突如其来 前所未有 一枝独秀

第三节 逻辑填空遇生僻词汇（成语），怎么猜？

考点精讲

任何词语的含义都不可能凭空产生，引申义也好，比喻义也好，都是从本意而来的，也就是说，我们可以从字面意思来猜，把每一个成语拆成单个语素，知晓每个语素的意思，拼起来基本就是这个成语的意思。所以可用拆词组句法分析猜测词汇含义。

一、字组词法

理论要点：对成语中的字词先拆开分别组词，然后再将其组合在一起来帮助我们理解成语的含义

【例】望其项背：望，望见;其，他人、别人;项背，可猜为：脖子和后背。再将这些组合在一起就是：望见别人的脖子和后背;能望见别人的脖子和项背。我们通过拼接起来的字面意思应该能理解这个成语其实是指能够赶上、比得上别人。

【例】削足适履：削，用刀削、切;足，脚;适，适应、适合;履，鞋、踩。再组合到一起就是：把脚削了来适应鞋子;买鞋子时为了买到合适的鞋子，不去挑选适合脚大小的鞋子，反而把脚削了来让脚和鞋子合脚。可以把削足适履大致猜为——死板地去适应固有的东西。

【例题 1】一般我们总认为，文学重视形象思维，而科学需要理性逻辑。其实，科学也可以很文艺，_____，充满艺术的想象力。这两者看似关涉领域不同，其实只要有创意，便能_____。 依次填入画横线部分最恰当的一项是： （　　）

A. 妙趣横生 水乳交融　　B. 洞若观火 若合符节

C. 有声有色 相辅相成　　D. 入木三分 相映成趣

【例题 2】要因地制宜、_____，不搞“一刀切”、不追求一步到位，允许采取差异性、过渡性的制度和政策安排。

填入划横线部分最恰当的一项是：（　　）

A. 量体裁衣　　B. 因时制宜　　C. 循序渐进　　D. 对症下药

【例题 3】在产品广告和自媒体营销号中，我们经常看到对“防癌食品”“抗癌保健品”的_____。许多营销文案还能列出一篇篇的科学文献，动不动就说“某著名大学发现”“某权威医学期刊证实”等，显得“很有科学依据”。其实，科学领域说的“致癌”和“防癌”，跟广大公众心中所想的“致癌”“防癌”_____。

依次填入画横线部分最恰当的一项是：（　　）

A. 鼓吹　相去甚远　　B. 宣传　毫不相干

C. 炒作　南辕北辙　　D. 正名　判若云泥

二、综合训练

1. 在“内卷化”的时代，我们会倾向于在舒适区里_____，虽然看起来很努力，但却并没有什么用。而行动中反思，不仅要求我们通过行动来获取认知，并且要在行动中去反思自己获得的认知，_____，改良我们的行动，然后让我们的认知真正得到升级。依次填入画横线部分最恰当的一项是：（　　）

A. 敷衍了事 披沙拣金　　B. 固步自封 有的放矢

C. 得过且过 知行合一　　D. 画地为牢 去伪存真

2. 近年来一些地方开展历史文化街区的修复保护工作，充分利用文化空间，保存城市的历史文化传统，比如，福州的“三坊七巷”、广州的永庆坊、潮州的牌坊街等。人们_____其间，能感受到城市的历史底蕴、_____，无形中增强对城市的文化认同。通过各类文化活动让人们受到文化的熏陶，能够以润物细无声的方式实现社会善治。

填入划横线部分最恰当的一项是：（　　）

A. 徜徉 风土人情　　B. 徘徊 风土人情

C. 徘徊 富丽堂皇　　D. 徜徉 富丽堂皇

3. 侦探小说的长久流行，部分原因是读者对世理人情中的阴暗面_____的好奇心。安宁与平静只是一种表象，只要稍微留心，便能觉察到看似_____的日常中处处有大大小小的危机。平凡生活的危机就是侦探小说最广泛和丰富的素材来源。

依次填入画横线部分最恰当的一项是：（　　）

A. 与生俱来 悠然自得　　B. 历久弥新 百无聊赖

C. 自然而然 波澜不惊　　D. 经久不衰 一成不变

4.当前，以数字化的知识和信息作为关键生产要素的数字经济蓬勃发展，新技术、新业态、新模式_____。各国纷纷将发展数字经济作为推动实体经济提质增效、_____核心竞争力的重要举措，推动数字经济取得的创新成果_____于实体经济各个领域，围绕新一轮科技和产业制高点展开积极竞合。

依次填入画横线部分最恰当的一项是：（　　）

A.层出不穷 重塑 融合　　B.乏善可陈 形成 应用

C.方兴未艾 提升 实践　　D.纷至沓来 培育 落实

5.历史研究不应当成为专业历史研究者圈内_____的游戏，普及历史知识是历史研究者_____的重要任务。专业历史研究者理当_____，在致力于提高历史研究水平的同时，更多参与历史通俗读物的写作。果能如此，历史通俗读物的科学性、准确性势必大大提高。

依次填入划横线部分最恰当的一项是：（　　）

A.闭门觅句 不可推卸 两者兼顾　　B.高不可攀 刻不容缓 学产结合

C.自娱自乐 义不容辞 双管齐下　　D.孤芳自赏 学以致用 注重实践

6.学术界时常有这样的情形，一些争论看似“你来我往很热闹”，但仔细考量，却发现论辩双方所争的是_____的假问题、伪命题，这也是“学术泡沫”滋生的重要原因。填入横线处的词语最恰当的一项是：（　　）

A.子虚乌有　B.荒诞不经　C.一纸空文　D.拾人牙慧

7.艺术大师吴昌硕曾说，“学我，不能全像我。化我者生，破我者进，似我者死！”学生不能简单摹仿老师的作品，自己的作品要_____，正所谓“师其心而不师其迹”。填入横线处的词语最恰当的一项是：（　　）

A.推陈出新　B.博采众长　C.精益求精　D.另辟蹊径

8.在新时代波澜壮阔的伟大实践中，习近平总书记始终坚持系统思维、全局谋划，深刻指出要“统筹兼顾、综合平衡，突出重点、带动全局”，强调“十个指头弹钢琴”，注重深入研究各领域改革关联性和各项改革举措耦合性，实现在政策取向上相互配合、在实施过程中相互促进、在实际成效上_____。填入画横线部分最恰当的一项是：（　　）

A.相辅相成　B.相得益彰　C.各有千秋　D.交相辉映

9.计算机病毒可通过互联网快速扩散与传染，因此信息科技风险也是互联网金融很难规避的风险。此外，法律道德风险、支付结算风险等都是互联网金融发展过程中需要积极

应对的风险和挑战。要增强风险防范意识，_____，密切监测，准确预判，有效防范，不忽视一个风险，不放过一个隐患。填入画横线部分最恰当的一项是：（　　）

A.未雨绸缪　B.居安思危　C.防微杜渐　D.高屋建瓴

10.时光荏苒，岁月如歌。今天，城乡面貌被_____的高楼大厦、四通八达的交通彻底改变，工作学习的方式因为教育的_____和互联网的发展更为便利，每一个普通人的生活，都在时代变迁中不断发生着改变，梦想实现也拥有了更为宽阔的舞台，而这些在几十年前_____。依次填入画横线部分最恰当的一项是：（　　）

A.鳞次栉比 普及 不可想象　B.雄伟浑厚 推动 不可思议

C.参差错落 推广 匪夷所思　D.拔地而起 普遍 难以想象

第四节 逻辑填空解题技巧，怎么盘？

考点精讲

一、阅读敏感

理论要点:观察题干多空，选择有明显提示信息（关联词，标点，重点词句）的空缺处入手。

1.英国车，汽车工艺的代表，处处_____出高贵、优雅、灵动、恒久的艺术精髓。而这一切，源自于英国人一直_____的传统造车技艺——始终以手工进行装嵌。

依次填入划横线部分最恰当的一项是（　　）

A.彰显　迷恋　　B.展示　擅长　　C.流露　秉承　　D.体现　坚守

2.我国著名语言学家罗常培说过：语言文字是一个民族文化的结晶。这个民族过去的文化靠着它来流传，未来的文化也仗着它来_____。我们可以从诸多汉字现象中，如汉字的造字、构词，汉字词义的形成和_____中找寻中国文化形成与发展的理据。

依次填入划横线部分最恰当的一项是（　　）

A.推动 变革　　B.提升　演进　　C.弘扬　变迁　　D.推进　演变

3.孔子文化节不仅是一场文化盛宴，更是对“郁郁乎文哉”的文明盛象的具体呈现。从最初的“孔子诞辰故里游”到今天的“孔子文化节”，变化的不只是名称，更是不断饱满的文化_____和不断厚植的文化_____。

依次填入划横线部分最恰当的一项是（　　）

A.涵养　继承　　B.素养　传承　　C.内蕴　沉积　　D.内涵　积淀

4.一个求学者如果孜孜于衣食居住的安适，一定谈不上好学。同样，好学的目的也不是为了_____，心灵之养甚于居养之安。学习的目的是成为“有道”之人，名闻利养并非先务。这不是_____物质，而是强调学习就是学习，不要附带上物质目的。

依次填入划横线部分最恰当的一项是（　　）

A.养尊处优　否定　　B.丰衣足食　摈斥

C.锦衣玉食　排斥　　D.肥马轻裘　抵触

5.哈佛大学的一位校长曾提出这样的思考：我们培养出来的青年人该用什么样的方式来回报这所学校？是选择自己更好的生活，还是更好地为公众服务？150 年过去了，这个

问题仍然可以_____当下。这位校长希望有朝一日能够在学校的纪念碑上，_____选择后者的毕业生的名字。今天，在中国，已经有越来越多的青年人作出了这样的人生抉择。

依次填入划横线部分最恰当的一项是（　　）

A. 叩问　雕刻　　B. 质问　铭刻　　C. 拷问　镌刻　　D. 追问　铭记

6. 本土的东西要想传承，一定要拥有充分的文化自信，善于理解并_____多元的文化门类，从自己的世界走到更加丰富多彩的世界中去。毕竟，世界上没有一种文化是因为封闭和自锁而实现持久传扬的，不勇于迎接挑战，不在挑战的磕碰之中_____、革新、发展，就难像浴火的凤凰一样，实现自身的_____。

依次填入划横线部分最恰当的一项是（　　）

A. 吸收　反省　升华　　B. 包容　自省　涅槃

C. 吸纳　醒悟　突破　　D. 兼容　觉醒　重生

7. 中国改革已进入攻坚期和深水区，需要解决的问题格外艰巨，都是难啃的硬骨头。这个时候需要一鼓作气，_____、畏葸不前不仅不能前进，而且可能_____。

依次填入划横线部分最恰当的一项是（　　）

A. 优柔寡断　半途而废　　B. 三心二意　功败垂成

C. 迟疑不决　功亏一篑　　D. 瞻前顾后　前功尽弃

8. 高油价时代，如何节油成为车主们关注的焦点。于是，各种节能产品_____，汽油清净剂、节油贴、节油丸、省油精等等_____。

依次填入划横线部分最恰当的一项是（　　）

A. 应运而生　层出不穷　　B. 供不应求　五花八门

C. 应接不暇　举不胜举　　D. 琳琅满目　屡见不鲜

二、选项分析

理论要点：先看词义差异较大的选项

差异角度包括：含义侧重、程度轻重、感情色彩、固定搭配

1. 科学家采用一个笨办法，准备好一大片森林等兔子来撞。他们在巨大的探测器里装上大量反应物质，等待过路的暗物质粒子_____撞上其中某个原子核。当然，为了尽可能排除其他粒子撞上原子核而产生的干扰，科学家往往把这样的暗物质探测器深埋在地下，让厚厚的岩层把不会隐身的其他粒子尽可能_____在外面。

填入划横线部分最恰当的一项是（　　）

A. 碰巧　屏蔽　　B. 突然　隔绝　　C. 随机　阻挡　　D. 偶然　封闭

2. 不少人有这样的阅读经历：偶一日拿起一本书来，竟然一读就_____，超然物外，沉浸书中，数小时流逝而不觉。而那一度浮躁的心气竟然也_____下来，有一种难得的静谧，更仿佛有一种沁人心脾的馨香在缭绕。这便是阅读的力量。

填入划横线部分最恰当的一项是（　　）

A. 欲罢不能　沉静　　B. 手不释卷　沉稳

C. 乐此不疲　安宁　　D. 爱不释手　安定

3. 19 世纪末，中国维新派代表人物严复将经济学家亚当•斯密的著作译为《原富》，献给光绪皇帝，但并没有引起足够重视。可以说，与市场经济_____是近代中国经济落后的重要原因。

填入划横线部分最恰当的一项是（　　）

A. 若即若离　　B. 分道扬镳　　C. 南辕北辙　　D. 失之交臂

4. 面对共享单车炙手可热的投资风口，投资者、商家_____，大肆在各大城市投放共享单车，不少城市都已_____，居民生活都受到影响。

填入划横线部分最恰当的一项是（　　）

A. 一哄而上　捉襟见肘　　B. 跃跃欲试　束手无策

C. 蜂拥而至　不堪重负　　D. 争先恐后　应接不暇

5. 在候鸟的眼中，中国的东北是湖沼成群、草水茫茫的绝佳驿站。每年春季，鹤、鹳、天鹅等候鸟纷纷飞向安静凉爽的地球北端求偶育雏。漫漫长路之中，它们会_____地从富饶的东北湿地经过，有的吃饱睡足之后继续北上，有的则干脆在这里筑巢安家，等待秋天的到来。

填入划横线部分最恰当的一项是（　　）

A. 千里迢迢　　B. 拖家带口　　C. 不约而同　　D. 隔三差五

6. 一个人得病最深，莫过于病入膏肓而自以为没病。比如古代的蔡桓公，神医扁鹊几次提醒“不治将恐深”，他先不屑，后不理，再不悦，可当身体毛病_____时再想医治，已经_____。与其说蔡桓公死于病症，不如说死于讳疾忌医，实乃可叹可悲！

填入划横线部分最恰当的一项是（　　）

A. 出现　无计可施　　B. 发作　无从下手

C. 暴露　于事无补　　D. 显露　无力回天

7. 互联网时代最奇妙的地方就是人人可以参与，人人可以发声。虽然存在明显的“羊群效应”，但并不是随便哪个“大 V”就能_____而去。想当领头羊的很多，但能最后带走羊群的不多，或许这才是网络领域里热闹不断，各路观点_____的道理所在。

填入划横线部分最恰当的一项是（　　）

A. 裹挟　层出不穷　　B. 引导　参差错落

C. 挟持　此起彼伏　　D. 诱导　良莠不齐

8. 鲁迅活着的时候，一般的操觚之徒是不敢与之对垒的。梁实秋算是一般之上的，故而有幸与之走上几个回合，结果弄得_____，到 1964 年写《关于鲁迅》时还有些忐忑不安。直至梁去世，他对先他去世的鲁迅的评价，始终保持在当日论战时的态度，并无_____的言辞。从这一点来说，梁不失为一位君子。

填入划横线部分最恰当的一项是（　　）

A. 不欢而散　落井下石　　B. 如坐针毡　剑拔弩张

C. 心有余悸　变本加厉　　D. 落荒而逃　大而无当

9. 传播技术是把双刃剑。如果说真实信息的传递早已能做到_____，不实信息特别是谣言的扩散也_____的便利。从这个意义出发，我们只有用权威消息战胜小道消息，谣言才会无处藏身，真实才能充盈每个人的生活空间。

填入划横线部分最恰当的一项是（　　）

A. 无孔不入　出人意料　　B. 畅通无阻　左右逢源

C. 无所不在　始料未及　　D. 无远弗届　前所未有

10. 任何一个政府都存在科层制，在日常工作中遵循科层制的若干规律，属于政府运转的常态。但是，科层制作为一种组织内部的关系准则，如果扩大到外部，就与政府治理现代化的初衷_____。一个县长可以对下属下达权威性指令，但无权对一个普通市民的个人生活_____。

填入划横线部分最恰当的一项是（　　）

A. 背道而驰　指手画脚　　B. 大相径庭　颐指气使

C. 格格不入　说三道四　　D. 相去甚远　横加指责

第五节 “半壁江山”主旨题，怎么解？

考点精讲

一、微观角度：找标志词确定文段关系

1.转折关系：文段论述重点在转折后

标志词：但是、而、却、事实上、实际上等

【例题 1】长期的城乡二元发展格局，导致城乡在科技、人才、资金及土地等要素配置方面严重不均衡，并且农村的优质资源还在源源不断地向城市集中，难以避免地造成农村产业萎缩乃至空心化。通过建立健全城乡融合发展机制，推动城乡要素自由平等交换，消除城市优质要素资源向农村流动的各种障碍，才能真正形成乡村产业兴旺的基础条件。事实上，我国农村三产融合发展好的地方，往往也是城乡融合发展程度高的地方。

这段文字主要说明农村三产融合发展（　　）

A.受制于城乡二元发展格局

B.需吸引城市优质要素资源的流入

C.与城乡融合的发展水平息息相关

D.应解决城乡间资源配置不均衡的问题

【例题 2】新闻是客观的报道，评论是主观的判断，评论要想摆脱主观臆断而尽可能保持客观理性，必须以新闻事实为基础，而不是依靠自己的想象。这决定了评论永远只能跟在新闻的后面，根据新闻事实，作出相应的评论和价值判断，而不能跑在新闻的前面，不能作出超越新闻事实的判断，不能根据碎片化的想象拼凑出一个事实，然后大加挞伐。

对这段文字的主旨概括最准确的是（　　）

A.评论是新闻报道的延伸

B.评论源于新闻却高于新闻

C.评论是对新闻事实的提炼与升华

D.评论虽有主观性但仍须基于新闻事实

2.因果关系：文段论述重点在“果”

标志词：因此、所以、总之、综上、因而等

【例题 1】无论导演还是监制，都是非常复杂的工种，经验的积累非常重要。没有经历过片场的摸爬滚打，在现场的执行能力就会有问题。因此，在一些电影产业成熟的国家，新人从学校毕业之后，要先在制片厂当学徒，从写剧本开始，再经过副导演、执行导演等环节，在各方面技能掌握齐全之后，最终成长为一名合格的导演，此后再“导而优则监”。

下列哪句话最能概括这段文字所包含的道理？（　　）

A.纸上得来终觉浅，绝知此事要躬行

B.书山有路勤为径，学海无涯苦作舟

C.天才是 1%的天赋加 99%的努力

D.不想当将军的士兵不是好士兵

【例题 2】每个年轻人都要经历社会化过程。正道直行固然有一种简约之美，但在参差多态的社会里，仅有这一招是远远不够的。灵动如蛇固然是聪明而富有效率的，但如果没有内心的方圆和规矩，纯粹的机会主义者行而不远。因而，社会这位无处不在的严师总是教化人们，要在坚持原则和事急从权之间找到一个平衡点，在无伤大雅和誓不低头之间找准分寸感。

最能体现这段话主旨的是（　　）

A.歧路纷纷，直道而行

B.处世之道的选择

C.过于锋芒毕露不利于年轻人的成长

D.参差多态方为世界之美

3.必要条件关系：文段论述重点在必要条件

标志词：只有...才、除非...否则不...等

【例题 1】长期的城乡二元发展格局，导致城乡在科技、人才、资金及土地等要素配置方面严重不均衡，并且农村的优质资源还在源源不断地向城市集中，难以避免地造成农村产业萎缩乃至空心化。通过建立健全城乡融合发展机制，推动城乡要素自由平等交换，消除城市优质要素资源向农村流动的各种障碍，才能真正形成乡村产业兴旺的基础条件。事实上，我国农村三产融合发展好的地方，往往也是城乡融合发展程度高的地方。

这段文字主要说明农村三产融合发展（　　）

A.受制于城乡二元发展格局

B.需吸引城市优质要素资源的流入

C.与城乡融合的发展水平息息相关

D.应解决城乡间资源配置不均衡的问题

【例题2】时代的场景变化太大了，要让年轻一代真正记住历史，不能停留在概念式的说教上。真正完整有效的历史教育，是应当融汇在生活之中的。它不应当仅仅是在纪念馆里才能看到，只是在书本中才能读到，它还应当以丰富、适当的形式渗透到我们居住的街区和生活的种种场景之中，这样才能在耳濡目染中化为整个民族的“集体记忆”。

对这段话的准确概括是（　　）

A.历史教育的重要意义　　B.历史教育的形式应当生活化

C.历史教育随时随地都可以获得　　D.历史存在于民族的集体记忆中

二、宏观角度：分析行文脉络确定文段结构

1.总分结构：文段论述重点在“总”

理论要点：关注文章段首位置是否有总括句。

【例题1】尽管黄金的地位已今不如昔，但魔力依然不减。纸币在通货膨胀面前无能为力，而黄金天生具备保值功能，在通货膨胀时代尤为耀眼。美元和黄金价格犹如跷跷板的两端，在美元持续贬值的背景下，黄金价格会自然走高。在股市风险加大时，黄金市场会成为资金的避风港，最近国际市场金价走高，和美国次贷危机引发的股市震荡不无关系。

这段文字的主旨概括最准确的是（　　）

A.预测黄金市场未来的走势　　B.说明影响金价的各种因素

C.解释黄金受到追捧的原因　　D.分析黄金投资的国际环境

【例题2】不管哪种鸟，营巢都是一项十分浩大而艰巨的“工程”。在城楼，寺庙等建筑物上营巢的楼燕，需要到远处的河泥滩上衔取泥土、草棍等，然后一点一点地堆砌成碗状的巢，足足需一周时间。而金丝燕，能用纯粹唾液建巢，但同样要付出含辛茹苦的劳动。巢窝加工之后，就是我国自古闻名于世的珍贵补品——燕窝。

这段文字表述的主要内容是（　　）

A. 我国自古闻名于世的珍贵补品——燕窝的来历

B. 燕子有在城楼、寺庙等建筑物上筑巢的习性

C. 楼燕与金丝燕在生理特征及筑巢方式上的不同

D. 鸟类艰辛的筑巢过程如同人类实施一项浩大工程

2. 分总结构：文段论述重点在“总”

理论要点：关注文章段尾位置是否有总结句。

【例题 1】传统的动物资源保护措施主要是划定保护区或建立保种基地。这些措施能很好地保护物种的多样性，但也存在一些缺点：保护区面积大，偷猎现象屡禁不止;建立良种基地保护地方品种投资大，时间长，容易出现近亲繁殖、物种衰退等现象。试管、克隆、

冷冻保存等生物技术新成果的问世，为动物遗传资源的保护和利用开辟了新途径，建造“动物诺亚方舟” 不再是天方夜谭。

这段文字主要介绍了：（　　）

A. 生物技术的进步为动物资源保护开辟了新天地

B. 动物资源保护促成了生物技术新成果的诞生

C. 保护动物物种多样性所取得的突破性进展

D. 传统资源保护措施所遇到的困难和取得的进步

【例题 2】关于演员认证，大家最为熟悉的莫过于“一级演员”这个称谓，而“一级演员”的评选，有一个主要考量标准是，“为繁荣中国的文艺事业作出了突出贡献”，这样的考量标准本身也是含糊的。另据相关资料显示，把“一级演员”称为“国家一级演员”只是习惯使然，在职称前面冠以“国家”二字，更多是出于对荣耀的显示。也可以这么理解，一个演员的知名度和受欢迎程度，主要来自他的作品，和他的职称并无关系。

这段文字主要强调：（　　）

A. 评价演员的标准应明确、可行

B. 演员认证不是衡量能力的标尺

C. 评价演员应看重作品而非职称

D. 当前演员认证存在的现实问题

3.总分总结构：文段论述重点在“总+总”

理论要点：关注文段首尾句

【例题1】在战场上，人机协同被人工智能所取代，至少目前来看短时间内很难发生。人工智能解决的问题有限，替代首先会发生在部分领域，但却依然离不开人机协同。人工智能的主要实现手段是机器学习，深度学习是实现机器学习的一种方式。尽管目前深度学习在众多领域已取得非常好的效果，但涉及战场上要求创造性、无法给出明确定义和边界、缺乏数字化知识经验的任务，机器可能就无能为力。所以今后一段时间里，机器在作战领域中更多的是起辅助作用，最终的决策依然离不开人类。

这段文字意在说明（　　）

A.人机协同在战场上仍将扮演重要角色

B.人工智能的学习能力有待进一步提高

C.战场环境对机器学习提出了更高要求

D.人工智能尚无法适应复杂的战场需求

【例题2】中国古代的责任司法意味着司法人员必须对自己的行为负责，出了错案必须承担责任。在法家思想中，责任司法的理论源于责任行政的理论，因为当时司法权和行政权不分家。责任行政的理论要求行政执法主体必须为自己的行为承担责任。为此，秦朝制定了完善的监察制度，对行政执法进行了严密的监察，对执法主体的违法行为进行追究。当时司法权是行政权的一部分，因此，对行政权的监察包括了对司法权的监察。监察主体如发现司法人员有司法不公问题，会对其惩戒。可以说，监察制度是当时司法责任制得以确立的前提。秦朝的司法责任制具有开创性，《秦律》中规定的“不直”等罪名就是例证。责任司法也是一种“治吏”司法，法家提倡“明主治吏不治民”（实际意思是治吏重于治民），要求将整治官员作风纳入法治化轨道。

这段文字主要讲述的是（　　）

A.中国古代的责任司法的涵义

B.责任司法的本质和历史意义

C.责任司法内涵的产生和历史嬗变

D.我国古代责任司法和法家思想的渊源

三、综合训练

1.当前，我国全面建成小康社会正在不断向纵深推进，但是由于发展条件和能力的差异，也存在着不协调、不平衡的问题，特别是我们广大的农村还是全面建成小康社会的短板。因此，除了决战决胜脱贫攻坚外，乡村振兴也更加重要。通过精准“把脉问症”乡村振兴工作，同时补齐农业农村发展这个短板，促进农业农村全面发展和繁荣，我们既定的小康社会宏伟目标就会如期而至。

这段文字主要告诉我们：（　　）

A.实现乡村振兴要进行精准“把脉问症”

B.统筹兼顾决战决胜脱贫攻坚和乡村振兴

C.全面建成小康社会短板地带仍然在乡村

D.全面推进小康社会要重点关注乡村振兴

2.法治是国家治理的高级模式，但法治的达至路径与实现模式不止一种，应该在契合各国国情、文化、历史的基础上，积极探索并不断完善，这已成为世界共识。对中国而言，借助技术的支持，是非常有效的突破点与创新点，也是加速实现新时代全面依法治国的重要路径。技术融通型法治，有可能带来一种增量效应，带来一种超越于1+1的倍数乃至指数效应，有可能使我国在法治、在治理现代化的某些方面尽快超越西方。

这段文字主要说明的是：（　　）

A.强大的技术支撑对我国法治发展具有积极意义

B.我国治理现代化的目标实现离不开技术化支持

C.“技术+法治”是实现国家治理现代化的重要路径

D.技术融通型法治能帮助我国在某些方面超越西方

3.尽管每个知名品牌都具有高辨识度的独特气质，凝结着创始人筚路蓝缕的心灵史，沉淀着消费者殷殷的情感寄托，但品牌的载浮载沉符合市场规律。世上有多少长盛不衰、

永远屹立在金字塔尖的品牌?即便是一些陪伴我们成长的知名品牌，也有许多水没沧海，杳然不见。从当年与柯达、富士上演“三国演义”的乐凯胶卷，到一度为人耳熟能详的“海鸥”“回力”.....一个个淡出大众视野。然而，风光不再并不能和价值丧失画等号。品牌拥有丰富的价值内涵，除了商业价值，还有社会价值。即便一些品牌的商业价值不那么耀眼，但它们的社会价值仍在。

这段文字主要说明：（　　）

A.社会价值是品牌的核心价值内涵　　B.品牌商业价值不必然影响其社会价值

C.市场的发展决定品牌会载浮载沉　　D.品牌的高辨识度提高了它的商业价值

4.作为面向城市空中交通和未来出行的新型交通工具，飞行汽车正日益受到航空和汽车领域的重视。以飞行汽车为载体的城市空中交通，将颠覆人们传统的出行方式。以“小鹏汇天旅航者 T1"为例，该飞行汽车的外观以银色为主，形似蜘蛛，颇有点“钢铁侠”的味道。整个飞行器由下方的一个座位和上方的 8 轴螺旋桨组成，电池主要位于顶部，支持 5—25 米超低空飞行，单车位停放，可垂直起降。随着飞行汽车在车展上亮相，让很多人不禁高呼：“告别拥堵，我要飞得更高!”

这段文字的主旨是：（　　）

A.飞行汽车成为传统航空企业巨头关注的热点

B.飞行汽车是颠覆人们传统的出行方式

C.空中交通市场前景广阔

D.飞行汽车让人期待

5.专家认为，家庭氛围不和谐、缺少父母关爱是导致青少年出现心理精神问题，继而迷上网游的原因之一。家庭是孩子体验情感、发展情商的关键场所。如果家庭中不能给孩子提供需要的安全感、尊重、亲密与爱，孩子很有可能在网游中逃避恐惧和孤独，寻求安慰。忙于工作的父亲和爱批评唠叨的妈妈往往最“善于”制造这样的情感生态。如果一个充满冒险精神追求刺激的男孩过着单调和一成不变的生活时，网游世界自然显得精彩无限。

这段文字的主要观点是（　　）

A.应尽可能地保证孩子的情感供给

B.情感缺位容易使孩子沉迷于网游

C.亲子关系和谐可使孩子冷落网游

D.应创造满足孩子个性的情感生态

第六节 意图主旨常混淆，怎么辨？

考点精讲

一、提问方式不同

1.主旨概括题：这段话的主旨是？这段文字重在说明？这段文字主要讲述的是？……

2.意图判断题：这段文字意在说明？这段文字主要想表达/说明的是？……

二、考查能力不同

1.主旨概括题：考察考生能否准确把握文段中心主旨。

2.意图判断题：考察考生能否准确推断出作者的言下之意、弦外之音。

三、解题思路不同

1.主旨概括题：思路较为直接，先通过关联词和行文脉络找到主题句，然后对主题句进行同义替换或者精简压缩得出答案，简而言之，就是主题句是什么，选项就选什么，不需要引申，也不能选择文段中没有出现的内容。

2.意图判断题：先通过关联词和行文脉络找到文段的主题句，但是不能像主旨概括一样直接选择答案，应该先对主题句进行判定，如果主题句是一个消极的问题，则需要在选项中优选解决问题的对策，如果选项中没有对策或者对策无法解决问题，则需要次选问题本身，如果文段的主题句不是一个消极的问题，只是一个观点或者是对策，那么可以直接选择对策项或者观点项，如果意图判断题的文段是并列结构，也需要对文段进行总结概括，从而得出答案。

四、综合训练

1.在一些英语国家，人们长期以来存在语言优越感，其外语能力并不能令人满意。比如，在第二次世界大战后，因为英语地位优越，美国人一直很自负，不重视外语人才的培养，结果在伊拉克战争中吃了亏。类似的经验教训启示我们，不应只把眼睛盯在英语等少数几种使用范围广泛、使用人数众多的语言上。国家在制定语言人才培养政策时，要有统筹规划的意识，应充分考虑各国、各民族的语言和文化，像保护濒危动物和生物多样性那样保护濒危语言、保护文化多样性。

这段文字意在强调：（　　）

A.应以尊重、谦虚的态度面对语言的多样性

B. 国家的语言政策应当与时俱进、不断调整

C. 保护濒危语言是语言政策制定的重要目标

D. 制定语言人才培养计划应有更全面的考虑

2. 负责榴莲味道基本元素的基因是硫化合物的挥发物，这些基因会在榴莲的成熟期被激活，比如二烯丙基三硫醚等。这些含硫类化合物具有刺鼻的味道，而同样含有这类物质的还有洋葱、大蒜、韭菜等，这就不难理解有相当一部分人无法忍受榴莲之“臭”了。但是在榴莲的果皮和果肉中，还含有丰富的酯类化合物，这些化合物会让榴莲咀嚼起来香香的，有一股多种水果混合的味道。

这段文字意在说明：（　　）

A. 说明榴莲散发出刺鼻味道的化学原理

B. 介绍榴莲中的化学物质及其营养价值

C. 强调榴莲的刺鼻味道对人体是无害的

D. 解释榴莲闻着刺鼻但吃起来香的原因

3. 城市文明的追求永无止境，在于持之以恒、制度护航。现实中，一些地方或许会有这样的想法：建文明城市时，加把劲、争上游；取得文明城市荣誉后，松松劲、歇歇脚。其实，创建文明城市是发展进步的契机，也是迈入更高发展层次的开始。不管是争取文明城市的地方还是已经成为文明城市的地方，都应该始终保持一个文明标准、甚至更高标准，用不断完善的制度、健全的规则，把文明追求延续下去。

这段文字的主旨是：（　　）

A. 各地政府应该积极构建文明城市

B. 在建设文明城市中提升文明新高度

C. 文明与制度是相辅相成、不可分割的

D. 需要明确制定文明城市的衡量标准

4. 改革开放 40 多年来，尽管我国农业劳动力绝对数量不断下降，但农产品产量逐年增加，土地适度规模经营不断推进，制度创新成果显著。我国实现土地适度规模经营主要的方式有两种：一是土地经营权流转形成的土地适度规模经营，由农户拥有的承包权派生出

租、转包、入股等方式，让第三方分享其经营权；二是土地经营权不流转，农户将田间作业环节托转给新的服务主体，形成服务的适度规模经营。这两种方式都形成了新条件下土

地农户承包经营权的共享，为小农与现代农业有机衔接找到了切实可行的路径。

这段文字意在说明：（　　）

A. 土地经营权的制度创新促进了农业发展

B. 土地经营权的流转要把握好尺度和范围

C. 经营权共享是土地适度规模经营的核心特征

D. 农业专业化发展离不开土地权属的制度创新

5. 我国是农业大国，传统农耕文化延续至今已有几千年的历史。垂直农业作为新兴概念，可能一时难以被大众接受。因此，政府应普及与垂直农业有关的知识，让人们真正了解其所生产的绿色健康食品。可以先推出一些小型简易垂直农场，增加人们的认知度，获得社会认同。这类农场既可以作为实验基地，收集动植物的生长数据，培养一些新型作物；也可以作为科研平台，研发相关技术，培养综合技术人才。

这段文字主要讨论：（　　）

A. 发展垂直农业的重要性和紧迫　　B. 现阶段推行垂直农业面临的问题

C. 发展农业的策略和前景　　D. 垂直农业在我国的发展趋势

6. 夏天少数人为贪图凉爽，早餐以冷饮代替豆浆和牛奶，这种做法在短时间内不会对身体产生影响，但长期如此会伤害“胃气”。在早晨，身体各系统器官还未走出睡眠状态，过多食用冰冷的食物，会使体内各个系统出现挛缩及血流不顺的现象。所以早饭时应首先食用热稀饭、热豆浆等热食，然后再吃蔬菜、面包、水果和点心等。

这段文字主要谈的是（　　）

A. 夏天吃早餐的重要性　　B. 夏天早餐喝冷饮的危害

C. 夏天早餐应吃什么食物　　D. 吃早餐的注意事项

7. 春运问题不是出在铁路一家，或许公路应该承担更大的责任。高额过路费，背后隐藏的不仅是高额的物流成本，地方政府与民争利，它还使中国的交通运输畸形发展，使本来许多可以通过公路运输的货物，千方百计地通过铁路运输，无形中挤占了铁路客运。横亘在全国大大小小的公路上的关卡，像一道道筑起的拦水大坝，阻断了人们乘坐客车或自驾回家的路，最后洪流全都涌向铁路，造成了年复一年的买票难、回家难。

这段文字意在说明：（　　）

A. 公路运输是解决春运难题的出路　　B. 货运挤占了火车客运的运输空间

C. 高额过路费使春运压力雪上加霜　　D. 解决买票难、回家难问题遥遥无期

8. 与相声在传媒中的冷清相比，周末相声俱乐部的火爆与人气，颇耐人寻味。在民众中诞生和成长的艺术，只有回到群众、回归生活，才能获得新的生命力。这种回归，如果没有与观众面对面的交流与切磋，失去了舞台的实践和锤炼，没有观众心领神会的捧腹大笑和心心相印的理解沟通，是不会达到的。

对这段文字概括最准确的是：（　　）

A. 生活实践是相声创作的源泉

B. 传统的相声表演形式亟须改变

C. 回归观众是相声俱乐部火爆的原因

D. 相声只有重返民间舞台才能重获新生

9. 在电子传播的时代提倡有纸阅读，也许会被看成一种矫情，从知识传播和阅读效率角度讲，这种阅读也是高成本的，但读书本身不只是单纯的信息输入，而是一种文化生活，拥有丰富的心理探索和绵密的感情，体验这些微妙不可或缺，触屏阅读是一种更便捷更高效的阅读方式，但恰恰因为便捷与高效在某种意义上剥夺了纸质阅读的慢与精细消化的时间与反刍的机会，冥想的诗意与活在历史中的觉悟，由此可能会遗漏那些被作者放在字里行间的更隐秘和更重要的信息。

这段文字旨在强调:（　　）

A. 纸质阅读与触屏阅读存在巨大差异

B. 触屏阅读难以取代纸质阅读的地位

C. 电子传播时代更应提倡纸质阅读

D. 传统阅读能带来独特的心理体验

10. 在哲学家看来，语言是存在的家园，语言代表物质的存在，代表人的存在。荷尔德林既是诗人，也是哲学家，他的名句“词语破碎处，无物可存在”通过海德格尔的阐释更加得到了升华，扩大了其影响力。在海德格尔看来，“语言乃是人的所有物”“唯有语言处，才有世界”“语言足以担保——也就是说，语言保证了人——作为历史性的人而存在的可能性”，语言“是那种拥有人之存在的最高可能性的本有事件”。所以，语言是人之存在的明证。难怪那么多哲学家都对语言研究感兴趣，甚至还有专门的语言哲学分支。

这段文字意在说明：（　　）

A. 语言即是存在　　B. 哲学思想的传承

C. 语言深刻影响哲学　　D. 哲学家对语言的看法

11.尽管书籍史已日渐成为历史研究中为人关注的焦点，然而，若想通过现存的史料回答一些基本问题，仍然会有“更隔蓬山一万重”的无从入手之感。这种无奈感来自现存材料的特质。比如，在讨论清代江南书店针对普通读者的售书情况时，无论是各类清代遗留的刊本、抄本、精校本，还是清代文人和收藏家编写的各类书目，都是经过筛选的二道材料——它们或许能展示出清代出版业在某些领域所达到的极致，抑或能展现某些文人学者的个人偏好，但却不能说明当时一般的出版状态，更不用说从中窥探当时思想学术变动的走势。

这段文字意在说明：（　　）

A.原始史料缺失制约清代书籍史研究

B.历史研究者应始终保持客观的立场

C.一手资料在书籍史研究中有重要价值

D.书籍史研究需对史料进行充分地挖掘

12.无论出于什么原因，网络语言低俗化都对网络文明建设造成了危害，甚至会从网上转到网下，降低整个社会的文明程度。当前，网络语言的发展路径已经很清晰：从虚拟空间进入口语表达，再进入书面语，最终有可能沉淀到语言应用的各个方面。如果任由网络低俗语言发展，久而久之它们就会成为约定俗成的惯用语，其负面效应不容忽视。

这段文字意在说明：（　　）

A.网络语言低俗化的负面效应已开始凸显

B.网络语言低俗化将会影响社会文明程度

C.应该警惕网络语言向习惯语转化的可能

D.急需采取措施治理网络语言低俗化趋势

13.相比于过去，今天的消费者，购买力更强，对产品的要求也更加多元。在消费升级的大趋势下，消费者期待更健康的食品、更智能的家用电器、更高品质的电影作品。多元多样的消费需求，既是中国经济的潜力所在，也恰恰是新的消费空间所在。消费一头连着群众期待，一头连着经济发展，承载着人民群众对美好生活的向往，也为生产经营者提供着新的发展契机。不断满足消费者的需求，不断挖掘新的增长点，不断提升品质、优化服务，生产经营者就能在赢得消费者认可、实现更长远发展的过程中，为中国经济行稳致远贡献力量。这段文字意在说明：（　　）

A.新的消费空间来自于多元多样的消费需求

B. 生产经营者是中国经济健康发展的主力军

C. 生产经营者应该不断开拓新的消费空间

D. 多元的消费需求使得中国经济发展的空间巨大

14. 我国民间一直有“大蒜百利，只害一目”的说法，《本草纲目》也有“大蒜久食损眼伤肝”的记载。从临床经验上看，长期、大量吃蒜，对眼睛确实是有害的。蒜味辛辣，而且它是清窍的、通眼睛，容易造成眼睛损伤。现代医学也认为，大蒜的某些成分对眼黏膜、眼结膜有一定的刺激作用。中医理论还认为，肝开窍于目，肝血充足可以养目，肝血虚则目无所养，表现为视物不清、双目干涩。大蒜性味辛温，吃多了不仅易导致肝血亏虚，目无所养，还会助火伤目，加重眼疾。不仅如此，蒜属发物，而且刺激性强，食用不当还容易诱发某些疾病，或加重已发疾病。比如若患有非细菌性肠炎、腹泻时再吃大蒜，强烈的刺激会使肠黏膜充血、水肿加重，促进渗出，使病情恶化。

这段文字想要表达的是：（　　）

A. 日常生活中吃蒜一定要适度

B. 中医和现代医学对于食用大蒜利弊的认识存在一定的差异

C. 长期、大量食用大蒜对眼睛是有害的

D. 中医上关于大蒜危害的说法得到了现代医学的验证和支持

15. 住房租赁市场的发展，一方面要以市场为主满足多层次需求，另一方面要以政府为主提供基本保障。新冠肺炎疫情防控期间，以公租房为代表的政府保障发挥了重要的民生托底功能，大幅减轻了中低收入群体住房负担。但在租赁市场方面，仍存在一些需要重视的问题，比如市场不规范、中介资质存在瑕疵、从业人员素质参差不齐等现象，让租房者体验较差。对这些问题，亟待从准入、监管等方面入手，为维护租房者权益和优化市场环境提供制度保障。这段文字意在说明：（　　）

A. 强化准入和监管力度，共同托举百姓的安居梦

B. 住房租赁市场存在众多急需重视和解决的问题

C. 政府要用无形的手为住房租赁市场提供制度保障

D. 改善住房租赁市场需依靠准入和监管等制度化手段

第七节 眼花缭乱的排序题和细枝末节的细节题，怎么秒？

考点精讲

一、排序题：从选项入手

1.确定首句：结合形式和内容判断。

（1）首句特征：

①背景引入：随着、近年来、在……大背景/环境下。

②提出观点：有人说、人们普遍认为。

③下定义：……就是/是指。

（2）非首句特征：

①指代词指代不明确：这、那、他、其、该、此。

②关联词后半部分单独出现：但、却、而且。

2.确定捆绑语句：两句话紧密相连。

（1）指代词：这、那、他、其、该、此指代单个主体；这些、他们，指代多个主体。

（2）关联词：

①配套出现确定捆绑。

②单个出现分析句义。

3.确定顺序：两个句子有先后顺序，两句之间可能还有其他句子。

（1）时间顺序

（2）逻辑顺序

①观点+解释说明。 ②提出问题+解决问题。 ③A 和 B：先论述 A，后论述 B。

4.确定尾句：

（1）形式上：“因此、所以、看来、这……”引导的总结性尾句。

（2）解决问题--对策。

1.①因为细胞这种旺盛的生长过程如不加抑制地发展下去，细胞病变生成肿瘤的可能性极大

②当人体处于生长发育期时，体内细胞生长迅速

③但是，衰老程序一旦启动就不可逆转

④但这一细胞迅速生长的过程同时也给人体带来了危险

⑤这一在人类年轻时启动的保护程序，最终发展成了人类的死亡程序

⑥为了避免这种危险，人体就会启动衰老程序。通过一些功能基因降低细胞增殖能力

排列组合最连贯的是（　　）

A. ⑤②①⑥③④　　B. ②④①⑥③⑤

C. ②⑥①④③⑤　　D. ⑤⑥②③①④

2. ①这种“嘴唇花”的植物学名叫“Psychotria Elata”，它靠着颜色鲜红的花朵不用抛“飞吻”就能吸引来蜂鸟和蝴蝶等为它义务传粉

②但他为人所知的不仅仅是音乐才华，他那标志性的撅嘴也给他的声誉增色不少

③因为其“烈焰红唇”酷似贾格尔的嘴唇

④在鸟类和昆虫种类丰富的美国的哥斯达黎加以及哥伦比亚等森林地区常能找到这种花

⑤作为滚石乐队的主唱，米克•贾格尔享誉全球

⑥据英国《每日邮报》1 月 15 日报道，有一种植物似乎是贾格尔的粉丝

排列组合最连贯的是（　　）

A. ⑤②⑥③①④　　B. ⑤⑥①④②③

C. ⑥⑤②①④③　　D. ⑥③⑤②①④

3. ①然而，一场新的危机还是携沙带泥、如潮般涌上欧洲的土地

②说到移民，无论是合法的还是非法的，无论是通过欧亚路桥还是跨过地中海进入欧洲的，可以说伴随了整部欧洲文明史

③欧盟委员会主席容克在他的第一个“盟情咨文”提醒欧洲不该忘记：“欧洲大陆上的所有人在某个时刻都曾是难民”

④危机是一个令人不安的字眼，尤其对已在债务危机的泥淖里挣扎七年多的欧洲来说，

从心理上就不能再接受任何打击了

⑤带来这场危机的，恰恰是欧洲人再熟悉不过的那个群体：移民

⑥一直标榜人权的欧洲也不该忘记：“寻求庇护的权利是最根本也是最重要的人权。”

将以上 6 个句子重新排列，语序正确的一项是（　　）

A. ④①⑤②③⑥　　B. ②⑥③①⑤④

C. ④②①③⑤⑥　　D. ②⑤⑥④①③

4. ①当地球撞进尘埃带时，从地球上看，是短时间内无数尘埃以极高的速度划破大气层下落

②因此，流星雨实际上是彗星留下的无数尘埃形成的

③进入大气层的尘埃被大气加热，发出明亮的光

④彗星释放出的尘埃，并非顷刻扩散到宇宙空间，消失得无影无踪，而是留在彗星的轨道上继续公转

⑤这样看上去就有许多流星，也就是流星雨

⑥这样形成的“尘埃带”，有些和地球的公转轨道交叉

将以上 6 个句子重新排列，语序正确的是（　　）

A. ④②⑥③⑤①　　B. ①④③⑥⑤②

C. ④⑥①③⑤②　　D. ①③⑤②④⑥

5. ①未开采的煤炭只是一种能源储备，只有开采出来，价值才能得到发挥

②充分挖掘并应用大数据这座巨大而未知的宝藏，将成为企业转型升级的关键

③有人把大数据比喻为蕴藏能量的煤矿

④数据作为一种资源，在“沉睡”的时候是很难创造价值的，需要进行数据挖掘

⑤大数据是一种在获取、存储、管理、分析方面规模大大超出传统数据库软件工具能力范围的数据集合

⑥与此类似，大数据并不在“大”，而在于“用”

将以上 6 个句子重新排列，语序正确的是（　　）

A. ③⑤②①④⑥　　B. ⑤③④⑥①②

C. ③①②⑤④⑥　　D. ⑤④③①⑥②

二、细节题：从选项入手

解题原则：

1. 从弱原则：可能、大概、也许、等语气较弱的表述相对更准确。

2. 遵循题干原则：严格遵循题干信息，不要轻易添加个人主观推断。

1. 目前在火电领域诞生的新技术很多，联合循环技术就是其中之一。简单来说，联合

循环技术就是“一气两用”：将燃气轮机排出的高温废气，通过余热锅炉回收转换为蒸汽，进入蒸汽轮机后驱动其运转，两台轮机都将动能输送至发电机进行发电；废气再次进入锅炉，进一步将其中蕴含的热能转化为动能，降低最终排除气体的温度。这样不仅环保，还能节省燃料。除了发电效率高外，启动速度快也是一大优点，其工作原理是在开机之初关闭运转较慢的蒸汽轮机，只启动燃汽轮机，产生足够的热能后，再切换到联合循环模式。这一特点对于电力应急事件频发的大城市十分实用。

关于联合循环技术，下列说法与上述文字不相符的是（　　）

A. 停电时可在短时间内迅速启动　　B. 蒸汽轮机早于燃气轮机启动

C. 高温废气得以循环利用　　D. 明显提高了发电效率

2. 目前我国气象卫星的技术能力，只能在太空给大气“拍照”，呈现出的是平面的图像，对大气的立体探测能力尚不足。随着卫星更新换代、新科技的研发，今后可以给大气做“CT”，比如能监测出云层的厚度、温度及湿度的分布、台风的热力学结构，这将提高天气预报的准确率，提升我国应对气候变化的能力。目前我国的气象卫星在规模、核心技术方面和美国等发达国家相比还存在一些差距，再经过十年的发展，有望赶上国际先进水平，甚至在部分领域取得领先，可能从一个“气象卫星大国”变成“气象卫星强国”。

根据这段文字，以下说法正确的是（　　）

A. 现阶段欧美国家的天气预报准确率略高于中国

B. 我国和发达国家的气象卫星技术水平相差十年

C. 我国气象卫星未来将能够实现大气的立体探测

D. 目前我国气象卫星技术在某些领域处于世界领先地位

3. 我们今天所依循的谈论中国古代绘画的文字全都出自中国文人之手，也正因为如此，中国文人已长时期主宰了绘声绘画讨论的空间，他们已惯于从自己的着眼点出发，选择对于文人艺术家有利的观点，而如今——或者早该如此——已是我们对他们提出抗衡的时候了，并且也应该质疑他们眼中所谓的好画家或好作品。许多优秀的非文人艺术家都因为文人的偏见而未能获得应有的认可，在此，我们应该一一重新给予他们客观的评价和应有的地位。

下列说法与原文相符的是（　　）

A. 文人艺术家的鉴赏水平落后于他们的创作水平

B. 古代很多有才华的文人艺术家因偏见而被埋没

C.文人在中国绘画理论领域长期居于强势地位

D.古代文人画与非文人画的趣味分歧由来已久

4.避讳是为了表示对封建君主和尊者的敬畏，必须避免直接说出他们的名字而采用别的方式加以表达。它是封建宗法制度的产物，又是家天下和尊祖敬宗的体现。它起源于西周，完备于秦汉，盛行于唐宋，到清代的雍正、乾隆年间发展到极致。避讳作为封建社会特有的禁忌制度目前已经消亡了，但是，不许犯忌和害怕犯忌的双向心理并没有消除，避讳已演变为某些趋吉避凶的习俗，在现实生活中的影响依然存在。

根据这段文字，以下说法正确的是（　　）

A.趋吉避凶的心理使人们进行各种避讳

B.在当今现实生活中仍然存在避讳现象

C.避讳由统治者运用国家权力强令实行

D.封建社会的发展使得避讳愈来愈严格

5.有时候律师的辩护很可能开脱了凶手，有损公共道德，但他们“完美”的法律服务没错。因为法治之法是中性的，它超越道德；而“平等对抗”的诉讼程序，须保证被告人享有他所购买的一切法律服务。即使被告人真是凶手，律师帮他胜诉获释，正义受挫，从法制或“程序之治”的长远利益来看，这也还是值得的，失败了的正义可以在本案之外。

对这段话的正确理解是（　　）

A.法制与道德是相互对立的

B.在一个单一的案件中找不到正义

C.维护法制程序的意义大于一时的伸张正义

D.为了保证法制程序的实施，律师常常不得已而为之

第八节 “瞻前顾后”填句子，怎么填？

考点精讲

一、解题原则

1. 明确核心话题

所填句子要与全文核心话题相关或一致。

2. 关注设空处的位置

所填句子的意思必须和上下文之间构成合理衔接，这样才能确保整个文段的逻辑性和论证的严密性。

(1)段首：如果设空处位于段首，那么一般起的是总领全文或者引出话题的作用。这样的话，我们的重点应该放在分析后文。看看后文主要说了些什么，正确选项应该能较为准确的概括下文。

(2)段中：如果设空处位于文段的中间部分，那么一般起的是承上启下或者呼应观点的作用。那么我们就通过分析空前、空后的句子，看看前后分别说了些什么，正确选项应能较为合理的建立起空前、空后的联系。

(3)段尾：如果设空处位于段尾，那么一般起的是总结全文或者得出结论的作用。那么我们的重点应该放在分析前文。看看前文主要说了哪些内容，正确选项应该能较为全面地总结全篇或者得出作者的某个结论、观点。

3. 关注特殊关联词

有些文段中可能大家会发现句子与句子之间的关系不是很清晰，那此时我们可以关注设空处周围是否有一些特殊关联词，如果存在特殊关联词，可以利用关联词连接句子成分的功能去判别设空处的含义，解题会更加快速。

二、强化训练

1. 我国农业面临的成本上涨、价格倒挂、增收趋缓等突出矛盾和问题，一个根本制约是_____。在农村劳动力转移就业不多时，“家家包地、户户种田”的经营方式，就能激发农村的活力，但随着城镇化的进一步深入，农业副业化、农户兼业化、农民

老龄化问题逐渐浮出水面，培育懂农村、有闯劲且留得住的新型农业经营主体和服务主体，就成了一个迫在眉睫的问题。

填入划横线部分最恰当的一项是（　　）

A. 农村劳动力严重不足，农业生产方式开始落后

B. 农村外出务工人员日益增多，农业合作化发展滞后

C. 农村适龄劳动力长期净流出，农业经营方式转变滞后

D. 农村大部分劳动力流向城市，农业增长方式依旧落后

2. 英国人在印度发展种茶业，从一开始就明确了以需求为导向——_____。19 世纪上半叶，迷上喝茶的英国人为了摆脱中国对茶叶生产的控制，将茶树种子连同加工技艺一起，偷偷从中国带到了印度。从印度的阿萨姆和大吉岭地区开始，英国彻底改变了红茶的命运。到了 1860 年，投资者就明确意识到，在印度种茶是个能够赚钱的行当。伦敦和加尔各答等地的先行者开始购买茶园股份，在英属印度政府优惠政策的鼓励下，公司和有能力的欧洲人纷纷租地种茶。

填入划横线部分最恰当的一项是（　　）

A. 为了让茶叶变得廉价易得

B. 殖民者为了获取更多的利润

C. 满足英国国内对茶叶的极大需求

D. 解决英国本土茶叶供应不足的问题

3. _____。我国正处于全面建成小康社会的决胜阶段，人口老龄化、资源环境约束等挑战依然严峻，人工智能在教育、医疗、养老、环境保护、城市运行、司法服务等领域广泛应用，将极大提高公共服务精准化水平，全面提升人民生活品质。人工智能技术可准确感知、预测、预警基础设施和社会安全运行的重大态势，及时把握群体认知及心理变化，主动决策反应，将显著提高社会治理的能力和水平，对有效维护社会稳定具有不可替代的作用。

填入划横线部分最恰当的一项是（　　）

A. 人工智能带来社会建设的新机遇

B. 人工智能促进公共服务管理水平提升

C. 人工智能助力社会自动化、服务精准化

D. 人工智能在教育、医疗、预警等领域应用拓展

4.好的散文不会让读者感到与作者生疏。作者在描摹眼中世界的同时，也在清晰地勾画着自身的影像。实际上，_____，无论作品本身是优是劣。“作者形象”并不等同于作家的自画像，它是作家灵魂的投影，是展现在文字中的一种人生境界，是写作视角和阅读视角综合的结果。

填入划横线处最恰当的一句是（　　）

A.写作是一种意味深长的印记

B.作品传达的是作者独有的情感体验

C.没有一部作品不在描绘着“作者形象”

D.每一篇散文都是人文情怀与精神价值的融合

5.现在许多学者在讨论“全球变暖”这一话题时，常将其作为“科学问题”来讨论。实际上，在涉及这种超长时段的复杂问题时，现在许多标准的科学验证方法都是有局限性的。因而从历史的角度来讨论这个问题，有其特殊意义。但众所周知，历史学家在建构历史时，必须依赖史料之外的东西，而“全球变暖”涉及长时段的气候变迁，文字记载往往十分缺乏，只能通过地质材料间接推测；而且地球不是人类，它的行为和规律，不可能借助“史料之外的东西”来推测。所以，_____。

填入划横线部分最恰当的一句是（　　）

A.“全球变暖”目前仍然是科学所无法确定的问题

B.将“全球变暖”视为一个历史课题显然是不妥的

C.积累丰富准确的地质材料形成证据链很难实现

D.讨论“全球变暖”比通常的历史学课题难度更大

6.人口向城市迁移并不一定会推动经济增长和生产率的提高。如果人口流入城市，却没有优质的就业作为依托，就会导致城市的贫民窟化。只有经济结构根据经济发展阶段进行转换，经济才会增长，并创造良好的就业机会，收入才会随之增加，人口才会向城市迁移。所以，_____。

填入划横线部分最恰当的一句是（　　）

A.人口向城市迁移是经济发展的必然趋势

B.城镇化其实是经济发展的结果，而非前提

C.只有调整经济结构，才能增加城市中的就业机会

D.人口迁移率是衡量经济发展水平的重要指标

7. 据中国农业大学调查，我国消费者每年在餐桌上浪费的食物总量价值高达 2000 亿元，被倒掉的食物约相当于两亿多人一年的口粮。德国和英国的统计显示，德国居民每年当作垃圾扔掉的可用或部分可用的食品高达 1100 万吨；英国每天有约 700 万片面包、130 万罐酸奶、66 万个鸡蛋被丢弃，其中相当一部分可以食用，这种“舌尖上的浪费”，触目惊心，令人心痛。无数的事实证明：_____。

填入划横线部分最恰当的一句是（　　）

A. 当前许多国家食物浪费严重

B. 中欧食物浪费惊人

C. 其他国家食物浪费没有中欧明显

D. 人们对食物的浪费应引起人类的重视与警觉

8. 中国科幻电影尾随着科幻文学一路走来，跌跌撞撞。从 20 世纪 30 年代的生涩尝试，到新中国成立初期的勇敢探索，直至 1980 年，上影厂推出新中国第一部真正意义上的科幻电影。其后面出现《霹雳贝贝》《大气层消失》等科幻影片。2019 年初，国产科幻大片《流浪地球》更是成为“爆款”。虽然很多国产科幻电影存在着科普意味浓、视觉效果差的毛病，但创作者无一不在放飞想象力的翅膀。因此，_____。

填入划横线部分最恰当的一句是（　　）

A. 悲喜之间，既反映出人们对科幻文艺的高度期待，也折射出中国科幻文艺离“高峰”尚有距离

B. 在很长一段时间里，国产科幻电影从故事到技术，都由内而外地追随好莱坞模式

C. 中国人从不缺乏想象力，并且在文艺领域存在幻想传统，这正是国产科幻文艺必将强大起来的基础

D. 同为舶来品，科幻比魔幻现实主义经历的“中国化”过程要漫长、繁复得多

9. 研究发现，人格特质会对一个人能否拥有充足、良好的睡眠产生影响。例如，一个责任心水平较低的人很难自我约束，去按照既定计划完成任务。因此他们很难形成固定、

良好的睡眠习惯；内向的人更难以入睡，因为他们更喜欢在独处状态下思考问题。当他们夜晚独自躺在床上，会有意识地思考问题，导致更加难以入睡。同样，研究人员也发现，习惯早起的人更有责任心，晚上不睡的夜猫子型的人更喜欢新鲜的刺激，每个人其实有着不同的适应自身的睡眠偏好，而这些睡眠习惯，_____。

填入划横线部分最恰当的一句是（　　）

A. 很难在短时间内发生根本改变　　B. 最终必然会影响你的身心健康

C. 实际上也反映着你的人格特质　　D. 其实也不存在绝对的评价标准

10. 现在许多学者在讨论“全球变暖”这一话题时，常将其作为“科学问题”来讨论。实际上，在涉及这种超长时段的复杂问题时，现在许多标准的科学验证方法都是有局限性的。因而从历史的角度来讨论这个问题，有其特殊意义。但众所周知，历史学家在建构历史时，必须依赖史料之外的东西，而“全球变暖”涉及长时段的气候变迁，文字记载往往十分缺乏，只能通过地质材料间接推测；而且地球不是人类，它的行为和规律，不可能借助“史料之外的东西”来推测。所以，_____。

填入划横线部分最恰当的一句是（　　）

A. “全球变暖”目前仍然是科学所无法确定的问题

B. 将“全球变暖”视为一个历史课题显然是不妥的

C. 积累丰富准确的地质材料形成证据链很难实现

D. 讨论“全球变暖”比通常的历史学课题难度更大

11. 陨星体冲入地球大气圈的速度各有不同，这取决于_____。如果它正对着地球运动，那么冲入的速度是最大的，可达到每秒 70 公里。这种迎面而来的陨星体，即使有几万或几十万吨重，也会在地球大气圈中被完全破坏。相反，“追赶”地球或被地球“追赶”的陨星体的冲入速度最小，每秒大约 11 公里，这种相对“慢”的陨星体的残体，就能到达地球表面，成为陨石。

填入划横线部分最恰当的一句是：（　　）

A. 陨星体在星际空间的运动方向　　B. 陨星体的主要组成成分和质量

C. 陨星体与地球大气圈的摩擦面积　　D. 陨星体在星际空间中的初始速度

12. 人们熟闻种种“尬 X”，“尬”字究竟为何意，却并非人尽确知。若以为“尬”就是“尴尬”之意，_____。以“尬舞”为例。这里的“尬”是一个动词，意为“比赛、较量”。“尬舞”的本源是“较舞”，闽南语中比拼舞技的意思。闽南语中将“较”读作 gà，在内地引用、传播时，许多人知其音却不知其字，便索性找了一个同音字代替，造出“尬舞”一词，却未曾想，新造的词居然火遍大江南北。

填入画横线部分最恰当的一项是：（　　）

A. 那就泛化了“尬”的含义　　B. 显然窄化了“尬”的含义

C. 则强化“尬”本来的含义　　D. 实则曲解了“尬”的含义

13.如果将汉字视为一个生命体,它的演化有两种基本方式,一种是渐变,一种是突变。渐变常常由书写工具的变迁引起。甲骨文笔画硬朗挺拔,是因为刻在坚硬的龟甲之上。隶书最初是刻在竹简上的(后来才用墨写),所以转折提笔间特别有一种雕琢的韵味。至于楷书的中正平和,是毛笔书写时代的字形逐步趋向规范和标准化的结果。这都不是一道命令下来改的,而是很自然的历史进程。_____。秦王朝为了政治的需要,发布“书同文”的政令,在全国推行“小篆”。小篆改变原先那种弯弯曲曲的笔画线条整理出一种笔画匀整、便于书写的新字体。更大的突变发生在半个多世纪前国家推行简体字改革,200多个汉字被简化和标准化。填入画横线部分最恰当的一项是:(　　)

A.汉字字形的改变发生在秦代

B.当然,书写工具的变迁并不是唯一原因

C.然而,到了秦代情况发生了变化

D.相比之下,政治常常是最强大的突变力量

14._____。可是，由于不能考驾照，一些超龄老年人纷纷选择老年代步车作为出行工具，反而带来新的安全隐患。首先，老年代步车的质量参差不齐，不少“三无产品”充斥其中，安全系数低。其次，老年人上路前没有经过专业驾驶技术培训，对各项交通法规更是一知半解，很容易造成交通违法行为，引发道路交通事故。

填入横线部分最恰当的一项是：（　　）

A.开车是个技术活，能否申请驾照主要看当事人的身体情况

B.由于人们生活水平的不断提高和人均寿命的不断延长，老年人的身体素质普遍提高

C.设置申请驾照年龄上限的初衷，是确保驾驶者的身体能力，保障道路交通安全

D.老年人开车有自身的优势，小心谨慎、心态平和，遇到“斗气车”也不会去较劲儿

15.网络时代，几乎人人都能够给电影下评语，权威的声音逐渐淹没在喧嚣中。随着电影评论生态的变化，电影行业内也日益意识到客观公正“电影批评”的力量，_____调整自己浮躁的心态。

填入划横线部分最恰当的一项（　　）

A.要放慢自己匆匆的脚步　　B.要多听听来自权威的声音

C.提升自身审美的渴望与需求　　D.做专业态度与民间态度的摆渡人

判断推理

第一节 折纸盒问题，不需要空间想象力

【例 1】

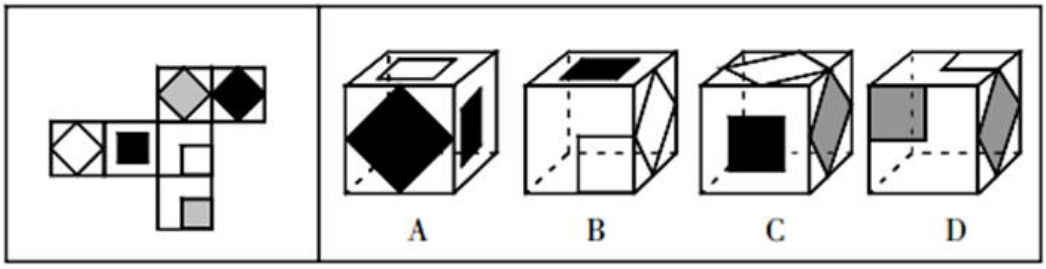

左边给定的是纸盒外表面的展开图，右边哪像能由它折叠而成？（　　）

【例 2】

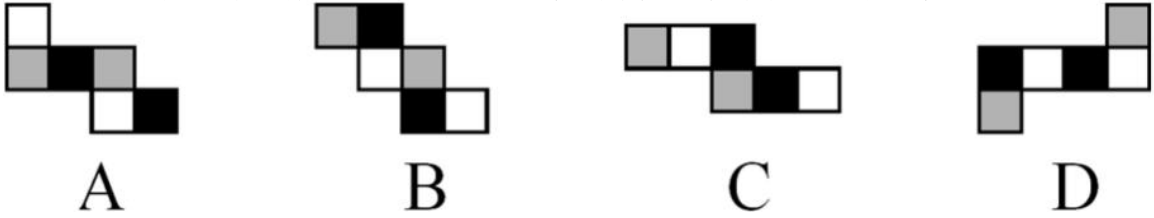

如用白、灰、黑三种颜色的油漆将正方体盒子的 6 个面上色，且两个相对面上的颜色都一样，以下哪一个不可能是该盒子外表面的展开图？（　　）

【例 3】

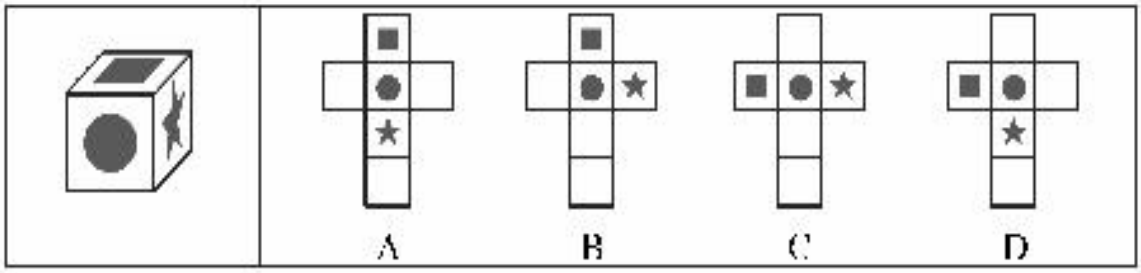

左边给定的是纸盒外表面的展开图，右边哪像能由它折叠而成？（　　）

【例 4】

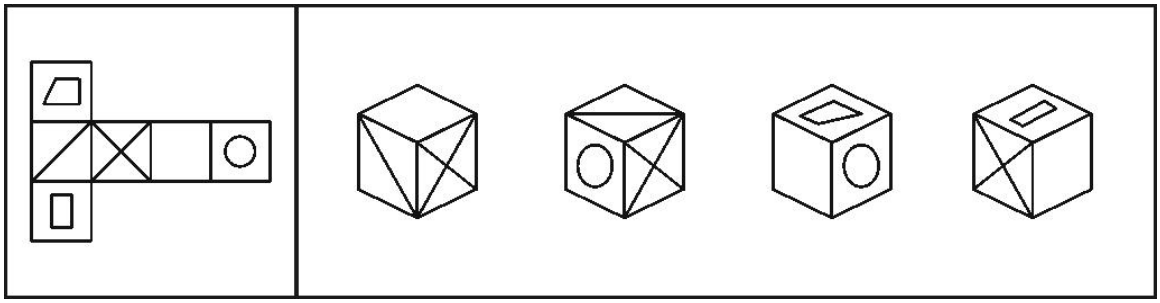

左边给定的是纸盒外表面的展开图，右边哪像能由它折叠而成？（　　）

A　　B　　C　　D

【例 5】

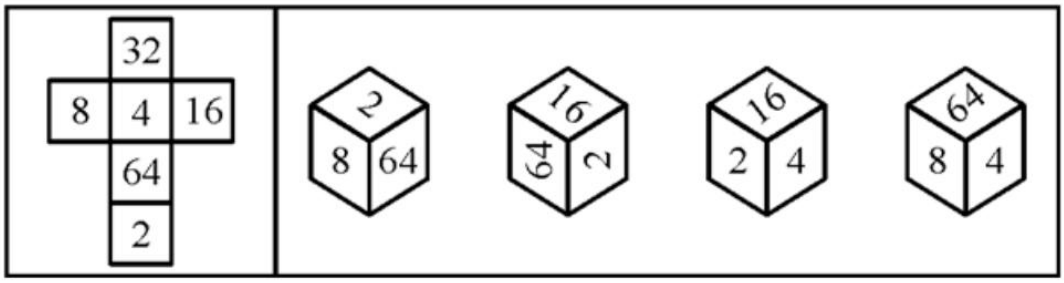

左边给定的是纸盒外表面的展开图，右边哪像能由它折叠而成？（　　）

A　　B　　C　　D

【例 6】

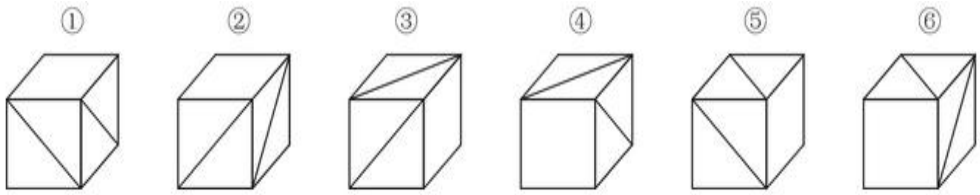

请把六个图形分为两类，使每一类图形都具有各自的共同规律或者特征，并从四个选项中选出分类正确的一项（　　）

A. ①②⑥，③④⑤　　B. ①③⑥，②④⑤

C. ①④⑤，②③⑥　　D. ①⑤⑥，②③④

【例 7】

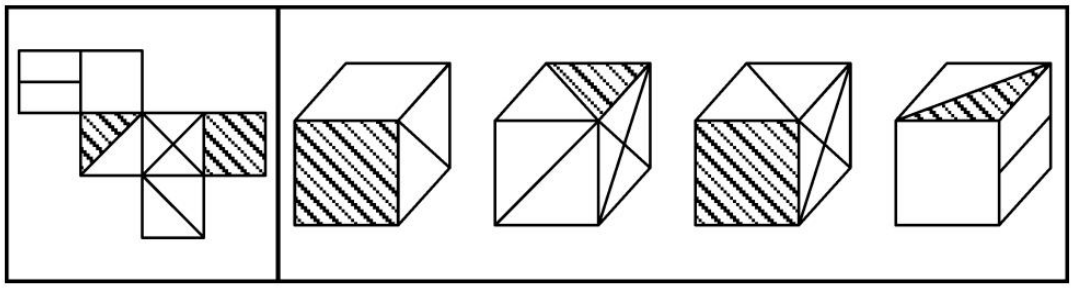

左边给定的是纸盒外表面的展开图，右边哪像能由它折叠而成？（　　）

A　　B　　C　　D

【例 8】

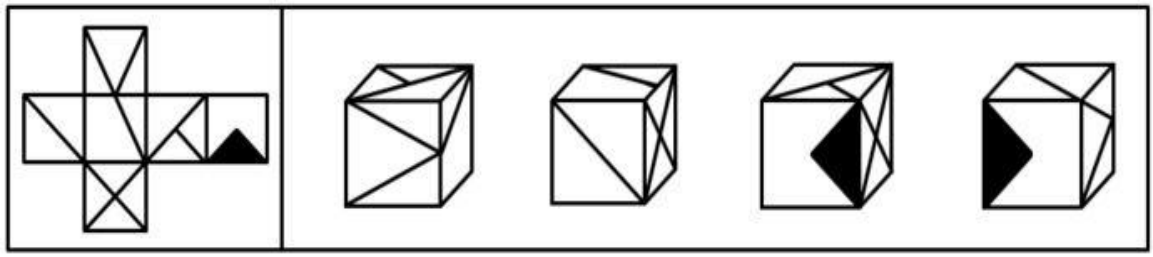

左边给定的是纸盒外表面的展开图，右边哪像能由它折叠而成？（　　）

A　　B　　C　　D

【例 9】

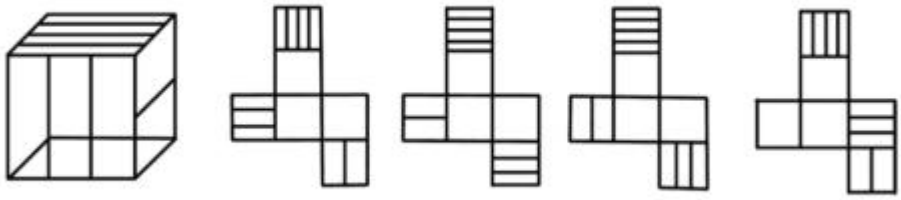

左边给定的是纸盒的外表面，下列哪一项能由它折叠而成？（　　）

A　　B　　C　　D

【例 10】

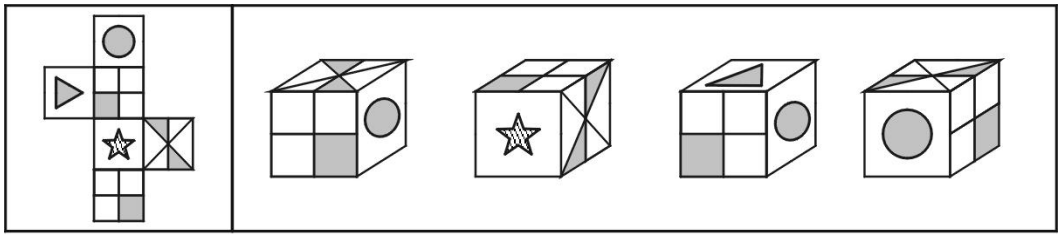

左边给定的是纸盒的外表面，下列哪一项能由它折叠而成？（　　）

A　　B　　C　　D

第二节 图推毫无思路？方向比努力更重要

①【相似相异】

【例 1】

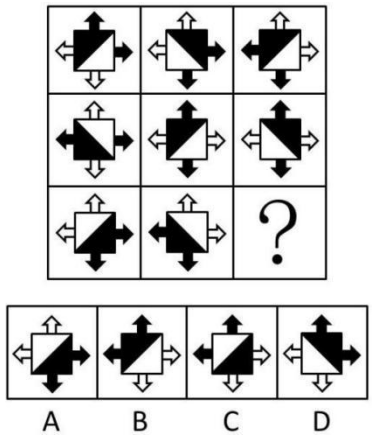

从所给的四个选项中，选择最合适的一个填入问号处，使之呈现一定的规律性（　　）

【例 2】

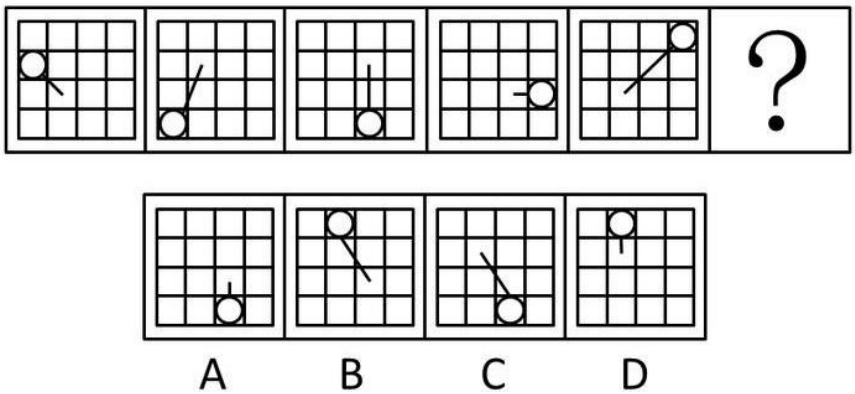

从所给四个选项中，选择最合适的一个填入问号处，使之呈现一定规律性（　　）

【例 3】

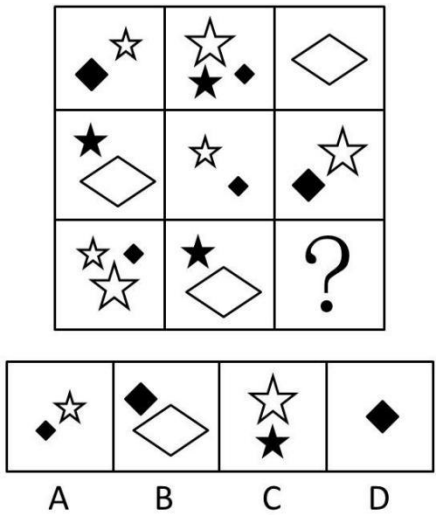

请从所给的四个选项中，选择最合适的一项填入问号处，使之呈现一定的规律性（　　）

【例 4】

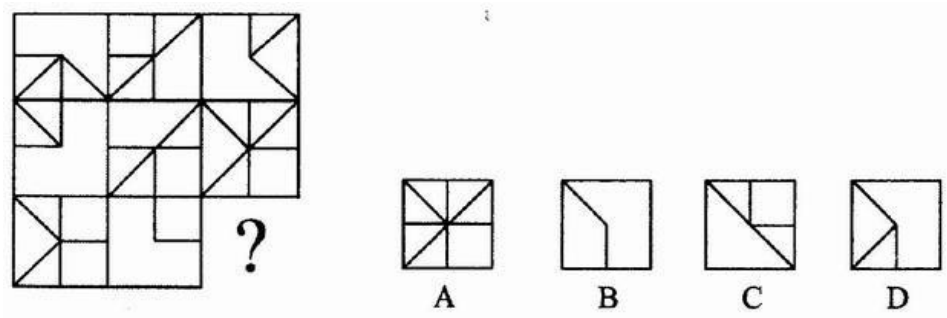

请从所给的四个选项中，选择最合适的一项填入问号处，使之呈现一定的规律性（　　）

【例 5】

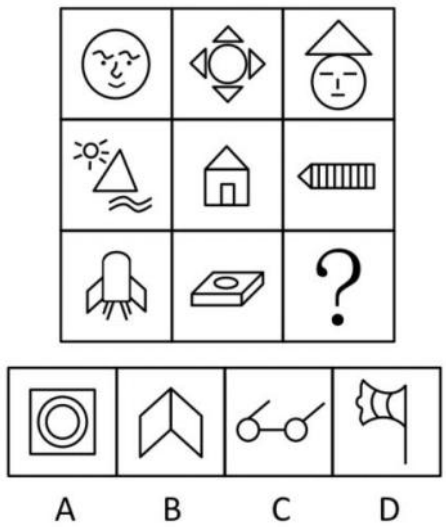

请从所给的四个选项中，选择最合适的一项填入问号处，使之呈现一定的规律性（　　）

【例 6】

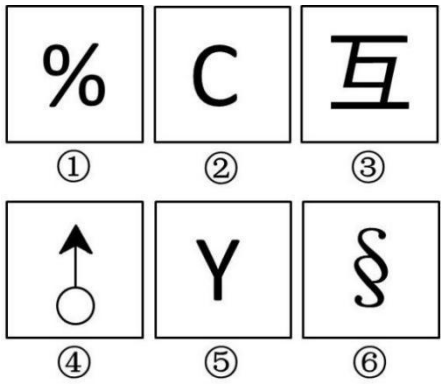

把下面的六个图形分为两类，使每一类图形都有各自的共同特征或规律，分类正确的一项是：（　　）

A.①②④，③⑤⑥　　B.①②③，④⑤⑥

C.①③⑥，②④⑤　　D.①③⑤，②④⑥

【例 7】

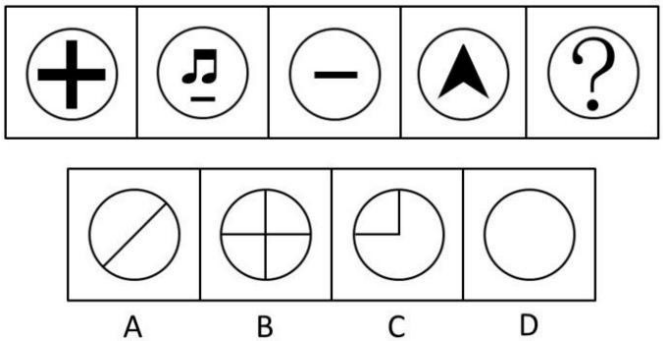

请从所给的四个选项中，选择最合适的一项填入问号处，使之呈现一定的规律性（　　）

【例 8】

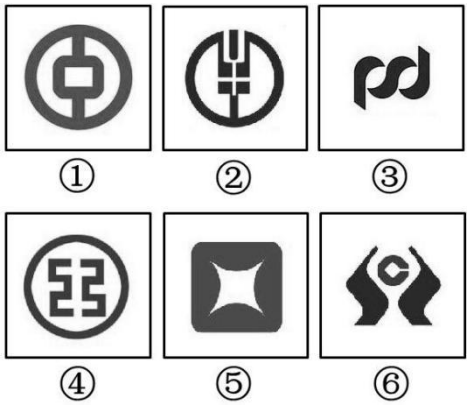

把下面的六个图形分为两类，使每一类图形都有各自的共同特征或规律，分类正确的一项是：（　　）

A. ①②⑥，③④⑤　　B. ①④⑤，②③⑥
C. ①②⑤，③④⑥　　D. ①②③，④⑤⑥

【例 9】

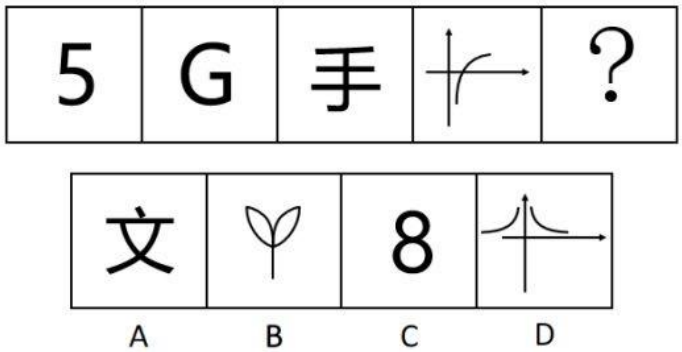

请从所给的四个选项中，选择最合适的一项填入问号处，使之呈现一定的规律性（　　）

②【特殊特征】

【例 1】

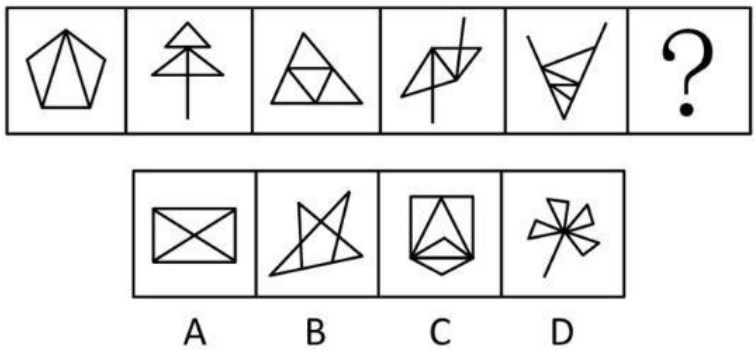

请从所给的四个选项中，选择最合适的一项填入问号处，使之呈现一定的规律性（　　）

【例 2】

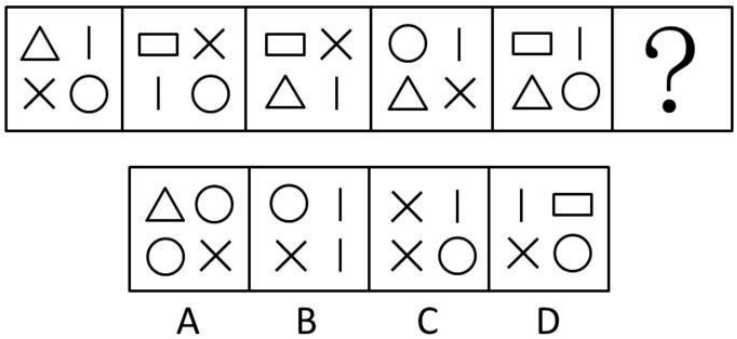

从所给的四个选项中，选择最合适的一个填入问号处，使之呈现一定的规律性：（　　）

【例 3】

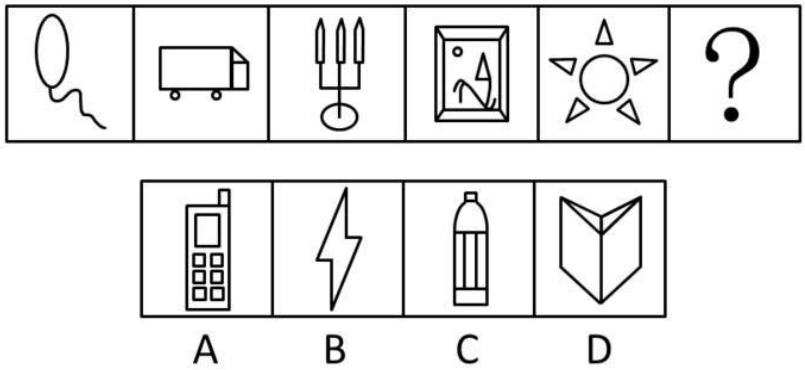

请从所给的四个选项中，选择最合适的一项填入问号处，使之呈现一定的规律性（　　）

【例 4】

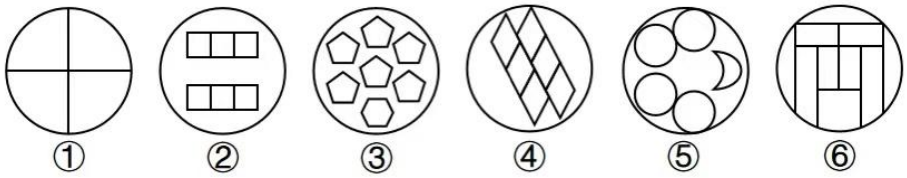

把下面的六个图形分为两类，使每一类图形都有各自的共同特征或规律，分类正确的一项是：（　　）

A. ①④⑤，②③⑥　　B. ①⑤⑥，②③④
C. ①③⑤，②④⑥　　D. ①④⑥，②③⑤

【例 5】

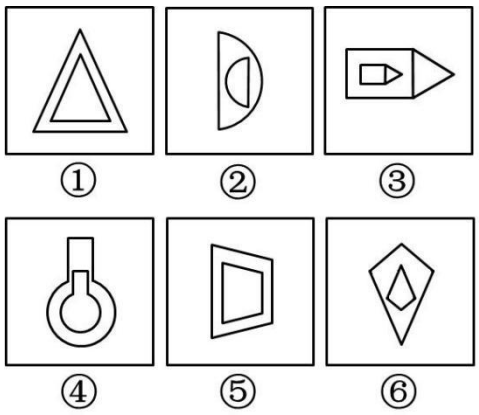

把下面的六个图形分为两类，使每一类图形都有各自的共同特征或规律，分类正确的一项是：（　　）

A. ①②⑤，③④⑥　　B. ①④⑥，②③⑤
C. ①③④，②⑤⑥　　D. ①③⑤，②④⑥

【例 6】

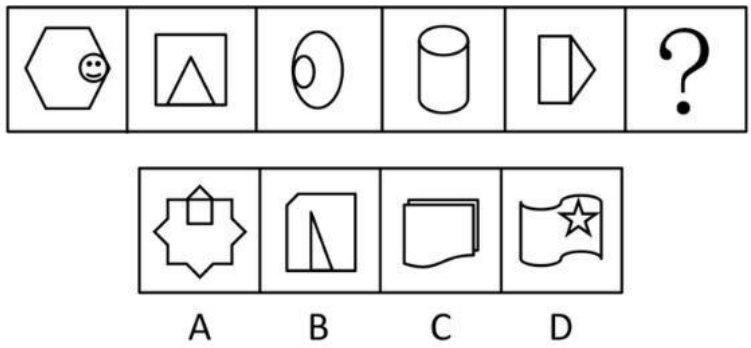

请从所给的四个选项中，选择最合适的一项填入问号处，使之呈现一定的规律性（　　）

【例 7】

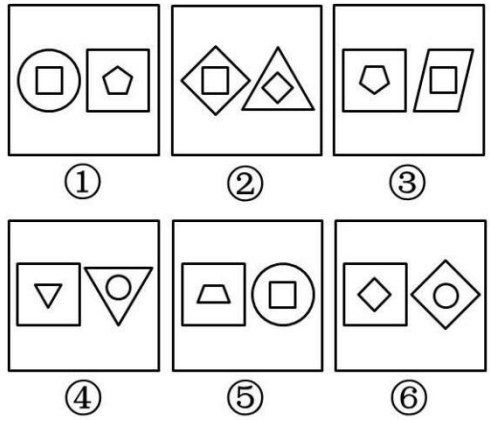

把下面的六组图形分为两类，使每一类图形都有各自的共同特征后规律，分类正确的一项是：（　　）

A. ①④⑥，②③⑤　　B. ①③⑥，②④⑤
C. ①③④，②⑤⑥　　D. ①②④，③⑤⑥

【例 8】

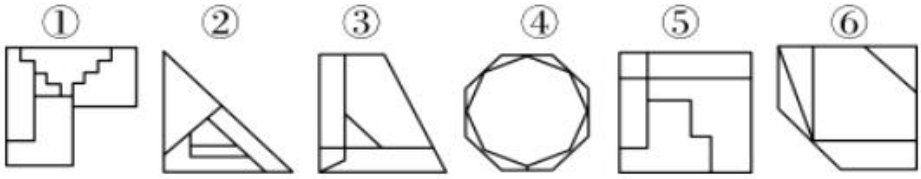

把下面的六个图形分为两类，使每一类图形都有各自的共同特征或规律，分类正确的一项是（　　）

A. ①②⑤，④③⑥　　B. ①③⑤，②④⑥
C. ①④⑤，②③⑥　　D. ①④⑥，②③⑤

【例 9】

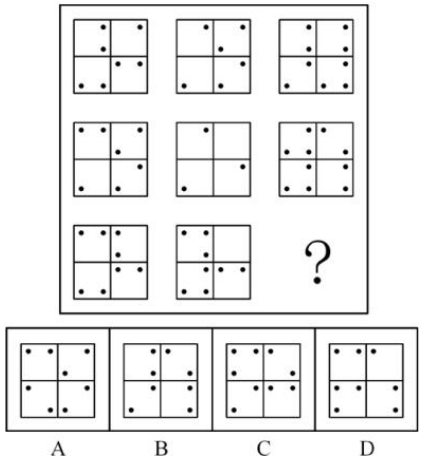

请从四个选项中，选择最合适的一个填入问号处，使之呈现一定的规律性（　　）

③【选项思维】

【例 1】

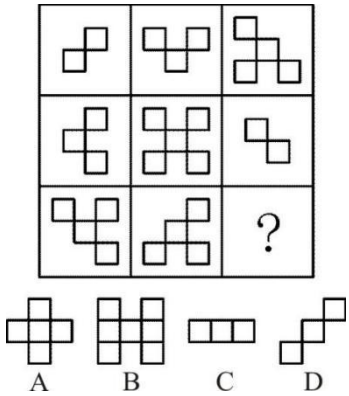

请从四个选项中，选择最合适的一个填入问号处，使之呈现一定的规律性（　　）

【例 2】

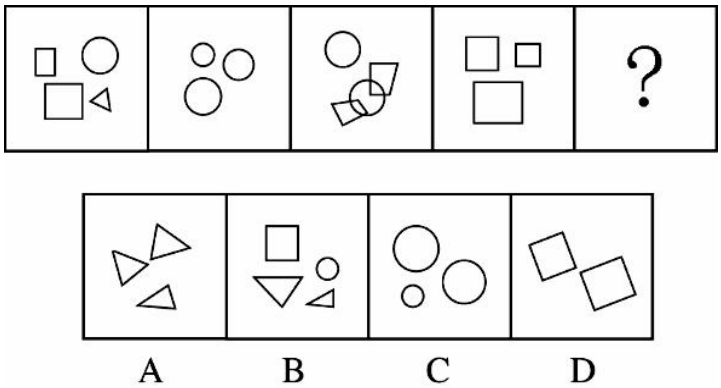

请从四个选项中，选择最合适的一个填入问号处，使之呈现一定的规律性（　　）

第三节 没常识？类比常识大集锦

①【地理类】

【例 1】羊城：广州

A. 古城：西安　　B. 江城：上海

C. 煤城：太原　　D. 泉城：济南

【例 2】成都：锦城

A. 山城：重庆　　B. 春城：昆明

C. 泉州：鲤城　　D. 青岛：泉城

【例 3】小岗村：村：安徽

A. 石家庄：庄：河北　　C. 景德镇：镇：江西

B. 驻马店：店：河南　　D. 洪泽湖：湖：江苏

【例 4】东岳：泰山

A. 西岳：恒山　　B. 南岳：嵩山

C. 北岳：衡山　　D. 中岳：嵩山

②【人文类】

【例 1】巾帼 之于 （ ） 相当于 （ ） 之于 监狱

A. 须眉；囚犯　　B. 英雄；犯罪

C. 女子；铁窗　　D. 头饰；惩罚

【例 2】鸿雁：笺札：书信

A. 月老：红娘：媒人　　B. 乾坤：天地：宇宙

C. 红豆：相思：恋人　　D. 东宫：王子：储君

【例 3】鸿雁：书信

A. 江湖：社会　　B. 汗青：史书

C. 同窗：朋友　　D. 战争：烽烟

【例 4】青衿：读书人

A. 南冠：囚犯　　B. 浮屠：寺庙

C. 春蚕：奉献　　D. 袍泽：官员

【例 5】白丁：布衣：百姓

A. 冠军：亚军：季军　　B. 须眉：手足：男子

C. 总角：垂髫：小孩　　D. 学士：硕士：博士

【例 6】三顾茅庐：刘备

A. 负荆请罪：蔺相如　　B. 请君入瓮：周兴

C. 雪中送炭：宋太宗　　D. 程门立雪：程颐

【例 7】枕戈待旦：刘琨

A. 望梅止渴：杨修　　B. 黄粱一梦：尾生

C. 洛阳纸贵：左思　　D. 结草衔环：吴起

【例 8】缇萦救父：孝

A. 孔融让梨：义　　B. 季札还愿：智

C. 毛遂自荐：礼　　D. 尾生抱柱：信

【例 9】戊：己：庚

A. 钠：镁：铝　　B. 寅：卯：巳

C. 牛：虎：龙　　D. 秦：汉：隋

【例 10】元宵：汤圆

A. 清明：龙舟　　B. 冬至：面条

C. 重阳：菊花　　D. 端午：茱萸

③【数学类】

【例 1】虚数：复数

A. 法律：刑法　　B. 麦子：水稻

C. 祥林嫂：《祝福》　　D. 人工智能：计算机科学

【例 2】实数：整数

A. 西部：重庆　　B. 物理：定律

C. 政府：法院　　D. 法律：刑法

【例 3】偶数：奇数：整数

A. 植物：动物：生物　　B. 助教：讲师：教授

C. 排长：连长：营长　　D. 有理：无理：公理

【例 4】（　　）　对于　四边形　相当于　整数　对于　（　　）

A. 三角形；自然数　　B. 正方形；有理数

C. 门窗；号码　　D. 几何；算术

④【物理类】

【例 1】电流强度：安培

A. 功率：伏特　　B. 电阻：欧姆

C. 电荷：瓦特　　D. 压强：牛顿

第四节 汉字字母考法很奇葩？总结到位一分不落

①【字母】

【例 1】请从所给的四个选项中，选择最合适的一项填入问号处，使之呈现一定的规律性（　　）

after	paclm	quaby	mxiao	?

nckav	knvca	canvk	vkacn
A	B	C	D

【例 2】请从所给的四个选项中，选择最合适的一项填入问号处，使之呈现一定的规律性（　　）

I	E	W	?

N	B	Z	S
A	B	C	D

【例 3】

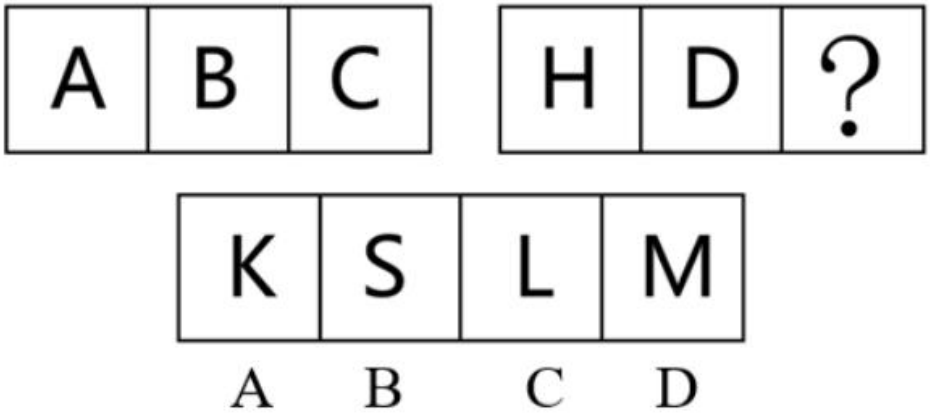

请从所给的四个选项中，选择最合适的一项填入问号处，使之呈现一定的规律性（　　）

【例 4】

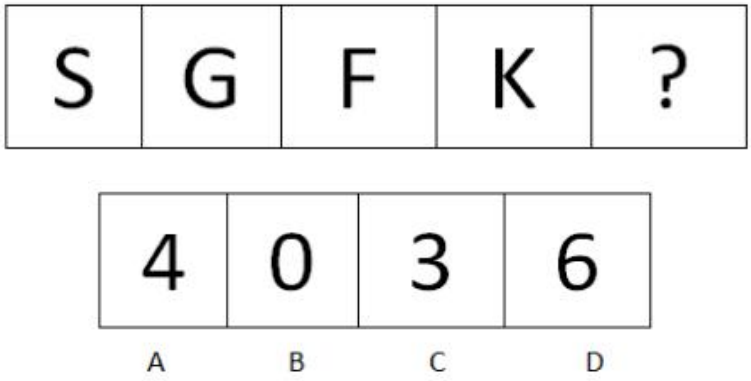

请从所给的四个选项中，选择最合适的一项填入问号处，使之呈现一定的规律性（　　）

【例 5】

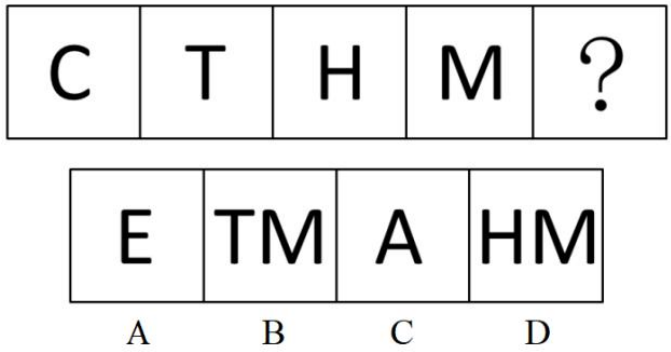

请从所给的四个选项中，选择最合适的一项填入问号处，使之呈现一定的规律性（　　）

【例 6】请从所给的四个选项中，选择最合适的一项填入问号处，使之呈现一定的规律性（　　）

M	B	P	L	?

F	A	Y	D
A	B	C	D

【例 7】把下面的六个图形分为两类，使每一类都有各自的共同特征或规律，分类正确的一项是（　　）

C45	SJA	NGP
①	②	③
DKL	AXC	U4W
④	⑤	⑥

A. ①④⑥，②③⑤　　B. ①③⑤，②④⑥

C. ①②④，③⑤⑥　　D. ①②③，④⑤⑥

【例 8】请从所给的四个选项中，选择最合适的一项填入问号处，使之呈现一定的规律性（　　）

B	D	G	K	?

Q	P	R	E
A	B	C	D

【例 9】请从所给的四个选项中，选择最合适的一项填入问号处，使之呈现一定的规律性（　　）

A	C	E
B	E	H
C	G	?

I	J	K	L
A	B	C	D

【例 10】请从所给的四个选项中，选择最合适的一项填入问号处，使之呈现一定的规律性（　　）

c	e	6	l	?

J	3	w	β
A	B	C	D

②【汉字】

【例 1】请从所给的四个选项中，选择最合适的一项填入问号处，使之呈现一定的规律性（　　）

茯苓	茱萸	荷花	艾草	?

A. 地黄　　B. 菖蒲　　C. 山药　　D. 苦笋

【例 2】

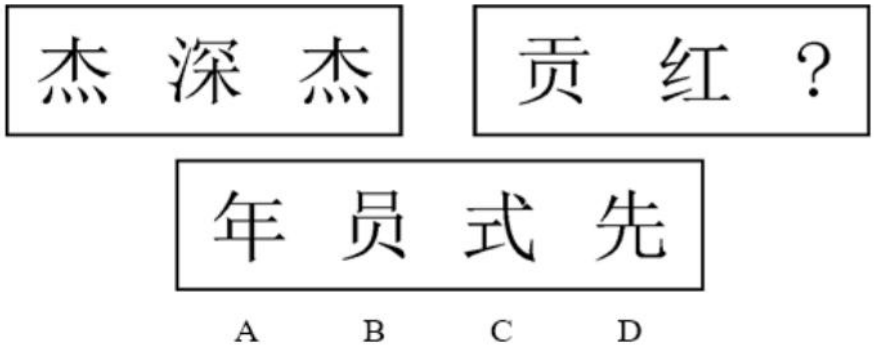

请从所给的四个选项中，选择最合适的一项填入问号处，使之呈现一定的规律性（　　）

【例 3】

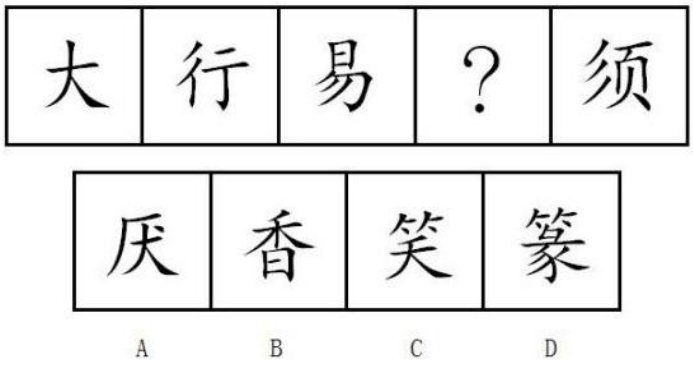

请从所给的四个选项中，选择最合适的一项填入问号处，使之呈现一定的规律性（　　）

【例 4】

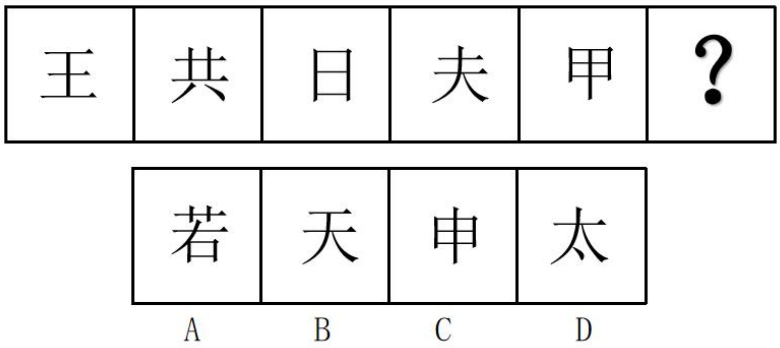

请从所给的四个选项中，选择最合适的一项填入问号处，使之呈现一定的规律性（　　）

【例 5】

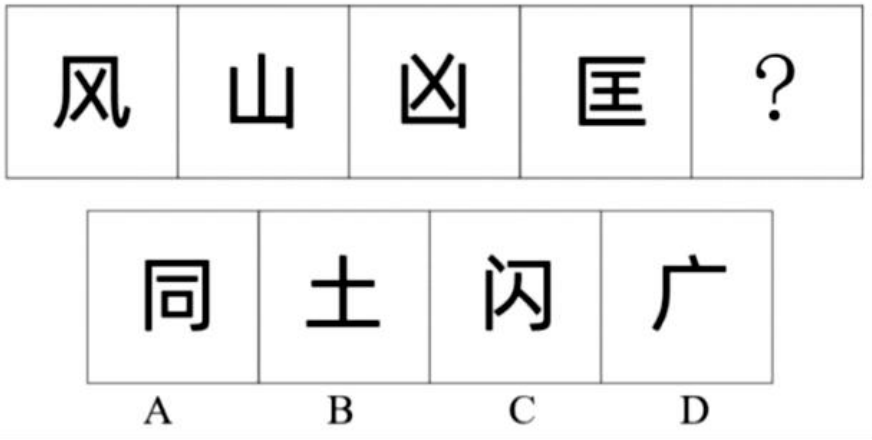

请从所给的四个选项中，选择最合适的一项填入问号处，使之呈现一定的规律性（　　）

【例 6】

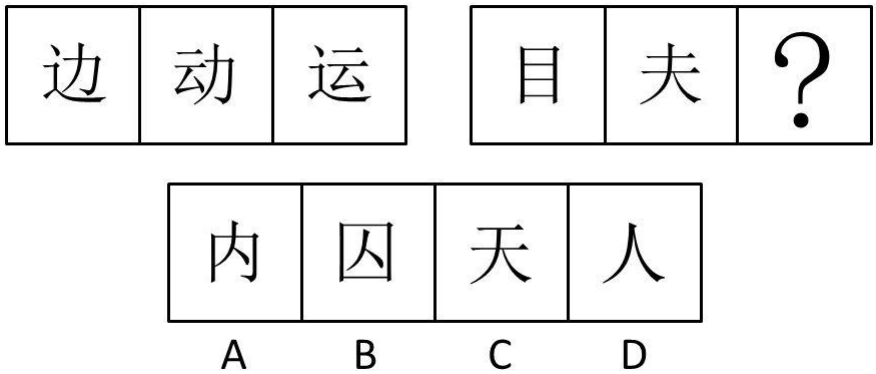

请从所给的四个选项中，选择最合适的一项填入问号处，使之呈现一定的规律性（　　）

【例 7】

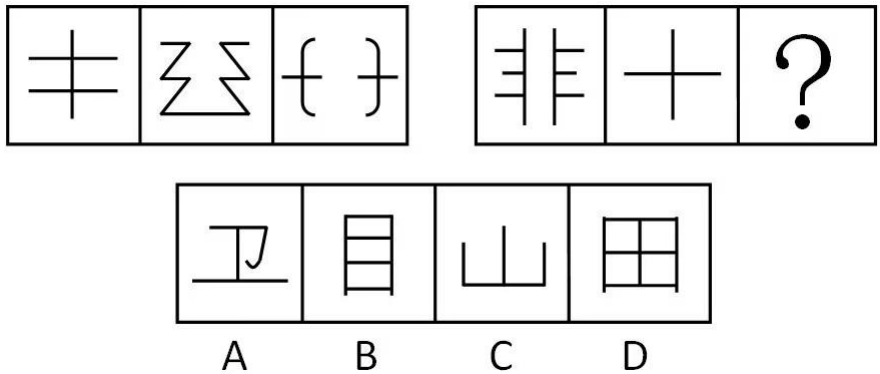

请从所给的四个选项中，选择最合适的一项填入问号处，使之呈现一定的规律性（　　）

【例 8】

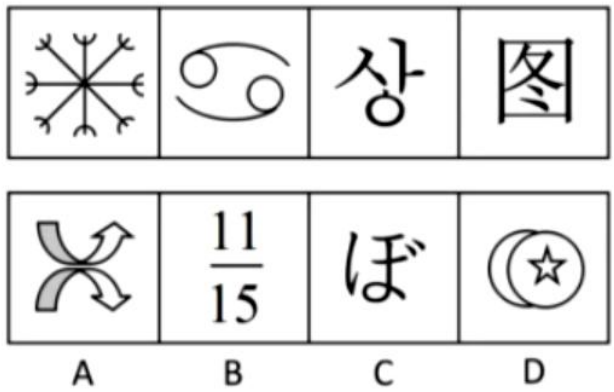

请从所给的四个选项中，选择最合适的一项填入问号处，使之呈现一定的规律性（　　）

【例 9】

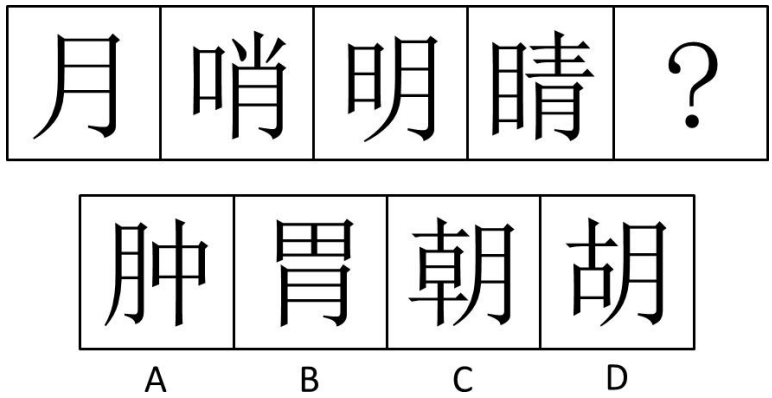

请从所给的四个选项中，选择最合适的一项填入问号处，使之呈现一定的规律性（　　）

【例 10】

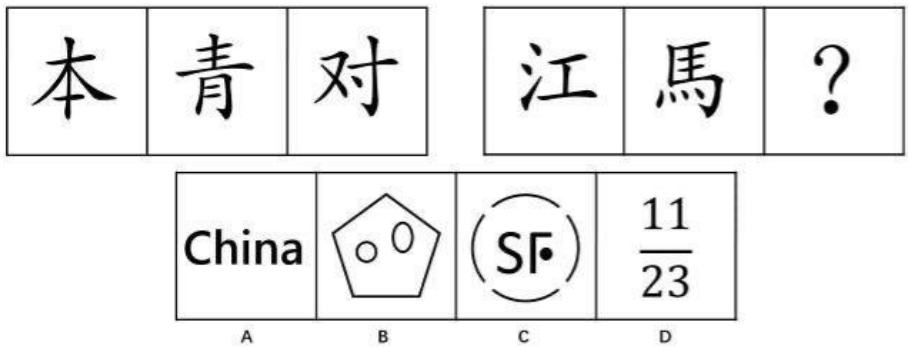

请从所给的四个选项中，选择最合适的一项填入问号处，使之呈现一定的规律性（　　）

【例 11】

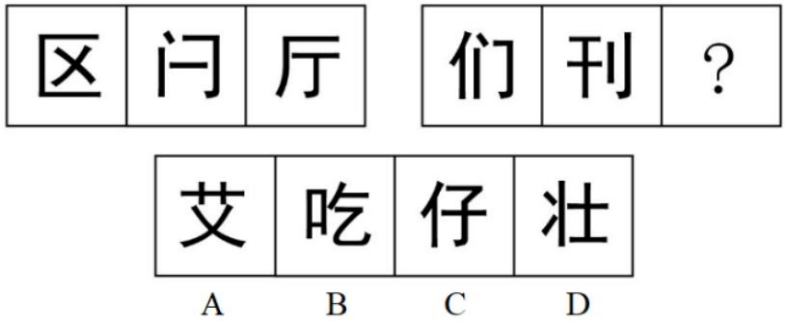

请从所给的四个选项中，选择最合适的一项填入问号处，使之呈现一定的规律性（　　）

【例 12】

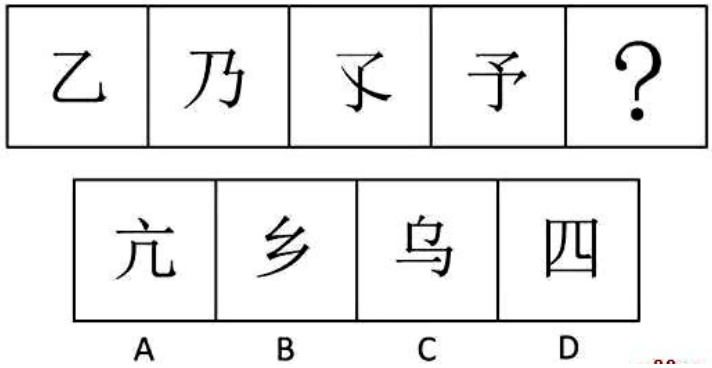

请从所给的四个选项中，选择最合适的一项填入问号处，使之呈现一定的规律性（　　）

【例 13】

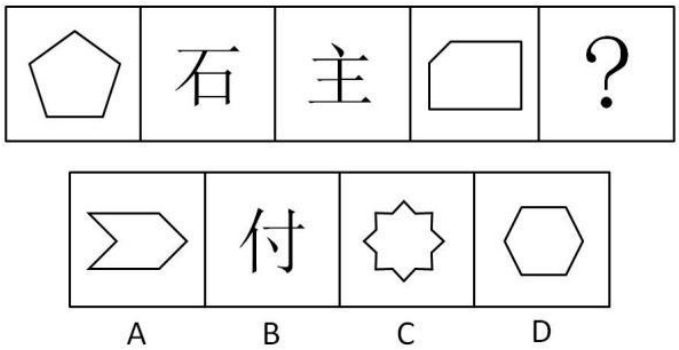

请从所给的四个选项中，选择最合适的一项填入问号处，使之呈现一定的规律性（　　）

【例 14】

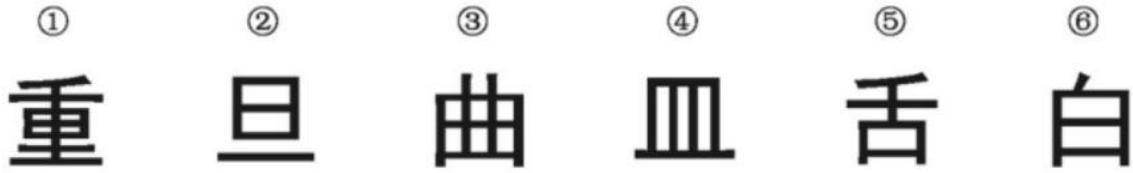

把下面的六个图形分为两类，使每一类都有各自的共同特征或规律，分类正确的一项是（　　）

A.①③④，②⑤⑥　　B.①②⑤，③④⑥

C.①③⑤，②④⑥　　D.①⑤⑥，②③④

【例 15】

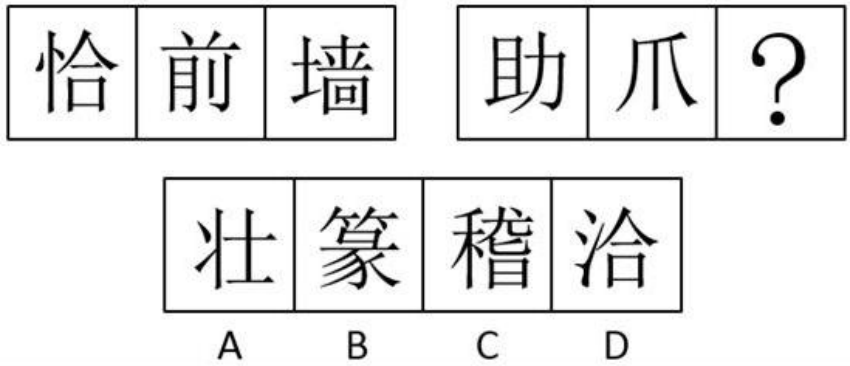

请从所给的四个选项中，选择最合适的一项填入问号处，使之呈现一定的规律性（　　）

第五节 类比成语的 N 种考法

①【言语关系】

【例 1】顿悟：醍醐灌顶

A. 渴望：望梅止渴　　B. 移交：完璧归赵

C. 消费：坐吃山空　　D. 孝顺：彩衣娱亲

【例 2】心猿意马：心烦意乱

A. 颐指气使：怒发冲冠　　B. 目无全牛：管中窥豹

C. 举足轻重：举重若轻　　D. 程门立雪：尊师重道

【例 3】程门立雪：尊师敬道

A. 草木皆兵：泰然自若　　B. 按图索骥：事半功倍

C. 扑朔迷离：错综复杂　　D. 叶公好龙：情有独钟

【例 4】陈词滥调：老生常谈

A. 按部就班：循序渐进　　B. 博闻强识：见多识广

C. 见义勇为：助人为乐　　D. 八面玲珑：面面俱到

【例 5】认真：一丝不苟

A. 清楚：一清二楚　　B. 正确：分毫不差

C. 温暖：风和日丽　　D. 干净：一尘不染

【例 6】（　　）　高屋建瓴　相当于　（　　）　对于　技艺

A. 格局；左支右绌　　B. 形势；目无全牛

C. 气势；天造地设　　D. 地势；逆水行舟

【例 7】红光：满面

A. 东山：再起　　B. 魂牵：梦萦

C. 五光：十色　　D. 雨打：芭蕉

②【逻辑关系】

【例 1】人去：楼空

A. 鸟尽：弓藏　　B. 鸢飞：鱼跃

C. 兽聚：鸟散　　D. 虎踞：龙盘

【例 2】失之毫厘：谬以千里

A. 三十六计：走为上策　　B. 召之即来：挥之即去

C. 种瓜得瓜：种豆得豆　　D. 前人栽树：后人乘凉

【例 3】唇亡：齿寒

A. 安居：乐业　　B. 纲举：目张

C. 开卷：有益　　D. 惩前：毖后

【例 4】杀鸡：儆猴

A. 得陇：望蜀　　B. 唇亡：齿寒

C. 居安：思危　　D. 凿壁：偷光

【例 5】拨云：见日

A. 彼竭：我盈　　B. 触景：生情

C. 翻山：越岭　　D. 筋疲：力尽

【例 6】丰功：伟绩

A. 维和：行动　　B. 风餐：露宿

C. 文化：传播　　D. 风卷：残云

③【拆分】

【例 1】琴棋书画：经史子集

A. 兵强马壮：闭关自守　　B. 悲欢离合：漂泊流浪

C. 衣帽鞋袜：冰清玉洁　　D. 鸟兽虫鱼：江河湖海

【例 2】争分夺秒：翻山越岭

A. 深入浅出：前俯后仰　　B. 翻云覆雨：想方设法

C. 心服口服：甜言蜜语　　D. 以牙还牙：生气勃勃

【例 3】南征北战：东讨西伐

A. 万紫千红：姹紫嫣红　　B. 古往今来：天南地北

C. 朝三暮四：喜新厌旧　　D. 左顾右盼：东张西望

【例 4】无边落木：不尽长江

A. 千里冰封：万里雪飘　　B. 晴川历历：芳草萋萋

C. 映阶碧草：隔叶黄鹂　　D. 山重水复：柳暗花明

【例 5】忧国：忧民

A. 若有：若无　　B. 诚惶：诚恐

C. 戒骄：戒躁　　D. 相亲：相爱

【例 6】辞旧迎新：古往今来

A. 丰功伟绩：拆东补西　　B. 避实击虚：沉思默想

C. 改朝换代：大同小异　　D. 厚古薄今：避繁就简

④【常识】

【例 1】讷言敏行：《论语》

A. 草木皆兵：《三国演义》　　B. 运筹帷幄：《左传》

C. 食言而肥：《史记》　　D. 饮鸩止渴：《后汉书》

【例 2】三顾茅庐：刘备

A. 负荆请罪：蔺相如　　B. 请君入瓮：周兴

C. 雪中送炭：宋太宗　　D. 程门立雪：程颐

【例 3】出人头地：苏轼

A. 东山再起：谢安　　B. 多多益善：项羽

C. 投笔从戎：班固　　D. 指鹿为马：李林甫

【例 4】 纸上谈兵：赵括

A. 指鹿为马：秦始皇　　B. 暗度陈仓：韩信

C. 草木皆兵：项羽　　D. 世外桃源：陆游

【例 5】暗度陈仓：刘邦

A. 纸上谈兵：赵奢　　B. 投笔从戎：班固

C. 三顾茅庐：曹植　　D. 高山流水：俞伯牙

【例 6】奇货可居：吕不韦

A. 一鸣惊人：楚庄王　　B. 退避三舍：齐桓公

C. 围魏救赵：孙武　　D. 草船借箭：周瑜

第六节 削弱加强总出错，选项到底怎么比？

1.理论大于事实（范围大，力度强）

【例 1】通常，我们习惯认为运动是减重的关键因素，甚至是最重要的因素。但有专家指出，运动固然非常有益健康，但它实际上对减重并没有太大的帮助。在减重这件事上，迈开腿和管住嘴的地位并不平等，管住嘴实际上比迈开腿更重要。

以下哪项如果为真，最能支持上述专家的观点？（　　）

A.在个人消耗的总热量中，运动消耗的热量只占到极小的一部分

B.一般来说，我们总是动得多吃得多，动得少吃得少

C.很多人都会在运动后因为疲劳而放慢节奏，减少热量消耗

D.只要吃一小块披萨，就能产生相当于一小时运动所消耗的热量

【例 2】研究人员认为，如果母亲在怀孕期间的头几个月接触杀虫剂较多，那么出生的婴儿在智力上可能较差。他们认为，妇女怀孕后不久胚胎大脑便开始发育，因此怀孕前期是婴儿大脑发育的关键时期，接触杀虫剂较多可能改变孕妇体内正在发育的胚胎大脑周围的环境。

以下哪项如果为真，最能支持研究人员的观点？（　　）

A.由于母亲接触杀虫剂较多，导致许多婴儿提前出生。

B.杀虫剂对人们健康是一个潜在的威胁，它还会导致帕金森症、癌症和心理疾病等很

多疾病。

C.此前的研究已经发现，较多的接触杀虫剂会导致孕妇的甲状腺出现问题，而孕妇的甲状腺状况会影响胎儿的智力发育。

D.研究人员对1500个孕妇进行了跟踪调查，发现较多的接触杀虫剂的孕妇所生育的孩子在数学和语言学科上表现显著较差。

【例3】多年前某地是大汶口文化，但在距今约4400年的时候，为龙山文化所替代，是什么原因导致这两种文化的更迭？考古人员发现.在距今约4400年前的时候，发生了一次严重的“冷事件”，环境由原来的温暖湿润转变为寒冷干燥，植被大量减少，藻类、水生植物基本绝迹了，大汶口文化向南迁移，而龙山文化由北迁到此地，他们据此认为，距今4400年左右的极端气候变化，可能是导致这次文化变迁的主要原因。

以下哪项如果为真，最能支持上述论证？（　　）

A.大汶口文化有不断向南方迁移的传统

B.龙山文化刚迁来时，人口较多，但之后逐渐减少，在距今约4000年的时候消失了

C.大汶口文化的族群以藻类和水生植物作为食物的主要来源

D.不同生存方式的族群对气候和环境都有相对稳定的需求

【例4】心理学家研究发现，一般情况下学生的注意力随着老师讲课时间的变化而变化。讲课开始时，学生的注意力逐步增强，中间有一段时间保持在较为理想的状态，随后学生的注意力开始分散。

以下哪项如果为真，最能削弱上述结论？（　　）

A.老师经过适当安排能够获得足够注意力

B.总有个别学生能够全程保持注意力集中

C.兴趣是影响注意力能否集中的关键因素

D.人能完全集中注意力的时间只有七秒钟

2.必然大于可能

【例1】干细胞遍布人体，因为拥有变成任何类型细胞的能力而令科学家们着迷，这种能力意味着它们有可能修复或者取代受损的组织。而通过激光刺激干细胞生长很有可能

实现组织生长，因此研究人员认为激光技术或许将成为医学领域的一种变革工具。

以下哪项如果为真，最能支持上述结论？（　　）

A.不同波段的激光对机体组织作用的原理尚不清楚

B.已有病例表明，激光会对儿童视网膜造成损伤，影响视力

C.目前激光刺激生长法尚未在人类机体上进行试验，风险还待评估

D.用激光治疗带有牙洞的臼齿，受损的牙体组织能逐渐恢复

【例 2】苹果一旦出现霉变，即使看起来没有霉变的正常部位，也能检测出具有致癌性的展青霉素。因此有人提出，碰到烂苹果，即使削去霉变部位周围的果肉，吃剩下的部分也可能致癌。

假设以下各项为真，最能质疑上述结论的是：（　　）

A.苹果果肉质地较硬，并不利于展青霉素在果肉组织中的扩散，其传播范围十分有限

B.人体本身具有抵抗和消灭外来异物的能力，并非摄入了致癌物质就一定会得癌症

C.经检测，肉眼看不到霉变的部位检测出的展青霉素含量明显低于霉变部位

D.展青霉素的扩散和传播需要一定时间，只要不将苹果存放过久就不用担心

3.因果倒置＞有因无果＞另有他因

【例 1】一项关于肥胖症患者的研究发现，肥胖症患者 60%以上患有抑郁症，由此推测， 肥胖症患者由于肥胖，承受了巨大的心理压力，从而更易患上抑郁症。

以下最能削弱上述论证的一项是：（　　）

A.抑郁症患者更容易暴饮暴食

B.遗传因素是抑郁症的重要原因

C.许多抑郁症患者并不肥胖

D.我们身边有很多快乐的肥胖者

4.加强论证关系大于加强论据，削弱论证关系大于削弱论据

【例 1】研究人员为了验证一种长寿新药的效果，用两组小白兔进行了试验。他们对无差别的两组小白兔注射了新药，然后将其中一组关在笼子中饲养，另一组放在自然环境中饲养。结果发现，自然环境中饲养的小白兔的平均寿命比笼子中饲养的小白兔延长了 1/10。研究人员由此认为，轻松的环境有利于发挥新药的功能。

以下哪项最有可能是研究人员得出结论的假设？ （　　）

A. 关在笼子中的小白兔生活得不愉快

B. 注射了新药之后的小白兔生活得更轻松

C. 自然环境中饲养的小白兔生活得更轻松

D. 新药功能的发挥和实验对象的生活环境密切相关

【例 2】一项最新研究发现，世界上的绿海龟越来越“雌性化”。专家估计，到 2100 年，约有 93%的新生绿海龟为雌性。研究表明，决定绿海龟性别的主要因素是绿海龟孵化时周围沙子的温度。如果沙子的温度在 28～30℃之间，孵化出来的绿海龟雌雄比例差不多；如果温度高出这个范围，那孵化出来的绿海龟大多数是雌性，相反，则大多数为雄性。

以下哪项如果为真，最能支持上述论断？（　　）

A. 绿海龟终将无法正常繁殖最后在地球上灭绝

B. 绿海龟是一种由孵化时温度决定性别的动物

C. 温室效应将导致全球气候变暖问题日趋严重

D. 温度的持续升高使绿海龟孵化的死亡率增加

【例 3】全球最大的旅游网站 Trip Advisor 近日公布的“全球女性出游调研报告”显示，43％的中国女性受访者曾独自出游，略高于 41％的全球平均水平。在全球近 10000 名女性受访者当中，有很大一部分女性表示，独自出游给自己带来很多变化，不仅可以领略不同地区的不同文化（36％），还可以使自己更加自信(43％)、更加独立(56％)。与此同时，45％的中国女性受访者还认为，独自出行使她们构建了新的人生观，这一比例远远高于 15％的全球平均水平。因此，中国女性较国外的女性更独立。

以下最能质疑上述论证的是？（　　）

A. 网站的统计结果是不具有公信力的

B. 美国女性在很多方面比中国女性更独立

C. 中国的女性婚后还保留着自己的姓氏

D. 独自出游只是衡量独立性的一个方面

第七节 如何巧妙运用“智力推理”的线索？

【例 1】某单位有五名业务骨干小张、小王、小赵、小丁、小李参加了一次技能测验，他们的测验成绩呈现为：小赵没有小李高，小张没有小王高，小丁不比小李低，而小王不如小赵高。请问，小张、小王、小赵、小丁、小李测验成绩谁最高？（　　）

A. 小丁　　B. 小王　　C. 小赵　　D. 小张

【例 2】甲、乙、丙 3 人是同一家公司的员工，他们的未婚妻 A、B、C 也都是这家公司的职员。知情者介绍说：“A 的未婚夫是乙的好友，并在 3 个男子中最年轻；丙的年龄比 C 的未婚夫大。”依据该知情者提供的情况，我们可以推出 3 对组合分别是（　　）

A. 甲—A，乙—B，丙—C

B. 甲—B，乙—A，丙—C

C. 甲—C，乙—B，丙—A

D. 甲—A，乙—C，丙—B

【例 3】小红、小兰和小慧三姐妹，分别住在丰台区、通州区、朝阳区。小红与住在通州的姐妹年龄不一样大，小慧比住在朝阳区的姐妹年龄小，而住在通州的姐妹比小兰年龄大。

那么按照年龄从大到小，这三姐妹的排序是（　　）

A. 小红、小慧、小兰　　B. 小红、小兰、小慧

C. 小兰、小慧、小红　　D. 小慧、小红、小兰

【例 4】甲、乙和丙，一位是山东人，一位是河南人，一位是湖北人。现在只知道：丙比湖北人年龄大；甲和河南人不同岁；河南人比乙年龄小。由此可以推知：（　　）

A. 甲不是湖北人　　B. 河南人比甲年龄小

C. 河南人比山东人年龄大　　D. 湖北人年龄最小

【例 5】几位同学对物理竞赛的名次进行猜测。

小钟说：“小华第三，小任第五。”

小华说：“小闽第五，小宫第四。”

小任说：“小钟第一，小闽第四”。

小闽说：“小任第一，小华第二。”

小宫说：“小钟第三，小闽第四。”

已知本次竞赛没有并列名次，并且每个名次都有人猜对。那么，具体名次应该是（　　）

A. 小华第一、小钟第二、小任第三、小闽第四、小宫第五

B. 小闽第一、小任第二、小华第三、小宫第四、小钟第五

C. 小任第一、小华第二、小钟第三、小宫第四、小闽第五

D. 小任第一、小闽第二、小钟第三、小宫第四、小华第五

【例 6】有红、蓝、黄、白、紫五种颜色的皮球，分别装在五个盒子里。甲、乙、丙、丁、戊五人猜测盒子里皮球的颜色。

甲：第二盒是紫的，第三盒是黄的。

乙：第二盒是蓝的，第四盒是红的。

丙：第一盒是红的，第五盒是白的。

丁：第三盒是蓝的，第四盒是白的。

戊：第二盒是黄的，第五盒是紫的。猜完之后打开盒子发现， 每人都只猜对了一种，并且每盒都有人猜对。

由此可以推测：（　　）

A. 第一个盒子内的皮球是蓝色的

B. 第三个盒子内的皮球不是黄色的

C. 第四个盒子内的皮球是白色的

D. 第五个盒子内的皮球是红色的

【例 7】甲乙丙丁四人的车分别为白色、银色、蓝色和红色。在问到他们各自车的颜色时，甲说："乙的车不是白色。"乙说："丙的车是红色的。"丙说："丁的车不是蓝色的。"丁说："甲、乙、丙三人中有一个人的车是红色的，而且只有这个人说的是实话。"

如果丁说的是实话，那么以下说法正确的是：（　　）

A. 甲的车是白色的，乙的车是银色的

B. 乙的车是蓝色的，丙的车是红色的

C. 丙的车是白色的，丁的车是蓝色的

D. 丁的车是银色的，甲的车是红色的

【例 8】甲、乙、丙三人分别来自学校足球队、乒乓球队、篮球队。下列说法只有一种是对的：（1）甲是足球队的；（2）乙不是足球队的；（3）丙不是篮球队的。甲、乙、丙三人分别是哪一个队的（　　）

A. 甲是足球队的；乙是篮球队的；丙是乒乓球队的

B. 甲是篮球队的；乙是足球队的；丙是乒乓球队的

C. 甲是乒乓球队的；乙是足球队的；丙是篮球队的

D. 甲是乒乓球队的；乙是篮球队的；丙是足球队的

【例 9】有 M、N、O、P4 个朋友，他们分别是音乐家、科学家、天文学家和逻辑学家。在少年时代，他们曾经在一起对未来做过预测，当时，M 预测说：我无论如何也成不了科学家。N 预测说：O 将来要做逻辑学家。O 预测说：P 不会成为音乐家。P 预测说：N 成不了天文学家。

事实上，只有逻辑学家一个人预测对了。那么，这 4 位朋友都是什么"家"呢？（　　）

A. M 是逻辑学家;N 是天文学家;O 是科学家;P 是音乐家

B. N 是逻辑学家;P 是天文学家;M 是科学家;O 是音乐家

C.O 是逻辑学家;M 是天文学家;P 是科学家;N 是音乐家

D.P 是逻辑学家;O 是天文学家;N 是科学家;M 是音乐家

【例 10】甲、乙、丙三人大学毕业后选择从事各不相同的职业：教师、律师、工程师。其他同学做了如下猜测：

小李：甲是工程师，乙是教师。

小王：甲是教师，丙是工程师。

小方：甲是律师，乙是工程师。

后来证实，小李、小王和小方都只猜对了一半。

那么，甲、乙、丙分别从事何种职业（　　）

A.甲是教师，乙是律师，丙是工程师

B.甲是工程师，乙是律师，丙是教师

C.甲是律师，乙是工程师，丙是教师

D.甲是律师，乙是教师，丙是工程师

【例 11】幼儿园马老师和三个小朋友情情、可可和安安一起玩“猜一猜，我最棒”游戏，马老师对小朋友们说：“我把手中的红球、黄球和蓝球分别放在这个柜子的三个抽屉里，请你们猜一猜每只抽屉里放的是什么颜色的球？猜对了奖励小红花！”然后，她请小朋友们闭上眼睛，把三只球分别放在三个抽屉里，小朋友猜的情况如下：

情情说：“红球在最上层的抽屉，黄球在中间抽屉。”

可可说：“红球在中间抽屉，蓝球在最上层的抽屉。”

安安说：“红球在最底层的抽屉，黄球在最上层的抽屉。”

老师告诉她们，每人都只猜对了一半。

请问：红球、黄球和蓝球各在哪一层抽屉里（　　）

A.红球在中间抽屉，黄球在最上层的抽屉，蓝球在最底层的抽屉

B.红球在中间抽屉，黄球在最底层的抽屉，蓝球在最上层的抽屉

C.红球在最上层的抽屉，黄球在最底层的抽屉，蓝球在中间抽屉

D.红球在最底层的抽屉，黄球在中间抽屉，蓝球在最上层的抽屉

【例 12】有三只盒子，每只盒子里面有两个球，分别是黑白，黑黑，白白。每只盒子上都有贴上标明内容的标签，但是所有标签都贴错了，要求打开一只盒子，但只能取出一个球出来，看过之后把所有标签都改过来可以打开的盒子是（　　）

A. 黑黑　　B. 白白

C. 黑白　　D. 打开哪个盒子都不行。

【例 13】在某公司年终晚会上，主持人在 3 个小箱子中各放了一个奖品，让小李、小郭、小杨、小黎四人猜一下各个箱子中放了几等奖的奖品。

小李说：1 号是三等奖，2 号是特等奖，3 号是一等奖

小郭说：1 号是二等奖，2 号是特等奖，3 号是四等奖

小杨说：1 号是安慰奖，2 号是三等奖，3 号是五等奖

小黎说：1 号是二等奖，2 号是四等奖，3 号是安慰奖

如果有一个人恰好猜对了两个，其余三人都只猜对了一个。那么第二个箱子中放的是（　　）

A. 特等奖　　B. 二等奖

C. 五等奖　　D. 安慰奖

【例 14】某条路的路口有 1、2、3 号红绿灯，这些红绿灯符合下列条件：

（1）如果 1 号红绿灯显示绿色，则 2 号红绿灯显示红色或黄色

（2）当且仅当 2 号红绿灯显示红色时，1 号红绿灯显示黄色

（3）如果 3 号红绿灯显示红色或黄色，则 2 号红绿灯显示绿色

以下哪一项陈述如果为真，不能全部确定这些红绿灯显示的颜色？（　　）

A. 1 号显示绿色　　B. 2 号显示绿色　　C. 2 号显示红色　　D. 3 号显示黄色

第八节 到底谁在说假话？真假话问题知多少

【例 1】实验室有四个烧杯，每个烧杯下放置一张小纸条：第一个写着“所有的烧杯中都有硫酸”；第二个写着“本杯是氯化钠”；第三个写着“本杯不是水”，第四个写着“有些烧杯中没有硫酸”。

如果这四个烧杯对应的话只有一句是真的，那么以下哪项必定为真？（　　）

A. 第一个烧杯中是硫酸

B. 第二个烧杯中是氯化钠

C. 第三个烧杯中是水

D. 第四个烧杯中不是硫酸

【例 2】某工作组计划开展实地调研，初步确定只选择粤东、粤西或粤北中的一个地区。对此，工作组中的甲、乙、丙三人提出了以下意见：（　　）

甲：在此次调研中粤东更具有代表性，应该前往粤东地区。

乙：上一轮调研已经去过粤北了，这一次应该选择其他地区。

丙：我认为选择粤西或粤北地区开展实地调研更合适。

最终工作组只采纳了其中一个人的意见，则下列陈述一定正确的是（　　）

A. 工作组前往了粤东地区　　B. 工作组前往了粤西地区

C. 工作组采纳了乙的意见　　D. 工作组采纳了丙的意见

【例 3】某地发生一起爆炸案，经侦查得到以下线索：

（1）如果甲不是爆炸案的元凶，那么乙就是爆炸案的元凶；

（2）甲和乙都不是爆炸案的元凶；

（3）乙和丙是爆炸案的元凶。

经进一步侦查，发现前述三条线索只有一条是假的。由此一定可以推出：（　　）

A. 乙不是爆炸案的元凶

B. 甲不是爆炸案的元凶

C. 丙是爆炸案的元凶

D. 甲是爆炸案的元凶

【例 4】M 大学学生小段突患重病，有一同学暗中捐款相助。小段转危为安后，想知道是谁捐款了。他询问了四位同学，分别得到以下回答：

（1）或者甲捐了，或者乙捐了；

（2）如果甲捐了，那么丙也捐了；

（3）如果乙没捐，那么丁捐了；

（4）甲和乙都没有捐。

（5）丙和丁都没有捐。

实际上，这四位同学的回答中只有一句是假的。据此，可以推出：（　　）

A. 丙捐了　　B. 丁捐了　　C. 甲捐了　　D. 乙捐了

【例 5】甲、乙、丙、丁四同学在一起议论本班参加 A 活动的情况：

甲说：我班所有同学都参加了；

乙说：如果张帆没参加，那么李航也没参加；

丙说：李航参加了；

丁说：我班所有同学都没有参加。

已知四人中只有一人说的不正确，由此可见：（　　）

A. 甲说的不正确，张帆没参加

B. 乙说的不正确，张帆参加了

C. 丙说的不正确，张帆没参加

D. 丁说的不正确，张帆参加了

【例 6】学校在为云南鲁甸地震的义捐活动中收到了两笔没有署真名的捐款，经过多方查找，可以断定是周、吴、郑、王中的某两个捐的。经询问，

周：不是我捐的。

吴：是王捐的。

郑：是吴捐的。

王：我肯定没有捐。

最后经过详细调查证实四个人中只有两个人说的是真话。

根据已知条件，请你判断下列哪项可能为真：（　　）

A. 是吴和王捐的　　B. 是周和王捐的

C. 是郑和王捐的　　D. 是郑和吴捐的

【例 7】一起盗窃案发生，经调查共有二人合伙作案。警察逮捕了甲、乙、丙、丁四名嫌疑人，罪犯必是其中二人。经询问，甲说："丁是罪犯。"乙说："甲是罪犯。"丙说："我不是罪犯。"丁说："我也不是罪犯。"

经调查，四人中二人说了假话，二人说了真话。则下列哪项可能为真：（　　）

A. 甲、丁二人合伙作案　　B. 丙、丁二人合伙作案

C. 甲、丙二人合伙作案　　D. 甲、乙二人合伙作案

【例 8】公司购进一批电脑作为员工的办公电脑，对此，甲、乙、丙三人各有判断。甲说："有的员工没有分到电脑。"乙说："并非所有的员工都没分到电脑。"丙说："市场部的小丁，到现在都没有分到电脑呢。"

如果上述三句判断只有一句是真的，则以下关于公司的判断，哪项一定为假?（　　）

A. 市场部的小丁分到了电脑

B. 销售部有的员工分到了电脑

C. 人力资源部的员工都分到了电脑

D. 研发部除新入职的小刘外，都分到了电脑

【例 9】四个好朋友相约在孤岛进行野外生活体验一个月，随后他们对这次活动有如下对话：

甲：我们四个都没有坚持一个月；

乙：我们四个中有人坚持了一个月；

丙：乙和丁至少有一人没有坚持一个月；

丁：我没有坚持一个月。

如果四个人中有两人说的是真话，两人说的是假话，则下列说法正确的是：（　　）

A. 说真话的是甲和丁　　B. 说真话的是乙和丙

C. 说真话的是甲和丙　　D. 说真话的是乙和丁

【例 10】某单位年终抽奖有一个欧美七天游，现在已经知道是甲、乙、丙、丁四人当中一位抽到。关于谁抽到出国旅游的奖励，甲乙丙丁四人有以下以下描述：

甲：如果乙没抽到，那么我也没抽到

乙：我没有抽到，丙抽到了

丙：丁或者乙抽到了

丁：乙抽到或者丙没有抽到

现在知道这四人中只有一个人说了真话。根据以上陈述，以下哪项为真？（　　）

A. 丙说的是真话　　B. 甲说的是真话

C. 乙说的是真话　　D. 丁说的是真话

【例 11】甲乙丙三个人有以下几句话

甲：王不是好人

乙：王是好人，张不是好人

丙：李是大学生

其中只有一句话是真话的，由此可以推出：（　　）

A. 李不是大学生　　B. 如果李是大学生，那么王是好人

C. 如果张是好人，那么王不是好人　　D. 或者张不是好人，或者王不是好人

—常识（公基）—

知法条 懂法理

第一节 刑 法

考点精讲

一、犯罪

定义：一切危害社会的行为，依照法律应当受刑罚处罚的，都是犯罪。

三个基本特征：社会危害性；刑事违法性；应受刑罚处罚性。

二、犯罪构成要件：犯罪主体；犯罪主观方面；犯罪客观方面；犯罪客体。

（一）犯罪主体（刑事责任年龄/刑事责任能力）

1.刑事责任年龄

完全无刑事责任年龄：不满 12 周岁。

相对刑事责任年龄：

12 周岁以上不满 14 周岁

14 周岁以上不满 16 周岁。

完全刑事责任年龄：16 周岁以上。

已满 14 不满 18 周岁的时候犯罪，应当从轻、减轻处罚，并且不适用死刑。

已满 75 周岁的人故意犯罪的，可以从轻或减轻处罚；过失犯罪的，应当从轻或减轻处罚。

2.刑事责任能力

完全精神病人在不能辨认或者控制自己行为的时候造成危害结果的，经法定程序鉴定确认的，不负刑事责任；

间歇性的精神病人在精神正常的时候犯罪，应当负刑事责任；不能辨认或者控制自己行为的，不负刑事责任；

又聋又哑的人或者盲人犯罪，可以从轻、减轻或者免除处罚；

醉酒的人犯罪应当负刑事责任。

（二）犯罪主观方面

1.犯罪故意：指明知道该危害行为将造成某种危害社会的结果，却还是实施该危害行

为，包括直接故意和间接故意。

直接故意：明知道，还希望这种危害结果的发生。

间接故意：明知道可能，还放任这种危害结果的发生。

2.犯罪过失：指知道实施该危害行为有危险，（但是不知道会发生危害社会的结果），实施了该危害行为，包括疏忽大意的过失和过于自信的过失。

疏忽大意的过失：应当预见，因为疏忽大意而没有预见。

过于自信的过失：已经预见，但轻信能够避免。

（三）犯罪客观方面

1.危害行为

（1）作为，用身体积极的实施；

（2）不作为，有义务，能履行而不履行；

义务来源：法律明文规定；职务或业务要求；先行行为（危险前行为）

2.危害结果

3.危害行为与危害结果之间的因果关系、犯罪时间和地点。

（四）犯罪客体：法益、社会关系

三、不认为是犯罪的几种情况

（一）意外事件：行为虽然在客观上造成了损害结果，但不是出于行为人的故意或者过失，而是由于不能预见的原因所引起的，不认为是犯罪。

（二）正当防卫：为制止正在进行的不法侵害，对不法侵害人造成损害的，不负刑事责任。

1.成立要件：

（1）具有社会危害和紧迫性的不法侵害行为

（2）时间：不法侵害正在进行之时

（3）对象：不法侵害者本人

（4）主观条件：正当的防卫目的

（5）不超过必要限度

2.防卫过当：

对不法侵害进行防卫时，明显超过必要的防卫限度，同时造成重大损害。

防卫过当并不是一个罪名，触犯什么罪就定什么罪名，例如过失致人死亡罪。

处罚原则：应当减轻或免除处罚。

3.特殊正当防卫（无过当防卫、无限防卫权）

正在进行的行凶、杀人、抢劫、强奸、绑架以及其他严重危及人身安全的暴力犯罪，采取防卫行为，造成不法侵害人伤亡的，不属于防卫过当，不负刑事责任。

（三）紧急避险：为避免正在发生的危险，不得已对第三方造成损害的，不负刑事责任。

1.成立条件：

（1）有需要避免的危险存在

（2）时间：危险必须正在发生

（3）对象条件：第三者的合法权益

（4）主观条件：正当的避险意图

（5）限制条件：只能是出于迫不得已

（6）限度条件，不能超过必要限度造成不应有的损害

2.避险过当：超过了必要限度，造成了不应有的损害。

处罚原则：应当减轻或者免除刑罚。

3.特别例外限制：紧急避险不适用于职务上、业务上负有特定责任的人。

真题精炼

1.根据我国现有法律规定，下列最有可能被判处有期徒刑（实刑）的是（　　）

A.19 岁的周某持刀抢劫他人现金 10 元

B.林某受人胁迫，首次偷窃就盗取了价值 400 元的食物

C.王某精神病发作，在神志不清时赤手空拳地打伤无辜的路人

D.张某为朋友担保，向他人无息借款 5 万元，在朋友无法偿还后也未还款

2.下列说法不符合我国法律规定的是（　　）

A.甲带侄子外出游玩，遇地震，甲无需为侄子在地震中所受损害承担责任

B.甲用拳头殴打乙，乙将甲推倒后持刀将其扎死，乙无需为甲的死亡承担责任

C.甲、乙发生口角，对骂过程中甲欲讹诈乙而故意倒地，乙无需为甲因倒地所受损害

承担责任

D.甲、乙因言语不和而厮打在一起，丙撞见后趁机殴打与其素来不和的甲，乙无需为丙殴打甲所造成的损害承担责任

3.下列情形中，行为人不负刑事责任的是（　　）

A.十四周岁的张某，贩卖冰毒 0.2 克

B.十五周岁的李某，因过失导致他人伤残

C.二十周岁的周某，醉酒后殴打他人致人重伤

D.三十五周岁的聋哑人宋某，入户盗窃现金 5000 元

4.危害后果是危害行为给刑法所保护的法益所造成的现实侵害事实与现实危险状态，下列关于危害后果说法错误的是（　　）

A.小李与人斗殴，将对方打成轻伤，小李事后自首，小李的行为没有造成危害后果

B.某顾客携带水果刀进入火车站候车，安检时，水果刀被没收，该旅客的行为没有造成危害后果

C.刘某见邻居家的汽车很少使用，便私自偷出使用，使用期间勤于保养，汽车不但没有被损坏，而且性能更胜从前，其行为造成了危害后果

D.某活禽市场老板故意不配合活禽卫生检疫检查，但未造成疫病传播，该老板的行为没有造成危害后果

5.张某和李某因故结仇。一日，张某看到李某在路上行走，便找了一根铁棍来教训李某。李某看到张某迎面赶来，情急之下夺过一辆摩托车骑上就逃，造成摩托车主人腿部骨折。关于李某的行为，下列说法正确的是（　　）

A.属于紧急避险　　B.属于正当防卫

C.构成抢夺罪　　D.构成故意伤害罪

第二节 民 法 典

考点精讲

一、物权

（一）概念：物权是权利人依法对特定的物享有直接支配和排他的权利，包括所有权、用益物权和担保物权。

物包括不动产和动产。为了公共利益的需要，依照法律规定的权限和程序征收、征用不动产或者动产的，应当给予公平、合理的补偿。

（一）所有权

财产所有权，是指所有权人在法律规定的范围内，对属于他的财产享有的占有、使用、收益、处分的权利。财产所有权是一种最完全的物权。

（二）用益物权：用益物权，是物权的一种，是指非所有人对他人之物所享有的占有、使用、收益的排他性的权利。

1. 地上权：土地承包经营权、建设用地使用权、宅基地使用权、自然资源使用权（海域使用权、探矿权、采矿权、取水权和使用水域、滩涂从事养殖、捕捞的权利）

2. 地役权：是为实现自己土地的利益而利用他人土地的权利。

（三）担保物权：是指为了担保债的履行，在债务人或第三人的特定财产上设定的物权，主要有抵押权、质权、留置权。

1. 抵押：是指在债的关系中，债务人或第三人不转移对抵押物的占有，将该财产作为债权的担保。当债务人不履行债务时，债权人有权依照法律的规定将抵押物折价或者从变卖抵押物的价款中优先得到偿还。

2. 不得抵押的情形：

（1）土地所有权；

（2）耕地、宅基地、自留地、自留山等集体所有的土地使用权，但法律规定可以抵押的除外；

（3）学校、幼儿园、医院等以公益为目的的事业单位、社会团体的教育设施、医疗卫生设施和其他社会公益设施；

（4）所有权、使用权不明或者有争议的财产；

（5）依法被查封、扣押、监管的财产。

二、债权

（一）债权的概念

债是指按照合同的约定或者依照法律的规定，在当事人之间产生特定的权利义务关系。享有权利的一方称为债权人，负有义务的一方称为债务人。

（二）债的发生

债的发生，即民事主体之间以法律规范而产生债权债务关系，必须以一定的法律事实为依据。作为债的发生根据的法律事实主要有以下几种：

1. 侵权行为：是不法侵害他人的合法权益，依法应当承担相应民事责任的行为。因侵权行为产生的债，称为侵权行为之债。

2. 不当得利：是没有合法根据取得利益而使他人受损失的事实。因不当得利所产生的债，称为不当得利之债。

不当得利一经成立，当事人之间形成债的关系，受有损失的一方享有请求返还其利益的权利，获得利益的一方负有返还利益的义务。应予返还的利益，包括原物、原物所生的孳息以及利用原物所取得的其他利益。

3. 无因管理：是没有法定或者约定的义务，为避免他人利益受损失而进行管理或服务的行为。因无因管理所产生的债，称为无因管理之债。

无因管理一经成立，管理人享有请求偿还因管理或服务所支出的必要费用的权利，承担适当管理、通知以及报告与计算的义务；本人负有偿付该费用的义务。

4. 合同之债

（1）概念：平等主体的自然人、法人或其他组织之间设立、变更、终止民事权利义务关系的协议。因合同所生之债为合同之债。

（2）法律特征：合同是两方以上当事人意思表示一致；当事人的法律地位平等；合同是以发生民事法律关系为目的的协议。

（3）合同的效力

效力形态	要件或情形
有效	行为人具有相应的民事行为能力
	意思表示真实

	不违反法律、行政法规的强制性规定，不违背公序良俗
无效	欺诈、胁迫型（欺诈胁迫损害国家利益）
	恶意串通型（损害国家、集体和第三人利益）
	伪装掩盖型（合法形式掩盖非法目的）
	损害公益型（损害社会公共利益）
	违反强规型（违反法律法规强制性规定）
可撤销	欺诈、胁迫；重大误解；显失公平；乘人之危
效力待定	无权处分行为、无权代理行为、限制行为能力人的超越能力行为

注意：最新《民法总则》第 147-152 条中没有规定“可变更”，只规定了“撤销权”，但是《合同法》第 54 条还是规定了“可变更”的权利。属于新的一般法和旧的特别法之间的规定不同。

真题精炼

1. 根据《中华人民共和国物权法》，下列属于不动产的是（　　）

A. 邮轮　　B. 私人飞机

C. 个人住宅　　D. 房车

2. 王某将自家三层楼房的承建工程承包给没有施工资质的包工头李某，双方合同约定李某“包工不包料”，在施工过程中产生的一切责任由李某承担。李某找到邻居张某帮工，工资 100 元/天，施工过程中脚手架倒塌，将在地面往上递砖块的张某压成重伤。张某要求包工头李某赔偿医药费、误工费等，李某不允，双方闹至法院。那么，下列说法正确的是：（　　）

A. 李某承担全部责任

B. 王某、李某、张某都要承担责任

C. 李某、张某承担责任，王某没有责任

D. 王某、李某承担责任，张某没有责任

3. 17 岁的刘某在工厂打工，月收入 3000 元。某日，刘某外出忘关水龙头导致租住屋浸水，房东损失 2 万元。房东要求刘某赔偿遭拒，遂将其诉至法院。下列关于本案的说法，正确的是（　　）

A. 法院应判决刘某独立承担赔偿责任，因其是完全行为能力人

B.法院应判决刘某承担主要赔偿责任，因其是限制行为能力人

C.法院应判决刘某家长承担赔偿责任，因刘其是无行为能力人

D.法院应判决刘某与其家长承担连带赔偿责任，因其是部分行为能力人

4.下列行为中，不属于无效民事行为的是（　　）

A.15 岁的乙与某销售公司签订购买 2 部手机的合同

B.不能辨认自己行为的精神病人甲与他人签订房屋购买合同

C.丙雇佣丁的商船走私品牌手机，并与丁达成利润分成协议

D.戊通过向领导行贿的方式与某国有公司签订销售合同

5.下列条款符合法律规定的是（　　）

A.某干洗店声明：“衣物丢失，只赔付洗衣费二倍的价钱”

B.某饭店店堂告知：“请保管好随身物品，丢失概不负责”

C.淘宝网某服饰店告示：“本店商品一经售出，概不退货”

D.某商场厕所门口警示牌：“地滑小心摔倒，否则责任自负”

学人文 读历史

第一节 史海泛舟

考点精讲

《春秋》：现存最早的编年体史书，春秋时期鲁国的编年史，相传为孔子修订。

《左传》：春秋末年左丘明为解释《春秋》而作，现存第一部叙事详细的编年体史书。

《国语》：第一部国别体史书。

《史记》：第一部纪传体通史，西汉武帝时期司马迁所著，“究天人之际，通古今之变，成一家之言”；被鲁迅誉为“史家之绝唱，无韵之离骚”。

《汉书》：第一部纪传体断代史；东汉时期班固编撰，与《史记》《后汉书》《三国志》并称”前四史”，开断代纪传表志体先河。

《战国策》：国别体史书，西汉刘向编订，主要记载战国时期谋臣纵横捭阖的斗争，是古代记载战国时期政治斗争的一部最完整的著作。

《三国志》：西晋陈寿编写的主要记载三国鼎立时期的纪传体国别史，是罗贯中创作《三国演义》的基础之一。

《资治通鉴》：北宋司马光主编，以政治、军事和民族关系为主，兼及经济、文化和历史人物评价。宋神宗认为此书“鉴于往事，有资于治道”，即以历史的得失作为鉴诫来加强统治，所以定名为《资治通鉴》。《资治通鉴》是一部编年体的通史。

第二节　中国文学简史

一、先秦文学

1.《诗经》：又称诗三百，是我国最早的一部诗歌总集；按用途和音乐分“风、雅、颂”三部分，风是指各地方的民间歌谣，雅大部分是贵族的宫廷正乐，颂是周天子和诸侯用以祭祀宗庙的舞乐。主要表现手法是赋、比、兴。其中直陈其事叫赋；譬喻叫比；先言它物以引起所咏之物叫兴。

2.《楚辞》：我国第一部浪漫主义诗歌总集。屈原是我国古代伟大的爱国诗人，代表作《离骚》，古代最长的一首政治抒情诗，浪漫主义作品，表现为崇高理想而热烈的追求和不懈的斗争。《九章》：爱国感情和流放生活，《涉江》《九歌》。《天问》是对自然、社会的现象和事物所发生的疑问。

二、两汉魏晋文学

1.汉赋：散韵结合、专事铺叙；司马相如《子虚赋》《上林赋》《长门赋》；班固《两都赋》；张衡《二京赋》。

2.乐府：自秦代以来朝廷设立的管理音乐的机构，汉武帝时期大规模扩建，从民间搜集了大量的诗歌，后人统称为汉乐府。《孔雀东南飞》是我国古代最长的一首叙事诗，与北朝民歌《木兰诗》并称“乐府双壁”。

3.魏晋文学：

三曹：曹操：《蒿里行》《短歌行》《龟虽寿》；曹丕：《燕歌行》是现存最早的完整的文人七言诗；《典论》是现存最早的文学专论；曹植：《白马篇》《洛神赋》《七步诗》。”

竹林七贤：魏晋间的七位名士，阮籍、嵇康、山涛、刘伶、阮咸、向秀和王戎。此七人是这个时期的代表人物，他们放旷不羁，常于竹林下，酣歌纵酒。

郦道元：《水经注》，地理著作，游记散文。

陶渊明：字元亮，号五柳先生。田园诗的鼻祖，代表作有《归园田居》《五柳先生传》《桃花源记》《归去来兮辞》。“采菊东篱下，悠然见南山”。

诸葛亮：《出师表》、《诫子书》。

三、古文运动

唐宋八大家：唐代韩愈、柳宗元和宋代苏轼、苏洵、苏辙、王安石、曾巩、欧阳修八

位散文家的合称。其中韩愈、柳宗元是唐代古文运动的领袖，欧阳修、三苏等四人是宋代古文运动的核心人物。

韩愈：散文家、诗人，古文运动的倡导者，唐宋八大家之首。有《韩昌黎全集》《昌黎先生集》。

柳宗元：文学家、哲学家、唐宋八大家之一。代表作《永州八记》《捕蛇者说》。

欧阳修：诗文革新运动，提倡“文”“道”并重，反对浮靡文风。文学家、史学家《欧阳文忠公文集》。

三苏：苏轼，北宋文学家、书画家。字子瞻，号东坡居士，四川眉山人。与父苏洵，弟苏辙合称三苏。文学艺术方面堪称全才，与欧阳修并称“欧苏”，唐宋八大家之一；诗清新豪健，善用夸张比喻，在艺术表现方面独具风格，与黄庭坚并称苏黄；词开豪放一派，对后代很有影响，与辛弃疾并称苏辛；书法与黄庭坚、米芾、蔡襄并称宋四家。诗文有《东坡七集》等，词有《东坡乐府》。

四、明清小说

1. 明代四大奇书

《三国演义》：罗贯中，号湖海散人，是中国章回小说的鼻祖。通过三国间的政治、军事、外交的种种事件，把历史上的各种斗争的经验和智慧形象生动的表现出来。

《水浒传》：施耐庵，元末明初，全书描写北宋末年以宋江为首的 108 位好汉在梁山聚义，以及聚义之后接受招安、四处征战的故事。主要人物有宋江、李逵、武松等。

《西游记》：吴承恩，号射阳山人。明代杰出的小说家，最优秀的浪漫主义神魔小说。

《金瓶梅》：兰陵笑笑生，相当全面的暴露了现实的腐朽和黑暗。

2. 清代小说

蒲松龄：字留仙，号柳泉，世称聊斋先生，淄博人。创作出著名的文言文短篇小说集《聊斋志异》。

吴敬梓：《儒林外史》，讽刺小说，以反对科举和功名富贵为中心。

曹雪芹：清代小说家，名沾，号雪芹。《红楼梦》中国古代四大名著之一，章回体长篇小说，原名《石头记》。是一部具有高度思想性和高度艺术性的伟大作品，对现实社会、宫廷、官场的黑暗，封建贵族阶级及其家族的腐朽，对封建的科举、婚姻、奴婢、等级制度及社会统治思想等都进行了深刻的批判。

真题精炼

1.与_____共同构成中国诗歌传统源头的《楚辞》，主要作者是因谗去国、被流放到蛮荒之地的屈原，他用“_____”这一著名诗句表现了岁月蹉跎、时不我待的恐惧。文中画横线部分应依次填入（　　）

A.《庄子》长太息以掩涕兮，哀民生之多艰

B.《庄子》日月忽其不淹兮，春与秋其代序

C.《诗经》惟草木之零落兮，恐美人之迟暮

D.《诗经》路漫漫其修远兮，吾将上下而求索

2.中国古代大有慷慨悲歌之士，下列词句中，对应错误的是（　　）

A.亲射虎，看孙郎——苏轼

B.生子当如孙仲谋——辛弃疾

C.谈笑间，樯橹灰飞烟灭——李煜

D.壮志饥餐胡虏肉，笑谈渴饮匈奴血——岳飞

3.（多选）.古语有云：“百行孝为先”。二十四孝故事在民间广泛流传，以下属于二十四孝成语故事的有（　　）

A.鹿乳奉亲　　B.缘木求鱼　　C.卧冰求鲤　　D.恣蚊饱血

4.下列成语故事中，出自《三国演义》的是（　　）

A.固若金汤　　B.初出茅庐　　C.殃及池鱼　　D.高阳酒徒

5.（多选）“诗词歌赋”是人们对我国古代文学的概称，下列有关表述中正确的有（　　）

A.古文中常有“子曰诗云”的字样，“子曰”即孔子说，“诗云”即《诗经》上说

B.《陋室铭》中，“铭”原指古代刻在器物上用来警戒自己或称述功德的文字，后来成为一种文体

C.《沁园春·雪》中“沁园春”是词牌名，“雪”是这首词的题目，词的内容与“沁园春”联系密切

D.诗歌分为抒情诗、叙事诗和说理诗，《木兰诗》是一首叙事诗

6.（不定项）下列成语中，其典故涉及到三国人物的有（　　）

A.三顾茅庐　　B.吴下阿蒙

C.闻鸡起舞　　D.乐不思蜀

7.关于当代文学，下列说法错误的是（　　）

A.《白鹿原》曾获得“茅盾文学奖”

B.《平凡的世界》是史铁生的作品

C.余华是先锋文学的代表人物之一

D.电影《大红灯笼高高挂》由苏童的小说改编

8.下列哪组成语反映了同一种人际关系？（　　）

A.琴瑟和鸣　破镜重圆　　B.负荆请罪　载舟覆舟

C.结草衔环　青梅竹马　　D.相濡以沫　舐犊情深

9.话说当时住持真人对洪太尉说道：“太尉不知，此殿中当初是真人传下法符，嘱咐道：‘此殿内镇锁着三十六员天罡星，七十二座地煞星，共是一百单八个魔群在里面，上立石碑，凿着龙章凤篆天符，镇住在此，若还放他出世，必恼下方生灵。’如今太尉放他走了，怎生是好？”关于这段文字所属著作，下列说法正确的是（　　）

A.是我国古代著名的长篇神魔小说　　B.其作者与曹雪芹生活在同一时期

C.“白帝城托孤”是书中的一个情节　D.以北宋末年为故事背景

10.（多选）下列关于唐宋八大家的说法，正确的有（　　）

A.唐宋八大家是主持唐宋时期古文运动的中心人物，他们提倡散文，反对骈文

B.韩愈和柳宗元政见不同，但并未影响他们共同携手倡导古文运动，强调文章内容的重要性

C.唐宋八大家包括苏洵、苏轼、苏辙、韩愈、柳宗元、欧阳修、杜甫和王安石

D.柳宗元写了不少寓言故事，如《黔之驴》《永某氏之鼠》等，“黔驴技穷”是尽人皆知的成语

格科技 致生活

第一节 光和声

考点精讲

一、光现象

（一）光的反射

1. 定义：光遇到水面、玻璃以及其他许多物体的表面都会发生反射。

镜面反射	1. 平面镜的应用：水中的倒影、平面镜成像、潜望镜。 2. 球面镜的应用： 凸面镜：对光线起发散作用。应用：机动车后视镜、街头拐弯处的反光镜 凹面镜：对光线起会聚作用，平行光射向凹面镜会聚于焦点，焦点发出的光平行射出。应用：太阳灶、手电筒反射面、天文望远镜。
漫反射	定义：由于物体的表面凸凹不平，凸凹不平的表面会把光线向四面八方反射。 漫反射的每条光线均遵循反射定律。 我们能从不同角度看到本身不发光的物体，是因为光在物体的表面发生漫反射，人眼之所以能看清物体的全貌，主要是靠漫反射光在眼内的成像。

（二）光的折射

1. 定义：光线从一种介质斜射入另一种介质时，传播方向发生偏折的现象。

（1）折射现象：折射使池水“变浅”、筷子“弯折”、水中人看岸上树“变高”。

（2）海市蜃楼：常在海上、沙漠中产生，是地球上物体反射的光经大气折射而形成的虚像。

2. 光的应用

透镜：透明物质制成，至少有一个表面是球面的一部分，对光起折射作用。

透镜对光的作用：凸透镜对光起会聚作用；凹透镜对光起发散作用。

生活中的透镜：照相机、投影仪、放大镜。

近视的矫治——佩戴凹透镜；远视的矫治——佩戴凸透镜。

3. 光的色散

光谱现象：让一束白光射到玻璃棱镜上，光线经过棱镜折射以后就在另一侧面的白纸屏上形成一条彩色的光带，其颜色的排列是靠近棱镜顶角端是红色，靠近底边的一端是紫色，中间依次是橙黄绿蓝靛，这样的光带叫光谱。

在光照到物体上时，一部分光被物体反射，一部分光被物体吸收。透过的光决定透明物体的颜色，反射的光决定不透明物体的颜色。

二、声现象

1. **声音的产生：**一切正在发声的物体都在振动，振动停止则发声停止。

2. **声音的传播：**声音靠介质传播。传播速度：气体<液体<固体。真空不能传声。

音调	声音的高低。音调的高低由物体振动的快慢决定，频率用来表示物体振动的快慢，单位为赫兹 Hz。物体振动的频率和音调成正比。
响度	声音的强弱。响度与物体的振幅有关，单位是分贝 dB。振幅和响度成正比。
音色	反应声音特征的因素，不同发声体发出的声音，即使音调和响度相同，我们还是能够分辨它们。

第二节 气体

<table>
<tr><td>气体</td><td colspan="2">作用</td></tr>
<tr><td>甲烷</td><td colspan="2">天然气和沼气的主要成分就是甲烷。甲烷无毒，但有窒息作用。当其在空气中浓度达到 10%时，可使人窒息死亡。空气中天然气（甲烷）含量达到 5～15%时，遇着火源会发生爆炸。</td></tr>
<tr><td rowspan="2">一氧化碳</td><td colspan="2">人工煤气的主要成分。煤气中毒元凶——吸进肺里与血液中的血红蛋白结合，使人体缺少氧气而中毒。不溶或仅微溶于水，所以在煤灶上放水不能防止煤气中毒。一氧化碳无味，煤气的味道来自于加臭剂，泄漏时容易被发现。</td></tr>
<tr><td>民用燃气泄漏应对措施</td><td>关闭气源：立即关闭燃具开关、灶前阀门、及燃气表前阀门。
勿动电器：严禁触动任何室内电器开关，因为打开和关闭任何电器（如电灯、有线与无线电话、门铃等），都可能产生微小电火花，导致爆炸。
疏散人员：迅速疏散家人、邻居、阻止无关人员靠近。
打开门窗：让空气流通，以便燃气散发。
在未发生燃气泄漏的地方，电话报警。</td></tr>
<tr><td>二氧化碳</td><td colspan="2">不支持燃烧（用途：灭火），不能供给呼吸（为呼出气体的主要成分）；干冰（二氧化碳的固体形态）用于制冷和人工降雨（升华吸热；会引起温室效应，不是大气污染物。）</td></tr>
<tr><td>氧气</td><td colspan="2">供呼吸（如供潜水、医疗急救）；支持燃烧（如燃料燃烧、炼钢）燃烧条件：达到着火点；有助燃剂。灭火热水比冷水效果好。</td></tr>
<tr><td>氮气</td><td colspan="2">惰性保护气（化学性质不活泼）、重要原料（硝酸、化肥）、液氮冷冻。</td></tr>
<tr><td>稀有气体（惰性气体）</td><td colspan="2">指氦、氖、氩、氪、氙、氡等，反应性很低，但借助人工合成的方式可以和其他元素结合成化合物。可作为保护气、激光技术、电光源（通电发不同颜色的光，第一盏霓虹灯：氖灯）</td></tr>
</table>

真题精炼

1. 氢气是重要的工业燃料，下列关于氢气的说法正确的是（　　）

A. 氢气在氧气中燃烧发出明亮的红色火焰

B. 电解水生成氢气的过程是一个吸热过程

C. 人工降雨过程中通常使用氢气作催化剂

D. 氢气在自然界中含量很少，故为稀有气体

2. 下列哪一说法与热胀冷缩无关？（　　）

A. 夏天在架设电线时，不宜把电线绷得太紧

B. 往保温瓶灌开水时，不灌满比灌满更容易保温

C. 把刚煮熟的鸡蛋放到冷水中浸一下，更容易剥壳

D. 冬天往玻璃杯中倒开水，应先用少量开水预热杯子

3. 下列哪组气体对环境的负面影响最大？（　　）

A. 一氧化氮、二氧化硫　　B. 二氧化碳、水蒸气

C. 氢气、稀有气体　　D. 甲烷、氮气

4.

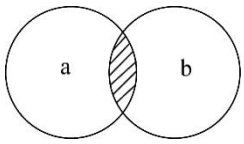

图中 a 表示地壳中含量最多的三种元素氧、硅、铝，b 表示人体内含量最多的三种元素。关于阴影部分代表的元素，下列说法错误的是（　　）

A. 在冶金工业中有广泛用途　　B. 其单质可以燃烧

C. 是碱类物质必不可少的元素　　D. 是大气中的一种重要元素

5. 关于成语或俗语所提示的声学、热学现象，下列表述错误的是（　　）

A. 长啸一声，山鸣谷应：声音在山谷之间发生多次反射，形成回声

B. 曲高和寡：频率越大，所发声音的音调越高，能跟着唱的人越少

C. 瑞雪兆丰年：雪覆盖在农作物上面，防止热传导和空气对流，起到保温作用

D. 弦外之音：声音在传播过程中，会发生衍射，所以有些声音我们听不到

6. 下列关于生活常识的表述，错误的是（　　）

A. 干冰是固体状态的二氧化碳，可用于人工降雨

B. 红黄绿能作为信号灯的颜色，是因为这三种颜色有波长优势

C. 海市蜃楼是由于特殊气象条件下大气发生剧烈的反射造成的

D. 烟草、面粉等有机粉尘聚焦的厂房容易发生爆炸事故

7. 下列俗语与对应的成语，二者本意所指属于同一物理现象的是（　　）

A. 宝剑锋从磨砺出——百炼成钢　　B. 酒香不怕巷子深——近朱者赤

C. 小小秤砣压千斤——举重若轻　　D. 近水楼台先得月——海市蜃楼

8. 吉林雾凇形成的条件是（　　）

A. 松花江江心常年不封冻，容易形成大量水蒸气

B. 松花湖作为人工湖泊处于十分独特的地理位置

C. 丰满水电站放出的暖水与冷空气间的相互作用

D. 松花江吉林市段河道变窄，水流湍急形成大雾

9. “舞动青春翅膀，谱写七彩人生。”所谓的“七彩”原意指“红、橙、黄、绿、蓝、靛、紫”七种颜色。下列镜体在阳光照射下能呈现七色光的是（　　）

A. 凸面镜　　B. 凹面镜

C. 平面镜　　D. 三棱镜

10. 在晴朗的夜晚，偶尔抬头仰望星空，我们可能发现星星在“眨眼睛”，星星“眨眼睛”的原因是（　　）

A. 星星在不同时刻释放的能量不同

B. 亮度不同的星星发射的光线相互影响的结果

C. 人们的眼睛要不停地眨，所以看起来星星是在眨眼睛了

D. 星星发射的光线穿过大气层时产生折射的结果

巡天文 游地理

第一节 中国地理

考点精讲

一、三大阶梯及分界线

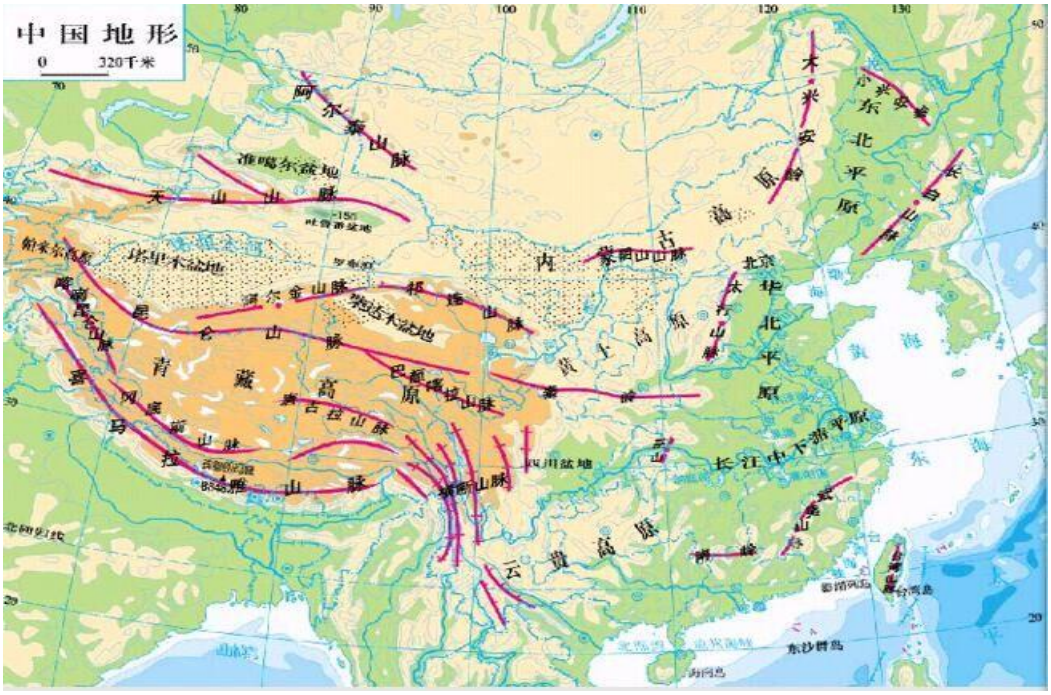

一级阶梯：青藏高原，柴达木盆地

一二阶梯分界线：昆仑山——祁连山——横断山

二级阶梯：内蒙古高原，黄土高原，云贵高原，塔里木盆地，准噶尔盆地，四川盆地

二三阶梯分界线：大兴安岭——太行山——巫山——雪峰山

三级阶梯：东北平原，华北平原，长江中下游平原，东南丘陵

二、河流湖泊

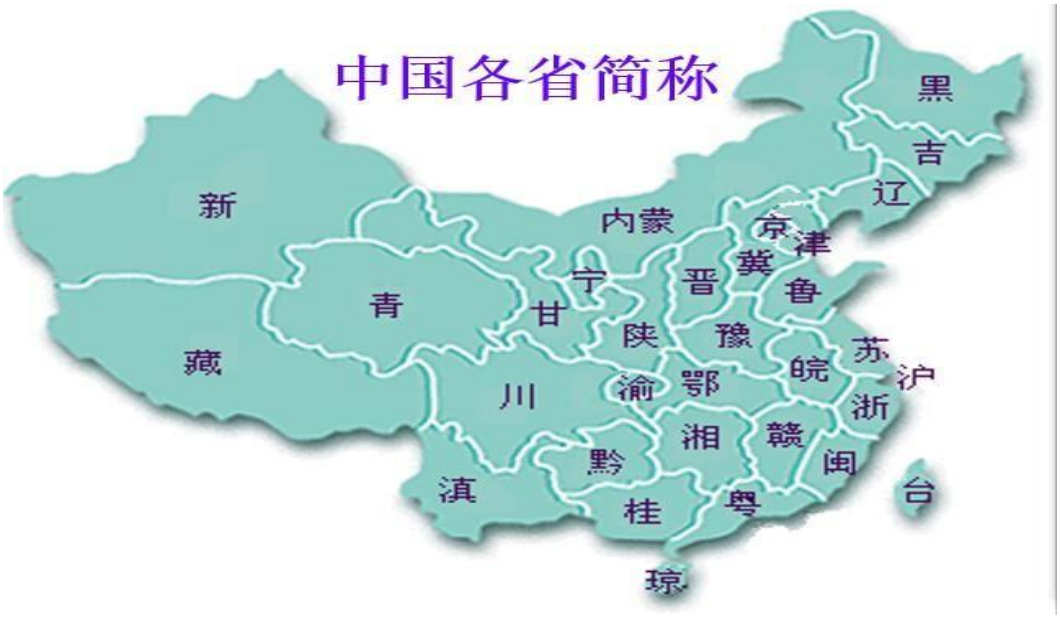

（一）主要河流

1. 长江：世界第三，亚洲第一，流经青、川、藏、滇、渝、鄂、湘、赣、皖、苏、沪 11 个省级行政区，注入东海；流经青藏高原、云贵高原、长江中下游平原三大地形区；流域面积最大的支流是嘉陵江。支流汉江上的丹江口水库为南水北调中线的水源地，三峡水电站是世界上最大的水电站。

2. 黄河：世界第五，亚洲第二，流经青、川、甘、宁、蒙、陕、晋、豫、鲁 9 个省级行政区，注入渤海；流经地形区：青藏高原、内蒙古高原、黄土高原、华北平原；中下游河床高于两岸，形成”悬河”。

（二）主要湖泊

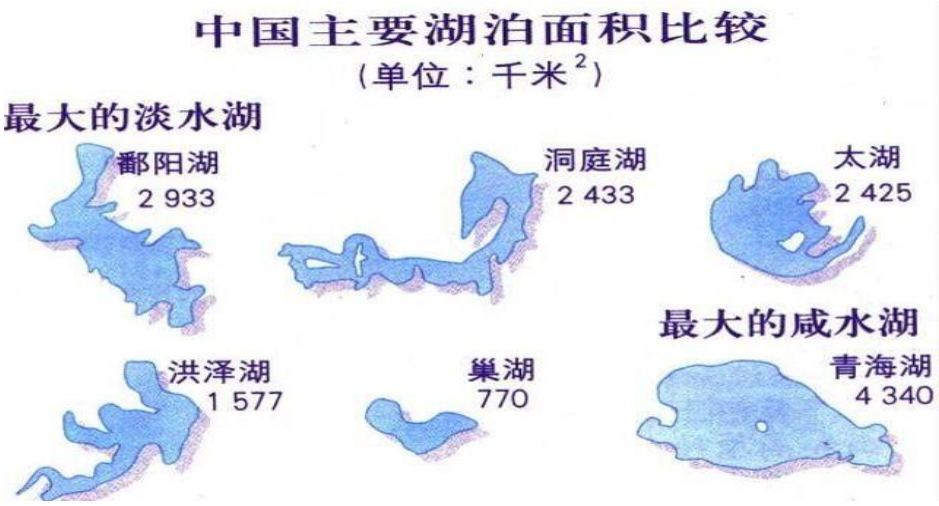

1.五大淡水湖：江西鄱阳湖、湖南洞庭湖、江苏太湖、江苏洪泽湖、安徽巢湖。

2.湖泊之最：最大咸水湖：青海湖（青海）；海拔最高湖泊：纳木错（西藏）；海拔最低湖泊：艾丁湖（新疆吐鲁番）；最长湖泊：班公错（西藏日土县）；最深湖泊：长白山天池（吉林）；矿化度最高：察尔汉盐湖（青海柴达木）；最小的湖（世界最小）：辽宁本溪湖。

3.**五湖四海：**

五湖：彭蠡（即鄱阳湖）、洞庭湖、巢湖、太湖、鉴湖（鉴湖到了清代被洪泽湖代替）

四海：从南向北依次是南海、东海、黄海、渤海。

三、中国名山

1.五岳：

东岳泰山：山东泰安，自然与文化双遗产。五岳之首，天下第一山。

西岳华山：陕西华阴，自古华山一条路。

南岳衡山：湖南衡阳，五岳独秀。

北岳恒山：山西浑源，著名景点悬空寺。

中岳嵩山：河南登封，天下第一名刹少林寺。

2.三山：

1.黄山：安徽黄山，我国第一个文化、自然双遗产，中华第一奇山，是世界地质公园。“五岳归来不看山，黄山归来不看岳。”——徐霞客

黄山四绝：奇松、怪石、云海、温泉。

2.庐山：江西九江，“匡庐奇秀甲天下”，世界文化遗产。

3.雁荡山：浙江乐清，“东南第一山”。

真题精炼

1.泰山在我国传统文化中具有特殊的意义，下列对泰山相关描述错误的是（　　）

A.“泰斗”，即“泰山北斗”，指在德行或事业方面为大家所敬仰的人

B.泰山位于山东省中部，又名“岱宗”“东岳”等，被誉为“五岳之首”

C.“会当凌绝顶，一览众山小”是唐代诗人杜牧咏泰山的名句

D.在古代人们常用“老泰山”尊称岳父

2.我国海域广阔，有四大海域，从南到北排列依次为（　　）

A.南海、黄海、渤海、东海　　B.南海、黄海、东海、渤海

C.南海、东海、黄海、渤海　　D.南海、东海、渤海、黄海

3.京沪铁路没有经过下列哪一名胜所在省份？（　　）

A.景德镇古窑民俗博览区　　B.蓬莱阁风景区

C.承德避暑山庄　　D.黄山风景区

4.下列诗句与描写的景点对应正确的是（　　）

A.会当凌绝顶，一览众山小——安徽黄山

B.水光潋滟晴方好，山色空蒙雨亦奇——杭州西湖

C.二十四桥明月夜，玉人何处教吹箫——北京昆明湖

D.飞流直下三千尺，疑是银河落九天——贵州黄果树瀑布

5.我国山脉众多，给自然与人文地理环境带来深刻影响。对此，下列说法错误的是（　　）

A.秦岭山脉是我国南北方的重要地理分界线

B.祁连山脉融雪是河西走廊绿洲农业的主要水源

C.喜马拉雅山脉是世界上最年轻最高大的山脉

D.阴山山脉是传统上重要的农业与林业的分界

明经济 晓管理

第一节 常用经济学名词

考点精讲

GDP：指一个国家或地区范围内反映所有常住单位生产活动成果的指标。

一般构成：消费、私人投资、政府支出和净出口额

GNP：指一个国家所有国民在一定时期内新生产的产品和服务价值的总和。

社会总产值：它是反映一个国家或地区在一定时期内物质生产总成果的重要指标，社会总产值只包括物质生产部门。

国民收入：指物质生产部门劳动者在一定时期所创造的价值。

社会总产值—物质消耗=国民收入（净产值）

CPI：消费者物价指数，是反映居民生活必需品零售价格变化趋势的指标，通常作为观察通货膨胀水平的重要指标。

采取指数商品加权平均的方式算出，是一个相对值。一般说来当 CPI>3%的增幅时，是通货膨胀；当 CPI>5%的增幅时，是严重的通货膨胀。

PPI：生产者物价指数，主要的目的在衡量各种商品在不同的生产阶段的价格变化情形。

原料↓→成本↓→成品价格↓

根据价格传导规律，PPI 对 CPI 有一定的影响。PPI 反映生产环节价格水平，CPI 反映消费环节的价格水平。

基尼系数：国际上用来综合考察居民内部收入分配差异状况的一个重要分析指标。

基尼系数最大为“1”，最小等于“0”；通常把 0.4 作为收入分配差距的“警戒线”。

恩格尔系数：是食品支出总额占个人消费支出总额的比重，是表示生活水平高低的一个指标。其计算公式如下：

$$恩格尔系数=\frac{食物支出金额}{总支出金额}\times 100\%$$

赤字：多用于财政，意为亏本。在我国，财政收支是通过国家预算平衡的，财政赤字通常表现为预算执行结果支大于收的差额，故亦称预算赤字。

赤字率：衡量财政风险的一个重要指标，赤字率表示的是一定时期内财政赤字额与同期国民生产总值之间的比例关系。

替代品：指能带给消费者近似满足度的几种商品间具有能够相互替代的性质。

互补品：指两种商品必须互相配合，才能共同满足消费者的同一种需要，即两种商品之间存在着某种消费依存关系。

边际成本：增加一单位的产量随即而产生的成本增加量即称为边际成本。这个概念表明每一单位的产品的成本与总产品量有关。随着产量的增加，边际成本会先减少，后增加。

机会成本：是指当把一定的经济资源用于生产某种产品时放弃的另一些产品生产上最大的收益。

沉没成本：是指由于过去的决策已经发生了的，而不能由现在或将来的任何决策改变的成本。沉没成本常用来和可变成本作比较，可变成本可以被改变，而沉没成本则不能被改变。沉没成本中通常既包括机器设备等固定成本，也包括原材料、零部件等变动成本。

可变成本：又称变动成本，是指在总成本中随产量的变化而变动的成本项目，主要是原材料、燃料、动力等生产要素的价值，当一定期间的产量增大时，原材料，燃料，动力的消耗会按比例相应增多，所发生的成本也会按比例增大，故称为可变成本。可变成本等于总成本减固定成本。

固定成本：（又称固定费用）相对于变动成本，是指成本总额在一定时期和一定业务量范围内，不受业务量增减变动影响而能保持不变的成本。

真题精炼

1 下列俗语描述的现象与经济学名词对应错误的是（　　）

A. 覆水难收——机会成本

B. 一山不容二虎——完全垄断

C. 入芝兰之室，久而不闻其香——边际效用递减

D. 城门失火，殃及池鱼——负外部效应

2. 在全部经济活动所创造的产值当中，20 世纪 70 年代主要发达国家的服务

业的产值贡献达到或超过全部产值的一半左右，到世纪之交的时候，已经占到将近三分之二的比重。这段话表明在发达国家（　　）

A.经济活动的大部分内容是在提供服务

B.服务业是国民经济的基础

C.服务业有可能成为人类经济活动的全部

D.工农业产值均在下降

3.2015 年 4 月，我国多家政策性银行改革方案获国务院批复同意，这标志着我国政策性金融机构改革取得了重大突破和实质性进展。下列选项中，属于我国政策性银行的是（　　）

A.中国人民银行　　B.中国银行

C.中国进出口银行　　D.农村信用社

4.下列对经济概念的理解，不正确的是（　　）

A.恩格尔系数的降低，反映了人们生活水平的提高

B.利率水平的变化与国外资金的流入流出具有相关性

C.国内生产总值又称 GDP，是衡量我国经济状况的经济指标之一

D.一个城市要提高 GDP 的增长速度，就必须发展工业，招商引资

5.通常所说的“五险一金”，包括养老保险、医疗保险、失业保险、工伤保险、生育保险和住房公积金。其内容可能因不同地区、不同工作条件和不同的工作内容而有所不同。但除（　　）之外，其他的几项都是国家法定的。

A.养老保险和失业保险　　B.医疗保险

C.住房公积金　　D.工伤保险和生育保险

6.以下衡量经济社会发展的重要指标，解释错误的是（　　）

A.国内生产总值是在一国范围内生产的最终产品的价值，是一个地域概念

B.国民生产总值中有一部分是本国拥有的生产要素在国外生产的最终产品价值

C.国民收入不计算中间产品价值，也不包括固定资产折旧价值，而只计算净产值

D.社会总产值既计算物质生产部门的劳动成果，也计算非物质生产部门的劳动成果

7.朋友见面打招呼，过去是“吃饭了吗”，如今流行“搬新家了吗”“旅游了吗”“进修了吗”。这种现象可以反映出（　　）

A.恩格尔系数时小时大　　B.恩格尔系数变小

C.恩格尔系数不变　　D.恩格尔系数变大

8.近年来，我国多地出现冬季因雨雪天气导致蔬菜价格明显上涨的情况。另有报道显示，我国目前蔬菜流通环节的成本要占到菜价的60%，有的甚至占到了90%。这表明（　　）

A.气候因素通过供求关系对商品价格产生影响

B.蔬菜价格的高低在一定程度上受制于流通成本

C.提高生产蔬菜的劳动生产率可抑制其价格上涨

D.新鲜蔬菜的价格不受生产蔬菜劳动时间的影响

9.以下有关经济指标的说法正确的是（　　）

A.恩格尔系数越大，说明一个家庭越富裕

B.CPI指数越大，表明居民的就业率越高

C.货币供应量越大，说明居民的消费水平越高

D.基尼系数的数值越接近0，表明收入分配越公平

10.2013年我国城乡低保标准分别提高13.1%和17.7%，企业退休人员基本养老金水平提高10%，这体现的是（　　）

A.初次分配兼顾效率和公平

B.再分配更加注重公平

C.劳动报酬增长和劳动生产率提高同步

D.提高劳动报酬在初次分配中的比重

第二节　常用管理学定律

考点精讲

1. 彼得原理

在一个等级制度中，每个职工趋向于上升到他所不能胜任的地位。

每一个职位最终都将被一个不能胜任其工作的职工所占据。层级组织的工作任务多半是由尚未达到不胜任阶层的员工完成的。

至于如何加速提升到这个高地，有两种方法。其一，是上面的“拉动”，即依靠裙带关系和熟人等从上面拉；其二，是自我的“推动”，即自我训练和进步等，而前者是被普遍采用的。

2. 海恩法则

每一起严重事故的背后，必然有 29 次轻微事故和 300 起未遂先兆以及 1000 起事故隐患。法则强调两点：一是事故的发生是量的积累的结果；二是再好的技术，再完美的规章，在实际操作层面，也无法取代人自身的素质和责任心。

3. 帕金森定律

帕金森定律阐述了机构人员膨胀的原因及后果：一个不称职的官员，可能有三条出路。第一是申请退职，把位子让给能干的人；第二是让一位能干的人来协助自己工作；第三是任用两个水平比自己更低的人当助手。这第一条路是万万走不得的，因为那样会丧失许多权力；第二条路也不能走，因为那个能干的人会成为自己的对手；看来只有第三条路最适宜。于是，两个平庸的助手分担了他的工作，他自己则高高在上发号施令。两个助手既无能，也就上行下效，再为自己找两个无能的助手。如此类推，就形成了一个机构臃肿、人浮于事、相互扯皮、效率低下的领导体系。在行政管理中，行政机构会不断增多，行政人员会不断膨胀，每个人都很忙，但组织效率越来越低下。

4. 墨菲定律

如果做某项工作有多种方法，而其中有一种方法将导致事故，那么一定有人会按这种方法去做。

墨菲定律根本内容是：如果事情有变坏的可能，不管这种可能性有多小，它总会发生。

5. 手表定律

对同一个人或同一个组织不能同时采用两种不同的方法，不能同时设置两个不同的目标，甚至每一个人不能由两个人来同时指挥，否则将使这个企业或者个人无所适从。

6. 破窗理论

破窗理论：一个房子如果窗户破了，没有人去修补，隔不久，其它的窗户也会莫名其妙地被人打破；一面墙，如果出现一些涂鸦没有被清洗掉，很快的，墙上就布满了乱七八糟、不堪入目的东西；一个很干净的地方，人们不好意思丢垃圾，但是一旦地上有垃圾出现之后，人就会毫不犹疑地随便扔垃圾，丝毫不觉羞愧。

7. 鳄鱼法则

当你发现自己的交易背离了市场的方向，必须立即止损，不得有任何延误，不得存有任何侥幸。

8. 羊群效应

“羊群效应”就是比喻人都有一种从众心理，从众心理很容易导致盲从，而盲从往往会陷入骗局或遭到失败。

9. 鸟笼逻辑

人们绝大部分的时候是采取惯性思维。在生活和工作中培养逻辑思维很重要。

10. 晕轮效应

对一个人进行评价时，往往会因对他的某一品质特征的强烈、清晰的感知，而掩盖了其他方面的品质。又叫“光环效应”。

11. 皮格马利翁效应

皮格马利翁效应又称“期待效应”、“毕马龙效应”、“比马龙效应”。指的是：对一个人传递积极的期望，就会使他进步得更快，发展得更好。反之，向一个人传递消极的期望则会使人自暴自弃，放弃努力。

12. 蘑菇效应

一个刚参加工作的人总是先做一些不起眼的事情，而且没有能够受到重视。当他默默无闻地工作一段时间后，如果工作出色就逐渐被人关注并得到重用；如果工作不出色就逐渐被边缘化，甚至被人遗忘。

13. 踢猫效应

在心理学上，“踢猫效应”描绘的是一种典型的坏情绪的传染。人的不满情绪和糟糕

的心情，一般会随着社会关系链条依次传递，由地位高的传向地位低的，由强者传向弱者，无处发泄的最弱小的便成了最终的牺牲品。其实，这是一种心理疾病的传染。

真题精炼

1.人本管理原理的思想基础是认为人是（　　）

A.“经济人”　　B.“社会人”

C.“复杂人”　　D.“行政人”

2.魏征的《谏太宗十思疏》中提到：“简能而任之，择善而从之，则智者尽其谋，勇者竭其力，仁者播其惠，信者效其忠。”这句话体现了管理中需要重视（　　）

A.人尽其才，才尽其用　　B.人力资源培训和开发

C.各司其职，各行其是　　D.尺有所短，寸有所长

思马哲 悟真理

第一节　辩证法

考点精讲

两个观点——世界是普遍联系的、世界是永恒发展的（辩证法的总特征）

三大规律——质量互变规律、否定之否定规律、对立统一规律（重点学习三大规律）

五对范畴——原因与结果、必然与偶然、可能与现实、本质与现象、内容与形式。

一、两大观点——辩证法总特征

（一）世界的普遍联系

1．联系的概念：

联系指的是事物之间以及事物内部诸要素之间的相互影响、相互制约、相互作用。

事物与事物之间，即外部联系；事物内部要素之间，即内部联系

2．联系的特点：

（1）客观性：事物本身所固有的客观现象

事物的联系是事物本身所固有的，不是主观臆想的，世界上没有孤立存在的事物，每一种事物都是和其他事物联系着而存在的，这是一切事物的客观本性。

（2）普遍性：时时有联系，事事有联系

事物联系的普遍性有三层含义：第一，任何事物内部的不同部分和要素是相互联系的，也就是说，任何事物都具有内在的结构性；第二，任何事物都不能孤立存在，都同其他事物处于一定的相互联系之中；第三，整个世界是相互联系的统一整体。

（3）多样性：形式是多样的

（4）条件性：联系的形成需要一定的条件。

（二）世界的永恒发展

1．发展

（1）概念：发展是前进的上升的运动

（2）实质：新事物的产生和旧事物的灭亡

（3）发展与变化的关系：发展是上升的前进的运动，变化不一定是上升的前进的。所

以发展一定是变化，变化不一定是发展。发展和变化是个性和共性的关系。

2.发展观点的方法论意义：坚持用发展的眼光去看待问题。

（1）要把事物如实地看成一个变化发展的过程

（2）要坚持与时俱进，培养创新精神，促进新事物的成长

1.纪录片《舌尖上的中国》不光获得满意的收视率，还引发了美食连锁效应，带旺了美食图书、烹饪器具、土特产等相关销售。这体现的哲理有(　　)。

A.价值评价具有主体性

B.矛盾的普遍性寓于特殊性之中

C.精神产品离不开物质载体

D.事物是普遍联系的

2.从哲学上看，下列对“发展”理解正确的是(　　)

①事物性质和状态的改变是发展②事物量变到一定程度的结果就是发展③新事物的产生和旧事物的灭亡就是发展④事物前进性和上升性的变化趋向才是发展

A.③④　　B.②③④　　C.①③④　　D.①②③④

3.“地球不是我们从父辈那里继承来的，而是我们从后代那儿借来的”，这句话体现的辩证法原理是(　　)

A.要用联系和发展的观点分析和处理问题

B.要重视量变，积极促成质变

C.要充分发挥认识对实践的指导作用

D.要坚持矛盾普遍性和特殊性的统一

二、三大规律

（一）质量互变的规律——揭示了事物发展的形式和状态

1．质、量和度

质：一事物成为它自身而区别于其他事物内在规定性。

量：量是事物的规模、程度、速度等可以用数量表示的规定性

度：事物保持其质的量的限度或数量界限。

2.量变、质变及其辩证关系

（1）量变——事物数量的增减或场所的变更，事物功能发生的变异是一种逐渐的、不

显著的变化。质变——事物根本性质的变化，是渐进过程的中断。

（2）量变和质变是相互转化、相互渗透的辩证关系。

①量变是质变的必要准备，质变是量变的必然结果；

②总的量变中有部分质变，质变中有量变的特征。

③事物的发展总是由量变到质变，在新质的基础上又开始新的量变和新的质变，如此循环往复、相互交替、以至无穷。

事物的变化是否超出度的范围，是区分量变和质变的根本标志。

3．方法论意义：

(1)积极做好量的积累，创造条件，促使事物向好的方向转化。不能急于求成，拔苗助长。

(2)防微杜渐

(3)坚持适度原则，即注意分寸，掌握火候，划清界限，防止过犹不及

真题精炼

1.俗话说“不积跬步，无以至千里；不积细流，无以成江河。”这句话说明：(　　)

A.质变和量变是相互渗透的　　B.量变在事物的发展中是不起作用的

C.质变是由量变引起的　　D.量变是由质变引起的

2.实际工作生活中，凡事注意分寸，坚持适度原则，防止“过”与“不及”，这在哲学上是(　　)。

A.内外因辩证关系原理　　B.量变和质变的辩证关系原理

C.现象和本质的辩证关系原理　　D.理论和实践的辩证关系原理

3. 航空界有个关于飞行安全的“海恩法则”：每一起严重事故的背后，必然有 3.29 次轻微事故和 300 起未遂先兆及 1000 起事故隐患。“海恩法则”启示我们：(　　)

A.规律是客观的，我们要善于发现和利用规律

B.量变是质变的前提，质变是量变的必然结果

C.矛盾是普遍的、客观的

D.只要注意防范，事故是可以避免的

（二）否定之否定规律——揭示事物发展的方向和道路

1.肯定、否定

肯定：事物中维持其存在的方面，即肯定这一事物为它自身的方面。

否定：事物中促使它灭亡的方面，即促使它转化为其他事物的方面。

2.辩证的否定观

(1)辩证的否定是包含肯定的否定。

(2)辩证的否定是事物的自我否定，是事物自身肯定因素和否定因素矛盾运动的必然结果。

(3)辩证的否定是“扬弃”。“扬弃”就是既克服又保留：克服旧事物中的消极因素，保留它的积极因素。

（4）辩证的否定观既是发展的环节又是联系的环节。

3.否定之否定：（事物发展的完整过程：肯定——否定——否定之否定）

（1）否定之否定的实质是对立面的统一，体现了事物自己运动的深刻内容，包括两次否定：即对肯定的否定、对否定的否定，三个阶段：即肯定阶段、否定阶段、否定之否定阶段。

（2）否定之否定规律揭示了事物发展是前进性和曲折性的统一：

4.方法论

（1）反对肯定一切和否定一切的形而上学否定观。

命题：是就是，不是就不是，除此之外，都是鬼话。

（2）对一切事物采取科学分析的态度。

（3）把握事物发展的总趋势，正确对待前进和曲折。

（4）要具体分析事物的发展过程，合理地运用否定之否定规律。

真题精炼

1.人们常说“前途是光明的，道路是曲折的”，这句话体现了最主要的辩证原理是(　　)。

A.世界是永恒发展的原理

B.事物是普遍联系的原理

C.质量互变规律原理

D.否定之否定规律原理

2.“从一个较长的历史时期来说，改革会使人人受益”，但“改革不是一首田园诗它伴随

着眼泪和痛苦”。这两句话包含的哲学道理主要是(　　)。

A.量变是质变的前提和必要准备，质变是量变的必然结果

B.事物的发展是前进性和曲折性的统一

C.矛盾的主要方面规定事物的性质

D.矛盾双方在一定条件下相互转化

（三）对立统一规律——揭示了事物发展的源泉和动力

对立统一规律是唯物辩证法的实质和核心，揭示了普遍联系的根本内容和事物发展的内在动力。是区分辩证法和形而上学的分水岭，是事物发展的根本规律。

1.矛盾的同一性和斗争性---矛盾的两个基本属性

（1）同一性是指矛盾双方之间相互联系、相互吸引的性质和趋势，是相对的、有条件的。对立双方在一定条件下相互转化。

（2）斗争性是指矛盾双方之间相互分离、相互排斥的性质和趋势，是绝对的、无条件的。

2．内外因辩证关系原理

（1）含义：内因指事物的内部矛盾，外因指事物与其他事物之间的外部矛盾。

（2）关系：矛盾推动事物的发展，说明事物发展的根本原因不在事物的外部，而在事物内部的矛盾性。**内因是事物发展的根本原因，是变化的根据；外因是事物发展的第二位的原因，是变化的条件，外因通过内因而起作用。**

3．矛盾的普遍性和特殊性的辩证关系原理

矛盾的普遍性和特殊性的辩证关系原理	矛盾的普遍性	是指矛盾存在于一切事物的发展过程中，每一事物的发展过程中存在着自始至终的矛盾运动，即所谓矛盾无处不在、无时不有。
	矛盾的特殊性	是指具体事物在其运动中的矛盾及每一矛盾的各个方面都有其特点。
	方法论	“具体问题具体分析”，任何具体事物都是矛盾的普遍性和特殊性的统一。

4.矛盾的不平衡性原理

（1）主要矛盾和次要矛盾的关系及其意义

主要矛盾是处于支配地位起决定作用的矛盾，次要矛盾是处于从属地位，不起决定作用的

矛盾。

（2）矛盾的主要方面和次要方面的关系及其意义

矛盾的主要方面是处于支配地位起主导作用的方面，次要方面是处于被支配地位不起主导作用的方面。（次要方面也叫非主要方面）

（3）两点论和重点论的辨证关系

①两点论是既要看到主要矛盾，又要看到次要矛盾，既要看到矛盾的主要方面，又不忽视次要方面，反对只顾一方，忽视另一方的形而上学一点论。

②重点论是必须分清主次，着重抓住主要矛盾和矛盾的主要方面，反对不分主次的形而上学均衡论。

③方法论：坚持两点论反对一点论，坚持重点论反对均衡论；坚持两点论中的重点论，重点论以两点论为前提。

辩证法	事物是普遍联系的	用联系的观点看问题	蝴蝶效应；近朱者赤
	事物是不断发展的，发展是前进性和曲折性的统一	前途是光明的，道路是曲折的，用发展的观点看问题	士别三日，当刮目相看；长风破浪会有时，直挂云帆济沧海
	内因是事物变化发展的根据，外因是条件	坚持内外因相结合的观点	师傅领进门，修行在个人
	量变是质变的必要准备，质变是量变的必然结果	坚持适度原则；重视量的积累；防微杜渐	千里之行始于足下；千里之堤溃于蚁穴
	对立统一规律	坚持一分为二，反对一点论	月满则亏，居安思危
	矛盾的特殊性	坚持具体问题具体分析	因材施教，对症下药
	矛盾的普遍性与特殊性	共性与个性、一般与个别	水果与苹果；鲜花与玫瑰
	主次矛盾、矛盾主次方面辩证关系原理	坚持两点论与重点论的统一，反对均衡论与一点论	射人先射马，擒贼先擒王

真题精炼

1.唯物辩证法的实质和核心是(　　)

A．对立统一规律　　B．质量互变规律

C．否定之否定规律　　D．联系和发展的观点

2.【多选】乱生于治，怯生于勇，强生于弱”与下列(　　)揭示的原理相同。

A.失之东隅，收之桑榆　　B.塞翁失马，焉知非福

C.不见高山，不显平川　　D.灯不拨不亮，理不辩不明

3．马克思主义唯物辩证法认为，事物发展的根本规律是(　　)

A.物质决定意识，意识反作用于物质的规律

B.对立统一规律

C.质量互变规律

D.生产力决定生产关系，经济基础决定上层建筑的规律

4.下列包含辩证法观点的有(　　)

①失败是成功之母②金无足赤，人无完人③刻舟求剑④居安思危

A.①②③　　B.①③④　　C.②③④　　D.①②④

5.下列词语最能体现矛盾同一性原理的是：(　　)

A.居安思危　　B.未雨绸缪

C.厚积薄发　　D.鹤立鸡群

6.“物必先腐，而后虫生”所体现的哲理是(　　)

A.必然性与偶然性的辩证关系　　B.内因与外因的辩证关系

C.可能性与现实性的辩证关系　　D.现象与本质的辩证关系

7.“灭六国者，六国也，非秦也；族秦者，秦也，非天下也。”包含的哲理是(　　)

A．矛盾的斗争性　　B．事物是变化发展的

C．新事物一定要代替旧事物　　D．内因是事物变化发展的根据

8．公孙龙的“白马非马”之说的错误在于它割裂了(　　)

A.矛盾的普遍性和特殊性的关系　　B.矛盾的同一性和斗争性的关系

C.主要矛盾与非主要矛盾的关系　　D.矛盾的主要方面和次要方面的关系

9.在我国地质矿产勘查开发中，加强国内地质找矿工作的同时，要鼓励到国外找矿，重点开拓西部地区的同时，也不能放松东部地区和中部地区的地质找矿工作，上述观点主要体现的哲理是：(　　)

A.矛盾具有普遍性　　B.矛盾具有特殊性

C.“两点论”与“重点论”相结合　　D.要抓关键、看主流

10.我国把增强自主创新能力作为发展科学技术的战略基点。其哲学依据是(　　)

A．意识决定物质　　B．量变是质变的必然结果

C．内因是事物发展的根据　　D．外因是事物发展的决定因素

发公文 守规则

第一节　公文文种与分类

考点精讲

一、公文种类

2012 年 4 月 16 日，中共中央办公厅、国务院办公厅《党政机关公文处理工作条例》第八条，公文种类主要有：

（一）**决议**。适用于会议讨论通过的重大决策事项，如《中国共产党第十八次全国代表大会关于十七届中央委员会报告的决议》。

（二）**决定**。适用于对重要事项作出决策和部署、奖惩有关单位和人员、变更或者撤销下级机关不适当的决定事项，如《中共中央关于深化文化体制改革推动社会主义文化大发展大繁荣若干重大问题的决定》。

（三）**命令（令）**适用于公布行政法规和规章、宣布施行重大强制性措施、批准授予和晋升衔级、嘉奖有关单位和人员，如财政部颁发命令公布《事业单位会计准则》。

（四）**公报**。适用于公布重要决定或者重大事项，如《中国共产党第十八届中央委员会第一次全体会议公报》。

（五）**公告**。适用于向国内外宣布重要事项或者法定事项，如我国在东海举行军事演习要向国内外发布公告。

（六）**通告**。适用于在一定范围内公布应当遵守或者周知的事项，如《XX 电力工业局关于使用定期借记业务结算方式的通告》。

（七）**意见**。适用于对重要问题提出见解和处理办法，如《教育部　中央编办　财政部　人力资源社会保障部关于加强幼儿园教师队伍建设的意见》。

（八）**通知**。适用于发布、传达要求下级机关执行和有关单位周知或者执行的事项，**批转、转发公文，**如《财政部　教育部关于切实加强义务教育经费管理的紧急通知》。

（九）**通报**。适用于表彰先进、批评错误、传达重要精神和告知重要情况，如《广西壮族自治区人民政府关于柳州市壶东大桥特大交通事故的通报》。

（十）**报告**。适用于向上级机关汇报工作、反映情况，回复上级机关的询问，如《定

远县 2014 年度依法行政工作报告》。

（十一）**请示**。适用于向上级机关请求指示、批准，如《公安部关于将 12 月 2 日设立为“全国交通安全日”的请示》。

（十二）**批复**。适用于答复下级机关请示，如《国务院关于同意设立“全国交通安全日”的批复》。

（十三）**议案**。适用于各级人民政府按照法律程序向同级人民代表大会或者人民代表大会常务委员会提请审议事项，如《国务院关于提请审议<中华人民共和国劳动法（草案）>的议案》。

（十四）**函**。适用于不相隶属机关之间商洽工作、询问和答复问题、请求批准和答复审批事项，如《卫生部关于商请做好蜂胶产品监督管理工作的函》。

（十五）**纪要**。适用于记载会议主要情况和议定事项，如《关于落实省委领导同志批示保护省级文物七级浮屠塔问题的会议纪要》。

二、公文的分类

1. 按照公文的内容分类

规范性公文	规定、条例、章程、办法、细则等
指令性公文	命令、决定等
指导性公文	批复、意见等
知照性公文	通知、通报、公报等
公布性公文	公告、通告等
商洽性公文	函等
报请性公文	请示、报告等
记录性公文	纪要等

2. 照公文形成和作用的公务活动领域分类

通用公文	通知、通告、通报、请示、报告等
专用公文	照会、条约、判决书、搜捕令等
事务公文	简报、章程、守则、便函、工作要点、调查报告、倡议书、证明、讣告

3. 按照公文的行文方向分类

下行文	决议、决定、命令、公报、公告、通告、通知、通报、批复
上行文	报告、请示
平行文	函
行文方向不限	意见

4. 按照是否由法律规定为党政机关的公文分类

法定公文	决定、决议、命令、公告、公报、通告、通报等 15 种
事务性公文	简报、海报、开幕词、闭幕词、倡议书、启事等

5. 按照公文内容涉及国家秘密的程度和阅读范围分类

普通文件	对外公开、限国内公开、内部使用
秘密文件	秘密、机密、绝密

6. 按照公文处理时限的要求分类

平件	是指可以按正常速度形成、运转和办理的公文。但常规公文也要及时办理。
加急	一般也是涉及重要工作需要急速形成、运转和办理的公文。
特急	是指事关重大而又十分紧急，要求以最快的速度形成、运转和办理的公文。

7. 按照公文的行文方式分类

逐级行文	即只对直属上一级机关或下一级机关制发公文，如果需要，再由上一级或下一级机关转发。
越级行文	指下级机关越过自己的直接领导机关向更高的上级领导机关甚至中央或上级机关直接的行文。
多级行文	为加快公文传递，在必要时可采取同时向若干层级的上级机关或下级机关制发公文，包括直达基层组织和向人民群众公布。
直接行文	同级或其他不相隶属的机关之间相互行文时采用。行文不受系统归属与级别层次的制约。

真题精炼

1.2019 年 1 月 1 日，中共中央、国务院发布了《关于 2019 年促进农业稳定发展农民持续增收的若干意见》。为贯彻落实这一文件精神，具体部署有关工作，××市人民政府决定于 2019 年 1 月 16 日发文召开各县（市、区）政府一把手和主管农业领导参加的农村工作会议。这份公文属于（　　）

A．上行文　　B．下行文

C．平行文　　D．通行文

2.王×是某机关党委办公室主任。一天，办公室收到来自下级机关××局党委的一份文件，内容是××局党委关于成立一个专家咨询委员会的打算。王×在该文件眉首写了“请领导办公会议讨论决定”字样。一周后，该机关领导经过研究，同意××局党委的意见，让办公室给××局党委一个答复。××局党委收到答复后不久，又发来一份文件，将专家咨询委员会的组成人员名单报告上来。王×根据领导的决定，再次给××局党委答复表示同意。根据党的机关公文工作规程，回答下列问题：

（1）××局党委第二次发文报告专家咨询委员会组成人员名单，文种应该是（　　）

A．报告　　B．请示　　C．意见　　D．函

3.下列公文中唯一的平行文是（　　）

A．函　　B．请示　　C．报告　　D．通知

4.用于在一定范围内公布应当遵守或周知的事项公文是（　　）

A．通知　　B.通报　　C．通告　　D．公告

5.市财政局就本市港务局所问关于“速遣费”收入应否征收工商税问题的答复，应使用的文种是（　　）

A.批复　　B.指示　　C.函　　D.决定

6.从行文方向看，（　　）即可下行，也可上行和平行。

A.通知　　B.公告　　C.意见　　D.报告

7.公文如有附件，应当注明(　　)

A.附件的依据　　B.附件的内容

C.附件的顺序和名称　　D.附件的发放范围