展鸿教育
ZHANHONG EDUCATION

展鸿教育

职测模拟卷

扫描添加陈老师微信

领取海量电子资料

展鸿事业单位招聘笔试试卷

《职业能力倾向测验》模拟卷（三）

说　明

这项测验共有五个部分，100 道题，时限 90 分钟。各部分不分别计时，但都给出了参考时限，供你参考以分配时间。

请在题本和答题卡上严格按照要求填写自己的姓名、涂写准考证号。

请仔细阅读下面的注意事项，这对你获得成功非常重要。

1. 题目应在答题卡上作答，在这份题本上作答无效。

2. 你可以在此题本的空隙处打草稿。

3. 监考人员宣布考试开始后，你才可以开始答题。

4. 监考人员宣布考试结束时，你应立即放下铅笔，停止答题。

5. 考试结束后，当你将题本、答题卡交给监考人员时，请让监考人员在你的准考证上签名，以证明你确已将题本和答题卡交给监考人员。否则，若题本、答题卡遗失，由你承担责任。监考人员签名后，你才可离开考场。

6. 在这项测验中，可能有一些试题是很容易的，但任何人都很难在规定的时间内答对所有的题目。因此你不要在一道题上思考时间太久，遇到不会答的题目，可先跳过去，待答完了那些容易的题目后，

如果有时间再去思考，否则，你可能没有时间去答后面更容易的题目。试题答错不倒扣分。

7. **特别提醒你注意，填涂答案时一定要认准题号。严禁折叠答题卡！**

第一部分　言语理解与表达

（共 25 题，参考时限 20 分钟）

本部分主要考查考生对语言文字的理解和驾驭能力。这种能力包括：对词、句子、短文一般意思和特定意义的理解；对比较复杂的概念和观点的准确理解；根据上下文，合理推断句子隐含的内容，准确地辨明句义，筛选信息等等。

请开始答题：

1. 从长远看，户籍改革就是要剥离附着于户口之上的种种门槛，打破户籍对人才流动的_____，让人的自由和创造力得到最大程度的实现。

填入划横线部分最恰当的一项是（　　）。

A. 捆绑　　B. 妨碍　　C. 阻碍　　D. 规定

2. 人对于道德情感的_____，是一种对灵魂规律的完美洞察，这些规律是自在自为的，它们_____了时间和空间，而且不从属于任何环境。

依次填入划横线部分最恰当的一项是（　　）。

A. 认知　跨越　　B. 感触　穿越　　C. 直觉　超越　　D. 本能　超出

3. 其实，孩子的世界很_____，他们需要的，只是这一程的陪伴和鼓励。那些来自父母的爱，是他们跌倒时重新站起的_____，带着这些爱上路，孩子的脚步会充满力量。

依次填入划横线部分最恰当的一项是（　　）。

A. 无邪　能量　　B. 单纯　勇气　　C. 纯粹　动因　　D. 单一　信心

4. 有些工作，看上去很普通，甚至有点_____。但是，那些认真对待它们的人，让每一份工作都变得崇高起来，因为它们都是我们生活中_____的。

依次填入划横线部分最恰当的一项是（　　）。

A. 不足挂齿　必不可少　　B. 不值一提　至关重要

C. 微乎其微　举足轻重　　D. 微不足道　不可或缺

5. 在研究、试验和观察的时候，要力求不停留在事实的表面上，不要变成事实的保管人，要<u>坚持不懈</u>地寻求那些支配事实的规律。

替换划线部分最恰当的一项是（　　）。

A. 坚持不渝　　B. 锲而不舍　　C. 坚韧不拔　　D. 坚贞不屈

6. 除舆论和法律外，美国政府和民众更担心“伊斯兰国”武装被清除出伊拉克、叙利亚后_____至全球各地，而美国本土可能成为袭击目标。13 年前“9•11 事件”的阴影仍然在美国民众心中挥之不去。

填入横线部分最恰当的一项是（　　）。

A. 逃脱　　B. 亡命　　C. 逃逸　　D. 流窜

7.任何一个政府都存在科层制，在日常工作中遵循科层制的若干规律，属于政府运转的常态。但是，科层制作为一种组织内部的关系准则，如果扩大到外部，就与政府治理现代化的初衷_____。一个县长可以对下属下达权威性指令，但无权对一个普通市民的个人生活_____。

填入划横线部分最恰当的一项是（　　）。

A.背道而驰　指手画脚　　B.大相径庭　颐指气使

C.格格不入　说三道四　　D.相去甚远　横加指责

8.任何时候，内容推送不能少了“总编辑”，再好的传播渠道也要有“看门人”，即使在技术为王的时代，也不能完全让算法_____内容。这一方面需要更完善的法律法规、更理性健康的舆论空间，为互联网算法时代的信息传播_____，但更少不了作为内容提供者的智能平台，肩负起应该承担的社会责任，扬长避短，让技术和算法真正造福这个时代。

填入划横线部分最恰当的一项是（　　）。

A.干预　添砖加瓦　　B.决定　保驾护航

C.影响　遮风挡雨　　D.代替　披荆斩棘

9.没有什么是_____的。生活就像自然，有阳春，也有金秋；有酷夏，也有寒冬。走运和倒霉都不可能持续很久。对于_____情况，如果没有充分的思想准备，那么厄运就会像大海的波涛一样，在你生活的海岸上忽起忽落拍打不停。

填入划横线部分最恰当的一项是（　　）。

A.一成不变　突发　　B.循规蹈矩　特殊

C.按部就班　意外　　D.千篇一律　临时

10.互联网时代最奇妙的地方就是人人可以参与，人人可以发声。虽然存在明显的“羊群效应”，但并不是随便哪个“大V”就能_____而去。想当领头羊的很多，但能最后带走羊群的不多，或许这才是网络领域里热闹不断，各路观点_____的道理所在。

填入划横线部分最恰当的一项是（　　）。

A.裹挟　层出不穷　　B.引导　参差错落

C.挟持　此起彼伏　　D.诱导　良莠不齐

11.从下面所给的四个句子中找出一个有语病的句子，该句是（　　）。

A.王明非常热爱本职工作，他经常对同事们讲，要热爱生命一样热爱自己的事业

B.整座大楼漆黑一片，只有余老师的房间还灯火通明

C.创作时最棘手的问题是，有些事物不知道该怎么形容好，找不到恰当的形容词

D.幼儿教育时期是开发人的智力的最好时期

12.下列各组词语中，没有错别字的是（　　）。

A.恻隐　功败垂成　狭缢　书生意气　　B.会唔　唉声叹气　浩瀚　立竿见影

C.领衔　强弩之末　抉择　门可罗雀　　D.贯穿　明火执仗　临摹　原气大伤

13.①如果家长一味地没收或者检查孩子的智能手机，很容易助长孩子的逆反心理

②智能手机作为一款移动终端，兼顾便携性与隐蔽性，传统的方法很难管控

③如此野蛮粗暴的做法只会拉开孩子与家长间的距离

④青春期的少年少女们都是十分注重隐私的

⑤父母随意查看其手机的话，会触及孩子的心理逆鳞

将上述句子组成语意连贯的语段，排序最恰当的一项是（　　）

A.②①④⑤③　　B.④③①②⑤

C.③⑤①②④　　D.①⑤④③②

14.①上学是为了接受好的教育

②在这个过程中，最重要的也是首要的一件事是：认识到你未来会成为一个什么样的人

③但正如储蓄不能自动转化为投资一样

④上学也并不意味着一定能接受到好的教育

⑤上学是一个人为了实现人生目标而必须经历的过程

⑥我们之所以送孩子上学，并不是因为孩子必须要上学，而是因为他们要为未来的生活做好充分的准备

将上述句子组成语意连贯的语段，排序最恰当的一项是（　　）。

A.③①②④⑥⑤　　B.④⑤③⑥②①

C.①③④⑥⑤②　　D.⑤③②①④⑥

15.灾难，对常人来说也就是灾难而已，但对知识分子来说就不一样了。当灾难初临之时，他们比一般人更紧张，更痛苦，更缺少应付的能耐；但是当这一个关口渡过之后，他们中部分人的文化意识又会重新苏醒，开始与灾难周旋，在灾难中洗刷掉那些只有走运时才会追慕的虚浮层面，去寻求生命的底蕴。到了这个时候，本来经常会嘲笑知识分子几句的其他流放者不得不收敛了，他们开始对这些喜欢长吁短叹而又手无缚鸡之力的斯文人另眼相看。

这段文字接下来最可能谈论的是（　　）。

A.其他流放者的态度变化过程　　B.流放知识分子的精神变化和表现

C.澄清人们对知识分子的误区　　D.文人对于灾难的态度

16.我国高等教育以令人吃惊的速度进入了大众化阶段，但与此同时，许多高校患上了“消化不良症”。高等教育大众化绝不仅仅是量的增加，更应该有质的提高。高等院校在短时间内“长高长胖”之后，当前最为迫切的是要“强筋壮骨”。日前召开的国务院常务会议要求，高等教育发展要切实把重点放在提高质量上；要适当控制招生增长幅度，相对稳定招生规模。

文字意在说明（　　）。

A.我国的高等教育速度过快致使许多高校“消化不良”

B.高等教育要加强教育质量的提高

C.国务院针对高校出现的问题作出新的要求

D.高校不应该扩大招生规模

17.在日华人为了南京大屠杀的真相而抗争，不仅仅是热爱中国，而且还是对全人类共同价值的坚守。他们的游行抗议，是在日本法律框架内表达诉求，是一种非常有价值的民间声音。多一些这样的表达，对于中日关系的正常化会带来更多助益。

这段文字中的“他们的游行抗议”中的他们指（　　）

A.中国人　　B.全人类　　C.在日华人　　D.日本人

18.某青年作家写过文章讲述自己有限的相亲经历。她认为，人在答应相亲的一刹那，就把自己摆在一个被面试的位置上不能动弹。这大概点出了一些人吐槽相亲的真实想法——一旦参加相亲，就把自己放入了某种被动境地，自己所有的条件都仿佛要受人检阅。相亲成功固然好，但是底牌出尽，未来少了回旋余地；相亲失败，情不投意不合，简直成了一场互相伤害的灾难。

根据这段话，可以看出该青年作家对于相亲这种婚恋模式的态度是（　　）。

A.鼓励　　B.否定　　C.中立　　D.辩证

19.夏天暑热来袭，啤酒一跃成为人们消暑的佳饮。对于很多人来说，“烧烤加冰镇啤酒”组合是夏天里最畅快的体验。但是，夏季喝啤酒是有讲究的，人们在追求啤酒冰爽刺激的同时，也应该知晓喝啤酒的注意事项。

作者接下来最可能讲述的是（　　）。

A.喝啤酒的注意事项　　B.怎么喝啤酒更健康

C.消暑的饮品有哪些　　D.为什么要喝冰镇啤酒

20.慈善是一种基于人性光辉的选择。这种人性光辉，总是由内而外、由近及远地普照。《孝经》说，“不爱其亲，而爱他人者，谓之悖德”；西方谚语也讲，“慈善始于家庭”。生活可以有“诗和远方”，慈善却不该有“灯下黑”。从身边的人开始理解慈善，从能做的事开始践行慈善，把善心善行落实到日常生活当中，使之成为公民的一种爱心表达、一种社会责任、一种生活方式，这才是慈善的意义所在。慈善作为一个人良知良能的体现，其最可贵的价值，不仅在于做了某件大事，更在于它充盈于身边的一件件小事。

这段文字意在强调（　　）。

A.慈善应该从身边的小事做起　　B.慈善是一种文明的生活方式

C.中西方的慈善理念基本一致　　D.慈善在中外经典中经常被提及

21.古代先哲对爱因斯坦等有颠覆性创新的科学家具体如何产生影响？表面上看，这些古人对物理学和整个科学领域的认知天真而充满错误，对科学几乎什么都不懂。但是，他们问了很多根本性的问题，并且进行了严肃的讨论。如果当代科学家想摆脱常规思维的束缚，这些古代先哲将会是灵感的源泉：在追寻知识最前沿时，他们颠覆性、同时又充满孩子气的问题，将会指引人们进入新疆域。

这段文字意在说明（　　）。

A.古代先哲对科学本质的认识至今仍具有启迪性

B.当代科学研究是在前人成就基础上的大胆探索

C.科学要在扬弃古代先哲思想的基础上继续前进

D.古代哲学思想为科学的创新性研究提供了助力

22.随着时代的发展以及整个社会财富观念的变化，尽早树立学生的理性消费观和财富观念，已经逐渐成为社会共识。越来越多的老师、家长，已经深刻地意识到财富观是人生观和价值观的重要内容，研究和引导当代大学生的财富观，不仅是提升大学生思想道德素质的客观需要，也是关乎高校将培养怎

样的人的大问题。大学是青年人走向社会、迈向成年的关键阶段，对获得财富避而不谈不现实，透支自己的人生财富更不可取，让大学生群体尽快补上财富观这一课至关重要。

这段文字意在强调（　　）。

A.人们的财富观念已随时代的发展而发生改变

B.财富观是人生观和价值观的重要内容

C.应重视对大学生财富观的树立

D.大学生不能对获得财富避而不谈

23.受传统性别文化的影响，女性干事业要比男性艰难得多。在中国传统性别文化里，女人是卑微的，干不了大事业的。社会对女性的角色期待，就是“贤妻良母”，女性就被放在了被动从属的位置，这是社会性别文化对女性的塑造和定势。因此，当代女性要想在社会上做点事情，就要挣脱这种传统性别文化上的羁绊，树立起自尊自信自立自强的精神。

这段文字意在说明（　　）。

A.女性干不了大事业

B.女性更适合在家里做事情

C.女性在社会上做事情，要克服传统性别文化的束缚

D.由于传统性别文化的束缚，女性在社会上更难获得成功

24.从问题视角出发，在对用人单位提出道德自觉，努力进行法律防范的同时，能不能倾听用人单位诉求，甚至是听听他们的牢骚，适当提供一点制度救济？有专家认为，把生育成本都转嫁给企业并不合理。更有专业人士认为，政府应该出台鼓励和引导政策，尽快推进生育保险制度改革，在征收税费等方面对雇佣女职工的企业予以优惠，扩大覆盖面，谋求个人、企业和社会利益的均衡。倘能如此，因生育权而发生的冲突，应当不会如此激烈。

这段话意在强调（　　）。

A.法律政策是保障妇女权益的唯一途径

B.解决问题需要从问题的本质出发

C.政府应该倾听企业的诉求

D.保障职工的生育权需要政府、企业、社会的共同努力

25.两党选民基础的分野，暴露了美国社会分裂的深度，对两党来说，构成了是相向而行，还是继续极化的共同挑战。从弥合国家分裂的角度，鉴于美国族裔多元化趋势有增无减，共和党需要思考如何争取少数族裔的支持，而民主党则需要制定“赢回”白人蓝领的方略。

与这段文字内容相符的是（　　）。

A.美国两党之间的分裂不可弥合

B.美国民主党不需要少数族裔的支持

C.美国共和党已经赢取所有白人蓝领的拥护

D.从不同选民对两党的拥戴，可以窥探美国社会分裂的程度

第二部分　数量关系

（共 25 题，参考时限 25 分钟）

本部分包括两种类型的试题：

一、数字推理：共 10 题。

1. 给你一个数列，但其中缺少一项，要求你仔细观察数列的排列规律，然后从四个选项中选出你认为最合理的一项来填补空缺项。

请开始答题：

26. $\frac{1}{3}$　$\frac{1}{2}$　$\frac{5}{9}$　$\frac{7}{12}$　$\frac{3}{5}$　（　　）

A. $\frac{3}{8}$　　B. $\frac{9}{13}$　　C. $\frac{11}{18}$　　D. 2

27. -3，　-4，　5，　21，　46，　（　　）

A. 69　　B. 128　　C. 255　　D. 487

28. 102，　96，　108，　84，　132，　（　　）

A. 144　　B. 121　　C. 72　　D. 36

29. 365　356　246　138　（　　）

A. 119　　B. 108　　C. 56　　D. 28

30. 3，　1，　3，　2，　6，　9，　18，　64，　72，　（　　）

A. 124　　B. 144　　C. 383　　D. 625

2. 每题图形中的数字都包含一定的规律，请你总结前三个图形中数字的规律，从四个选项中选出你认为问号应该代表的数字。

请开始答题：

31.

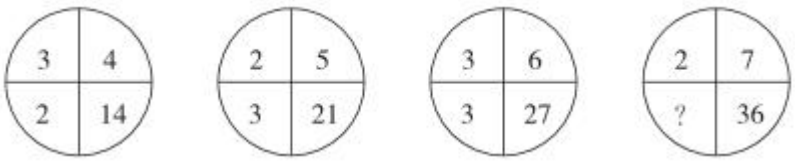

A. 1　　B. 2　　C. 3　　D. 4

32.

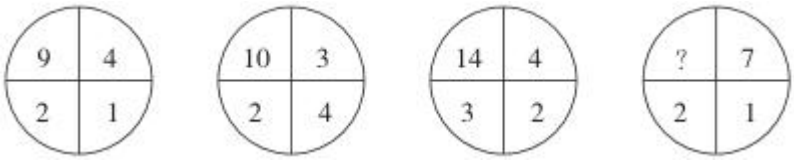

A. 9　　B. 10　　C. 12　　D. 15

33.

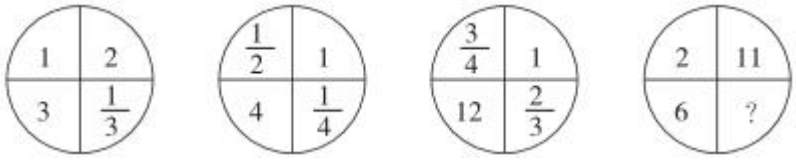

A. $\frac{1}{2}$　　B. $\frac{1}{3}$　　C. $\frac{1}{6}$　　D. $\frac{1}{11}$

34.

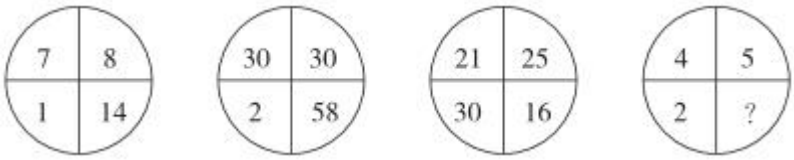

A. 6　　B. 7　　C. 8　　D. 9

35.

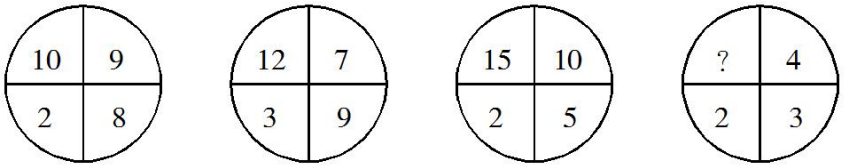

A. 1　　B. 3　　C. 5　　D. 7

二、数学运算：共 15 题。每道试题呈现一道算术式，或表述数字关系的一段文字，要求你迅速、准确地计算或论证出答案。

请开始答题：

36. 甲、乙两座城市之间的路程为 1200 千米，一辆客车和一辆货车同时从两地匀速对开。货车每小时行 70 千米，比客车快 $\frac{2}{5}$，则两车经过（　　）小时相遇。

A. 8　　B. 10　　C. 12　　D. 14

37. 甲、乙、丙 3 个人 2017 年年龄总和为 78 岁，且 4 年前甲的年龄正好是乙的 2 倍，2 年后，甲、丙的年龄和正好是乙的 3 倍。问 2017 年丙的年龄是多少岁？（　　）

A. 25　　B. 27　　C. 30　　D. 35

38. 一个高度是 8 厘米的蛋糕，切 5 刀最多可以切成多少块？（　　）

A. 13　　B. 14　　C. 16　　D. 以上均不正确

39. 某小区已有固定停车位和临时停车位 100 个，为满足居民需求，物业重新规划小区停车位。其中，固定停车位比之前减少了 5%，临时停车位比之前增加了 20%，停车位总数增加 5 个。问重新规划后临时停车位有多少个？（　　）

A. 40　　B. 46　　C. 48　　D. 52

40. 小刘去买牙膏，甲品牌牙膏 120 克的每支 9 元，乙品牌牙膏 160 克每支 11.2 元，那么（　　）品牌牙膏便宜，价格为（　　）。

A. 甲　0.7 角/克　　B. 甲　0.75 角/克

C.乙　0.7 角/克　　D.乙　0.75 角/克

41.从星期一到星期六安排甲、乙、丙三人值班，每人值 2 天，如果甲不安排在星期一，乙不安排在星期六，那么不同的值班方案有（　　）。

A.42 种　　B.30 种　　C.72 种　　D.60 种

42.小青从山下沿着 30° 的坡度登上山顶，共走了 400 米，则这座山高（　　）米。

A.200　　B.210　　C.220　　D.230

43.某房东在其出租屋内实行用水定额制，每户每月定额内收取每吨水 3 元，超过定额后的单位水价上涨 50%。某租户上月用水 15 吨，交费 54 元，则房东给每个租户的用水定额是（　　）吨/月。

A.6　　B.9　　C.10　　D.12

44.甲烧杯装有浓度为 40%的盐水 450g，而乙烧杯中有浓度为 20%的盐水 150g。现从甲烧杯中取出适量盐水倒入乙烧杯配制浓度为 30%的盐水，再从乙烧杯中取出 $\frac{2}{3}$ 的盐水倒回甲烧杯。那么甲烧杯中最终盐水浓度为多少？（　　）

A.30%　　B.33%　　C.36%　　D.39%

45.现有编号为 1～60 的数字卡片正面朝上放在桌上，第一次将所有编号数字是 4 的倍数的卡片进行翻转，第二次将所有编号数字是 5 的倍数的卡片进行翻转，最后将编号数字是 6 的倍数的卡片进行翻转。那么，最后背面向上的卡片有多少张？（　　）

A.21　　B.24　　C.28　　D.39

46.端午节到了，某班班长来超市为全班同学买粽子，已知每个粽子 2.5 元。若为每个男生买 2 个粽子，为每个女生买 1 个粽子，总共花费 150 元；若为每个女生买 2 个粽子，为每个男生买 1 个粽子，总共花费 120 元。该班共有学生（　　）人。

A.34　　B.33　　C.36　　D.35

47.某店购进一批红灯笼售卖，由于生意火爆，很快就全部售出，然后用售卖收入再次购进一批相同的红灯笼，已知前后购进两批红灯笼的数量比是 5:7，且进价不变。问该店第一批灯笼的利润率是多少？（　　）

A.20%　　B.30%　　C.40%　　D.50%

48.某公司实行周末单双轮休制度（即这周休一天，下周休两天，如此循环），已知 2017 年父亲节（6 月 18 日）所在的这一周是双休，问 2017 年以下哪个日期所在的一周是双休？（　　）

A.8 月 1 日　　B.9 月 1 日　　C.10 月 1 日　　D.11 月 1 日

49.教室座位是 5 个一排，一次培训课，最后 5 位学员来的时候只剩下两排空座，其中有一对情侣要求必须坐在一排且相邻，其他 3 位要求不与情侣坐一排且均不相邻，请问有多少种不同的坐法？（　　）

A.90　　B.96　　C.108　　D.124

50.2011 年，小明的年龄等于他出生年份各位数字之和，父亲的年龄是小明的 3 倍。那么 2016 年父亲的年龄为（　　）。

A.30 岁　　B.45 岁　　C.54 岁　　D.65 岁

第三部分　判断推理

（共 20 题，参考时限 20 分钟）

本部分包括三种类型的试题：

一、类比推理：共 8 题。先给出一对相关的词，要求你在备选答案中找出一对与之在逻辑关系上最贴近或相近的词。

请开始答题：

51. 勤勤恳恳：兢兢业业

A. 沸沸扬扬：浩浩荡荡　　B. 恍恍惚惚：红红火火

C. 吞吞吐吐：支支吾吾　　D. 庸庸碌碌：浑浑噩噩

52. 大数据：医疗：金融

A. 心理学：犯罪：教育　　B. 计算机：航天：物流

C. 互联网：生活：家庭　　D. 核裂变：发电：军事

53. （　　）　对于　矛盾　相当于　忐忑不安　对于　（　　）

A. 左右为难　胆怯　　B. 三心二意　紧张

C. 彷徨　心惊肉跳　　D. 和解　心平气和

54. 《三国演义》：元末明初

A. 《红楼梦》：明　　B. 《水浒传》：清

C. 《西游记》：宋　　D. 《资治通鉴》：宋

55. 蜂蜜　对于　（　　）　相当于　（　　）　对于　苦涩

A. 蜜蜂　味道　　B. 花　青苹果

C. 甘甜　黄连　　D. 透明　蔗糖

56. 胡夫金字塔：埃及

A. 帕特农神庙：雅典　　B. 埃菲尔铁塔：法国

C. 秦始皇陵：中国　　D. 空中花园：巴比伦

57. 玻璃：石英

A. 甘油：丙三醇　　B. 阳台：栏杆

C. 青草：氧气　　D. 贝壳：石灰石

58. 煤炭：石油：燃料

A. 海浪：潮汐：动能　　B. 太阳：热量：辐射

C. 土星：木星：行星　　D. 齿轮：怀表：时间

二、逻辑判断：共 7 题。每题给出一段陈述，这段陈述被假设是正确的，不容置疑的。要求你根据这段陈述，选择一个答案。注意，正确的答案应与所给的陈述相符合，不需要任何附加说明即可以从陈述中直接推出。

请开始答题：

59.通常，我们习惯认为运动是减重的关键因素，甚至是最重要的因素。但有专家指出，运动固然非常有益健康，但它实际上对减重并没有太大的帮助。在减重这件事上，迈开腿和管住嘴的地位并不平等，管住嘴实际上比迈开腿更重要。

以下哪项如果为真，最能支持上述专家的观点？（　　）

A.在个人消耗的总热量中，运动消耗的热量只占到极小的一部分

B.一般来说，我们总是动得多吃得多，动得少吃得少

C.很多人都会在运动后因为疲劳而放慢节奏，减少热量消耗

D.只要吃一小块匹萨，就能产生相当于一小时运动所消耗的热量

60.在某个岛上有 4 个房子，每个房子的门前竖着一块牌子。第一个房前的牌子写着："有些房子中没有水。"第二个房前的牌子上写着："此房子中没有食物。"第三个房前的牌子上写着："所有的房子里都有水。"第四个房前的牌子上写着："此房子中有床。"岛上的居民说只有一块牌子写的是真话。

由此可推出（　　）。

A.四个房子中都有床　　B.四个房子中都有水

C.第三个房子里有食物　　D.第四个房子里没有床

61.为了减少温室气体排放，有效应对全球气候变暖，有些专家建议，应把燃树发电作为削减二氧化碳排放的策略。他们认为，树木比煤、天然气更具有"碳中性"，砍树燃树所产生的二氧化碳将会被在原地再次生长的树木吸收。

以下哪项如果为真，最能质疑上述专家的观点？（　　）

A.砍树之后及时栽树，新生的树木就会再次吸收空气中的碳，形成稳定的碳循环

B.燃树发电的政策建议一旦实施，可能会导致乱砍乱伐，加剧全球环境生态危机

C.碳循环的计算比较复杂，砍树燃树释放的碳与栽树重新吸收的碳可能并不相等

D.砍树燃树排放的碳要等到新栽树苗长大后才能被完全吸收，时间上存在滞后性

62.物理学家费米粗略地估算了银河系和宇宙中的恒星数目以后指出，只要宇宙中这些恒星的一小部分发展出智慧生命，那么宇宙中的文明也应该不计其数。但是，为什么我们连智慧文明的影子都没有看到呢？有科学家对此提出了解释，认为这是因为外星智慧文明很少甚至不存在。

以下哪项如果为真，不能支持上述解释？（　　）

A.地球环境是独一无二的，高等智慧生命形成的复杂前提使得只有地球上才能发展出文明

B.最近几十亿年宇宙生命才开始诞生并发展到文明阶段，人类很可能是第一批智慧生命

C.外星文明有很多活动和信号存在，但他们所掌握的通信方式可能是我们无法理解或无法掌握的

D.生命演化过程中会遇到一个极端困难甚至不可能跨过的阶段，大多数外星生命没有跨过这个"坎"

63.明知要早睡，却忍不住熬夜追剧；明知吸烟、酗酒有害健康，却挡不住烟酒的诱惑；明知运动

有益，却一步都懒得走……生活中，很多人并不缺少健康常识，他们更多的是缺乏一种自律精神。自律的人都会早睡，都会忌口，都坚持运动。如果一个人坚守自律精神，就不会放纵自己，就能够维护自己的生理节律，过上健康幸福的生活。

根据以上陈述，可以得出以下哪项？（　　）

A.所有坚持运动的人都很自律

B.有的缺乏自律精神的人不缺少健康常识

C.一个人如果不坚守自律精神，就会放纵自己

D.维护自己生理节律的人都能过上健康幸福的生活

64.澳大利亚阿德莱德大学研究人员对5个来自欧洲各地的尼安德特人样本的牙结石进行DNA测序，构建出了这些尼安德特人的口腔微生物基因组，并由此推测出尼安德特人的饮食结构。

以下哪项最可能是研究人员得出结论基于的假设？（　　）

A.保存在牙结石中的DNA揭示出尼安德特人在饮食方面有明显的区域差异

B.尼安德特人摄入食物时食物残渣形成牙结石，其口腔微生物也与饮食有关

C.在西班牙发现的尼安德特人样本患有牙脓肿，并且使用了青霉菌进行自我治疗

D.尼安德特人是现代欧洲人祖先的近亲，他们的DNA序列和现代人类非常相似

65.一项调查显示，在接受调查的未成年犯罪人群中，八成以上的受访者承认自身的犯罪行为与接触网络不良信息有关，超过九成的受访者表示“经常进网吧”。由此看来，在影响未成年人犯罪的各种因素中，网络对未成年犯罪人群的影响最大。

下列选项如果为真，最能削弱上述观点的是（　　）。

A.受访者数量较少，且大都为未成年的网瘾少年

B.未成年人可以通过多种方式接触网络不良信息

C.“经常进网吧”的未成年人一定会接触到不良信息

D.网吧是未成年人接触不良信息的主要来源

三、图形推理：共5题。请按每道题的答题要求作答。

请开始答题：

66.

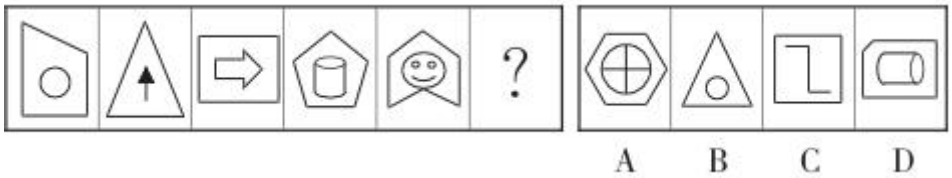

从四个图中选出唯一的一项，填入问号处，使其呈现一定的规律性。

67.

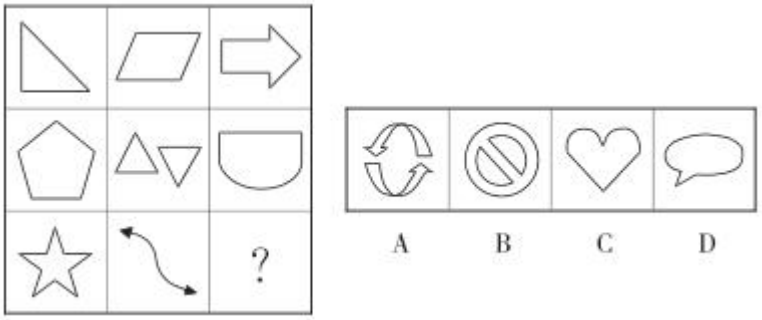

从所给的四个选项中，选择最恰当的一个填入问号处，使之呈现一定的规律性。

68.

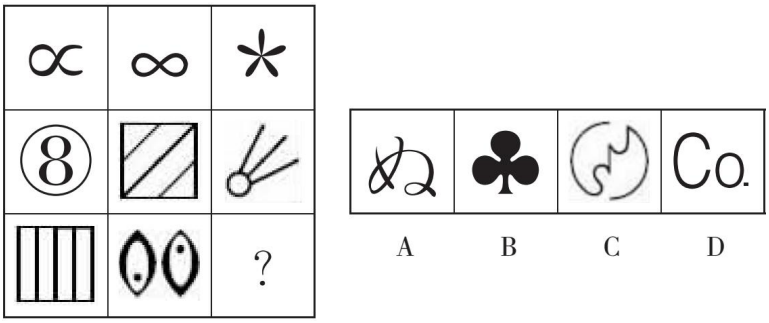

从所给的四个选项中，选择最合适的一个填入问号处，使之呈现一定的规律性。

69.

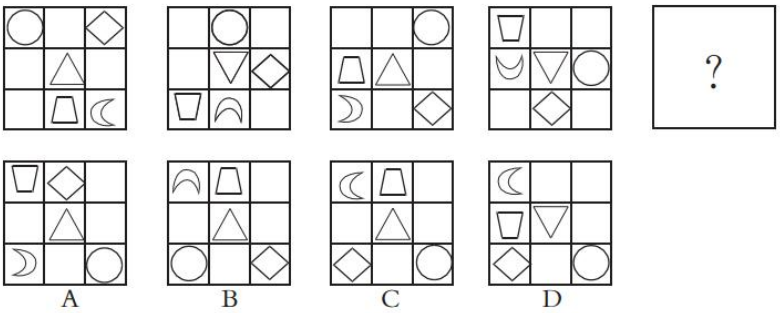

观察下列图形，填入问号处最合适的一项是（　　）。

70.

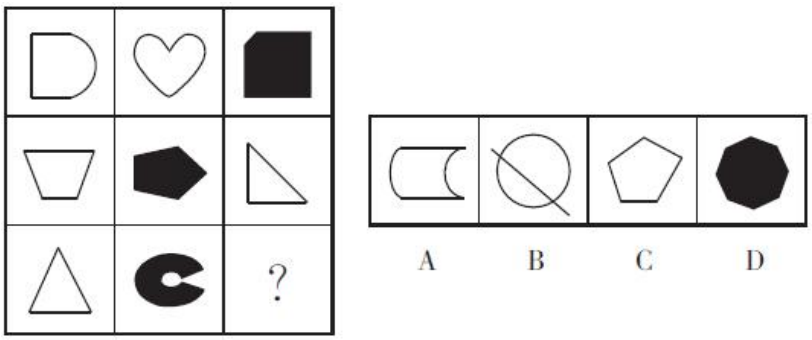

从所给的四个选项中，选择最合适的一个填入问号处，使之呈现一定的规律性。

第四部分　常识判断

（共 15 题，参考时限 10 分钟）

根据题目要求，在四个选项中选出一个最恰当的答案。

请开始答题：

71.6 月 15 日上午，我国首颗（　　）调制望远镜卫星“慧眼”在酒泉成功发射，实现宽波段、大视场、大有效面积的 X 射线空间观测，推动我国在国际激烈竞争的高能天体物理观测领域占有一席之地。

A.硬 X 射线　　B.X 射线　　C.硬 Y 射线　　D.Y 射线

72.下列有关生活中常见溶液的说法，错误的是（　　）。

A.医用酒精浓度越高，消毒效果越好　　B.生理盐水中含有氯化钠

C.生理盐水可用于清洁伤口　　D.福尔马林具有防腐、消毒和漂白功能

73.有诗云“绿树阴浓夏日长，楼台倒影入池塘”，这里主要涉及的光学原理有（　　）。

A.光的折射　　B.光的散射　　C.光的直线传播　　D.光的衍射

74.2017 年 6 月 1 日，美国总统特朗普在白宫宣布，美国将退出（　　）。一石激起千层浪，引发全球关注。

A.《申根协定》　　B.《自贸协定》　　C.《巴黎协定》　　D.《雅尔塔协定》

75.古人对于我国姓氏的来历有如下阐述“氏于国，则齐鲁秦吴；氏于谥，则文武成宣；氏于事，则巫乙匠陶……”由此可以推断，王、侯、公孙等姓氏应源自（　　）。

A.族号　　B.匿名　　C.官名　　D.爵号

76.（　　）时眼睛会随着快速运动的物体转动，起到调节、放松的作用，延缓老花、预防近视。

A.打乒乓球　　B.看电视　　C.浏览网页　　D.玩游戏

77.下列不属于党的第十九次全国代表大会主题表述的是（　　）。

A.不忘初心，牢记使命

B.高举中国特色社会主义伟大旗帜

C.决胜全面建成小康社会

D.坚持政治意识、大局意识、核心意识和看齐意识

78.下列有关我国史实的相关记载，出现时间最早的是（　　）。

A.天像盖笠，地法覆盆

B.秋七月，有星孛入于北斗

C.如有地动，尊则振龙，机发吐丸，而蟾蜍衔之

D.住景二，说在重

79.撰写决定、讲话稿时，一般采用的表达方式是（　　）。

A.议论　　B.说明　　C.论证　　D.叙述

80.科举考试在明朝期间形成了完备的制度，规定文章格式为（　　），解释必须以朱熹《四书集注》为准。

A.八股文　　B.檄文　　C.散文　　D.白话文

81.我国把增强自主创新能力作为发展科学技术的战略基点，其哲学依据是（　　）。

A.意识决定物质　　B.量变是质变的必然结果

C.内因是事物发展的根据　　D.外因是事物发展的决定因素

82.提出使用管理职能细化并实行“职能工长制”的管理学家是（　　）。

A.韦伯　　B.法约尔　　C.泰罗　　D.德鲁克

83.诗人杜甫的诗句“出师未捷身先死，长使英雄泪满襟”所歌颂的人物是（　　）。

A.项羽　　B.诸葛亮　　C.文天祥　　D.岳飞

84.孙中山以“世界潮流，浩浩荡荡，顺之则昌，逆之则亡”为自己的座右铭，强调要“内审中国之情势，外察世界之潮流，兼收众长，益以新创”。在这一过程中，他吸收了西方资本主义政治学说的内容，其中最主要的是（　　）。

A.君主立宪的思想　　B.天人合一的思想　　C.民主共和的思想　　D.人文主义的思想

85.以下不属于衡量国家经济实力大小的是（　　）。

A.国土面积和人口数量

B.国民收入和国民生产总值

C.国家财政收入和银行资金

D.扩大再生产投资和主要产品产量及其世界位次

第五部分　资料分析

（共 15 题，参考时限 15 分钟）

所给出的图、表或一段文字均有 5 个问题要你回答。你应根据资料提供的信息进行分析、比较、计算和判断处理。

请开始答题：

一、根据下列资料，回答 86～90 题。

2018 年除夕至初六中午 12 点，北京市重点监测的 146 家旅游景区累计接待游客 1064.8 万人次，同比增长 11.9%；营业收入 3.0 亿元，同比增长 16.9%，其中门票收入 1.6 亿元，同比增长 10.3%。

历史文化观光型与滑雪场景区增幅较大。城市公园型景区接待 426.9 万人，同比增长 5.5%；历史文化观光型景区接待 314.3 万人，同比增长 15.9%；现代娱乐型景区接待 209.8 万人，同比增长 5.6%；博物馆型景区接待 32.5 万人，同比增长 14.6%；滑雪场景区接待 9.88 万人，同比增长 15.4%；奥运遗产型景区接待 5.4 万人，同比增长 7.6%。由于北京冬季气温较低，因此自然山水型景区接待人数有所下降，共接待 28.14 万人，同比下降 20.0%；

什刹海风景区春节假日累计接待人数排首位。今年春节假日累计接待人数排行前五位的景区分别是什刹海风景区、前门大街、地坛公园、龙潭公园以及故宫博物院。其中，什刹海风景区接待 81.9 万人，同比增长 57.2%；前门大街接待 78.4 万人，同比增长 1.8%；地坛公园接待 76.2 万人，同比增长 10.7%；龙潭公园接待 65.0 万人，同比增长 11.3%；故宫博物院接待 50.5 万人，同比增长 10.2%。

民俗游客共计 104.8 万人，同比增长 12.7%；民俗游营业收入达 10164.1 万元，同比增长 10.2%。其中怀柔区接待 19.6 万人，延庆区接待 18.9 万人，大兴区接待 11.4 万人。

86. 2018 年除夕至初六中午 12 点，门票收入占总营业收入的比重与上年同期相比约（　　）。

A. 上升 3.2 个百分点　　B. 下降 3.2 个百分点

C. 上升 5.6 个百分点　　D. 下降 5.6 个百分点

87. 2018 年除夕至初六中午 12 点，下列景区接待游客数同比增长量最大的是（　　）。

A. 城市公园型景区　　B. 历史文化观光型景区

C. 现代娱乐型景区　　D. 博物馆型景区

88. 2017 年除夕至初六中午 12 点，自然山水型景区接待人数约为（　　）。

A. 35.2 万人　　B. 37.1 万人　　C. 40.3 万人　　D. 41.2 万人

89. 2018 年春节假日累计接待人数排行前五位的景区中同比增速最小的景区为（　　）。

A. 故宫博物院　　B. 地坛公园

C. 龙潭公园　　D. 前门大街

90. 下列说法不正确的是（　　）。

A. 2018 年除夕至初六中午 12 点，北京市重点监测的 146 家旅游景区平均每家接待游客超过 7 万人次

B. 2017 年除夕至初六中午 12 点，滑雪场景区接待游客数小于奥运遗产型景区的 2 倍

C. 2017 年除夕至初六中午 12 点，民俗游中怀柔区接待游客人数最多

D. 2018 年除夕至初六中午 12 点，民俗游中平均每位游客消费少于 100 元

二、根据下列资料，回答 91～95 题。

2016 年，M 市“四大产业集群”共完成行业产值 153.36 亿元，同比增长 4.8%，高于属地产值增速 9.2 个百分点。

2016 年 M 市“四大产业集群”产值完成情况

	1～12 月产值（亿元）	同比增长（%）
合　计	153.36	4.8
高性能医疗设备及精准医疗	18.59	79.9
集成电路及物联网	63.47	-0.7
新能源汽车及汽车智能化	32.41	-5.2
智能制造及机器人	38.89	2.6

战略性新兴产业以往一直是 M 市工业的重要增长点，全年共完成产值 643.7 亿元，占属地产值的 21.2%，同比下降 1.9%，降幅慢于属地工业 1 个百分点。

2016 年 M 市战略性新兴产业完成情况

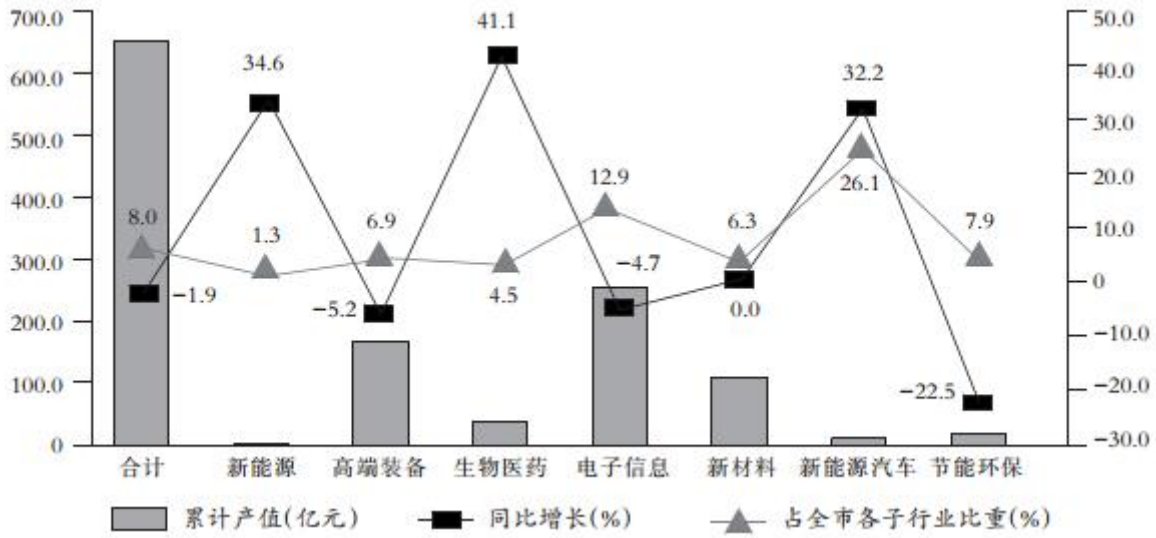

91.2016 年，M 市属地产值的同比增速为（　　）。

A.4.8%　　B.-4.4%　　C.4.4%　　D.9.2%

92.下列数据中，可判断同比增长呈现负增长的有（　　）个。

①2015 年 M 市属地产值

②2016 年 M 市集成电路及物联网产业产值

③2016 年 M 市智能制造及机器人产业产值

④2016 年 M 市战略性新兴产业产值

A.1　　B.2　　C.3　　D.4

93.2016 年 M 市“四大产业集群”产值完成情况中，新能源汽车及汽车智能化产业所占比重比高性能医疗设备及精准医疗产业所占比重约多（　　）个百分点。

A.8　　B.9　　C.10　　D.11

94.2016 年 M 市战略性新兴产业完成情况中，累计产值最高的产业与最低的产业的同比增长率相差（　　）个百分点。

A.11.6　　B.21.7　　C.26.6　　D.39.3

95.根据以上资料，下列说法正确的是（　　）。

A.2016 年 M 市属地产值为 2036.3 亿元

B.2016 年 M 市战略性新兴产业中，新能源汽车产业的产值为 32.2 亿元

C.2016 年 M 市战略性新兴产业中，节能环保产业的产值同比增长 7.9%

D.2016 年 M 市战略性新兴产业中，新材料产业的产值与去年基本持平

三、根据下列资料，回答 96～100 题。

2016 年 4 季度和全年 GDP 初步核算数据

	绝对额（亿元）		比上年同期增长（%）	
	4 季度	全　年	4 季度	全　年

	绝对额（亿元）		比上年同期增长（%）	
	4 季度	全　年	4 季度	全　年
GDP	211281	744127	6.8	6.7
第一产业	23005	63671	2.9	3.3
第二产业	85702	296236	6.1	6.1
第三产业	102575	384211	8.3	7.8
农林牧渔业	23848	65964	3.1	3.5
工　业	69752	247860	6.1	6.0
建筑业	16272	49522	5.9	6.6
批发和零售业	19959	71113	7.2	6.7
交通运输、仓储和邮政业	9090	33355	9.9	6.5
住宿和餐饮业	3748	13281	7.3	6.9
金融业	15549	62132	3.8	5.7
房地产业	13215	48133	7.7	8.6
其他服务业	39848	152766	10.6	9.3

96.根据表中数据，2015 年全年 GDP 初步核算数据绝对额约为（　　）亿元。

A.744127　　B.725886　　C.705881　　D.697401

97.2015 年 4 季度，建筑业初步核算数据绝对额约为（　　）亿元。

A.16272　　B.15365　　C.14558　　D.13399

98.表中所列数据中，全年同比增长率大于 5%的有（　　）个。

A.9　　B.10　　C.11　　D.12

99.2015 年金融业全年绝对额占本年度 GDP 绝对额的比重约为（　　）。

A.6.5%　　B.7.8%　　C.8.2%　　D.8.4%

100.根据上述材料，下列说法不正确的是（　　）。

A.2015 年 4 季度工业绝对额约为 65742 亿元

B.2015 年全年交通运输、仓储和邮政业绝对额约为 31319 亿元

C.2016 年 4 季度其他服务业占第三产业绝对额的比重约为 36.8%

D.2016 年全年，表中所列各行业中房地产绝对额和建筑业绝对额相差最小

展鸿事业单位招聘笔试试卷

《职测》模拟卷（三）参考答案及解析

1.【答案】C。解析:“捆绑”“妨碍”无法与“打破”搭配，排除 A、B 项；根据语意可知，此处表达的是户籍对于人才流动是一种阻力，显然“阻碍”最贴切，排除 D 项。故本题选 C。

2.【答案】C。解析：先看第二空，根据后文“而且不从属于任何环境”可知，他们不受到时间和空间的束缚，“超越”和“超出”更合适，排除 A、B 项；再看第一空，“对于……的直觉”是惯用搭配，排除 D 项。故本题选 C。

3.【答案】B。解析：先看第一空，根据后文可知，此处所填词语表示的是孩子的世界比较简单，只有“单纯”最合适，锁定 B 项。验证第二空，符合语境。故本题选 B。

4.【答案】D。解析：先看第一空，所填词语应该与“普通”构成递进关系，“不足挂齿”为谦虚的用词，常用来形容自己做的事不重要，“微乎其微”形容非常小或非常少，均不符合语境，排除 A、C 项；再看第二空，根据语义可知，此处强调的是工作的必不可少，不是工作的重要性，排除 B 项。故本题选 D。

5.【答案】B。解析：“坚持不懈”指坚持到底，一点不松懈；“锲而不舍”比喻有恒心，有毅力，与“坚持不懈”意义相近。“坚持不渝”指坚守约章或诺言，决不改变，强调诺言；“坚韧不拔”形容意志坚定，不可动摇，强调不动摇；“坚贞不屈”指意志坚定，决不屈服，强调不屈服。A、C、D 三项均不能替换。故本题选 B。

6.【答案】D。解析:“伊斯兰国”武装被清除后并不是逃跑，A、B、C 三项均含有逃跑的意思，不符合语境，均排除。“流窜”指到处乱跑，符合语境。故本题选 D。

7.【答案】A。解析：先看第一空，此处讲科层制如果扩大到外部就违背了政府治理现代化的初衷，“大相径庭”和“相去甚远”的语义较轻，排除 B、D 项。再看第二空，“指手画脚”形容轻率地指点、批评，“说三道四”形容不负责任地胡乱议论，文段讲政府官员无权干预普通市民的个人生活，“说三道四”仅停留于言辞层面，不符合语义，排除 C 项。故本题选 A。

8.【答案】B。解析：先看第一空，此处讲算法对内容的影响，“代替”明显不符合语义，排除 D 项。再看第二空，文段讲在“技术为王”的时代，更要把好内容关，使优质的信息在这个算法时代更好地传播，“保驾护航”指保护某事物使其能够顺利发展，符合语义，排除 A、C 项。故本题选 B。

9.【答案】A。解析：先看第一空，文段将生活比作自然有冷暖四季，不会一直走运或倒霉，即生活是多变的，“循规蹈矩”和“按部就班”不符合语义，排除 B、C 项。再看第二空，“没有充分的思想准备”暗示所面对的情况来得突然、难以招架，“突发”符合语义，“临时”语义较轻，排除 D 项。故本题选 A。

10.【答案】A。解析：先看第二空，文段提到“网络领域里热闹不断”，“参差错落”形容事物错综复杂地交织在一起，“良莠不齐”比喻好的与坏的混杂在一起，皆无法形容网络观点热闹非凡的景象，排除 B、D 项。再看第一空，“挟持”后面通常衔接宾语，排除 C 项。验证 A 项，“裹挟”指（形势、潮流等）把人卷进去，迫使其采取某种态度，“层出不穷”指接连不断地出现，没有穷尽，二者均符合语义。故本题选 A。

11.【答案】B。解析：B 项“整座大楼漆黑一片”和“余老师的房间灯火通明”有矛盾，存在语病。故本题选 B。

12.【答案】C。解析：A 项“狭缢”的正确写法是“狭隘”；B 项“会唔”的正确写法是“会晤”；D 项“原气大伤”的正确写法是“元气大伤”。故本题选 C。

13.【答案】A。解析：③中出现了指代词“此”，不适合做首句，排除 C 项；因为青春期的孩子注重隐私，所以父母查看其手机会触及孩子的心理逆鳞，因此⑤应紧接④之后，排除 B、D 项。验证 A 项，符合语句逻辑。故本题选 A。

14.【答案】C。解析：③以转折词“但”开头，不适合做首句，排除 A 项；④中出现了“也”，不适合做首句，排除 B 项；②中“这个过程”指的是⑤中的“过程”，因此②应紧接⑤之后，排除 D 项。验证 C 项，符合语句逻辑。故本题选 C。

15.【答案】B。解析：文段首先讲的是知识分子遇到灾难之初的表现，然后说他们渡过关口后的表现，从而导致其他流放者态度的改变，接下来最可能谈论的是流放知识分子面对灾难之后具体的精神变化和表现，B 项当选。故本题选 B。

16.【答案】B。解析：文段开头讲的是我国高等教育患上了“消化不良症”，接下来指出文段重点，即想要改变这种“消化不良症”则需提高教育质量，B 项正确。A、C 项均不是意图项，D 项说法过于绝对。故本题选 B。

17.【答案】C。解析：根据主语一致原则可知，“他们”指的是前文的“在日华人”。故本题选 C。

18.【答案】B。解析：文段末句提及相亲成功也有其弊端，而相亲失败更是一场灾难，可知该青年作家对于相亲这种婚恋模式的态度是否定的。故本题选 B。

19.【答案】A。解析：文段最后一句引出新的话题“注意事项”，因此接下来应该围绕此话题进行论述，A 项符合。故本题选 A。

20.【答案】A。解析：文段讲慈善是基于人性光辉的一种选择，这种人性光辉是由内到外、由近及远的，应该落实到日常生活中，成为一种爱心表达、一种社会责任、一种生活方式。由文段末句可知，文段强调慈善应该从身边的一件件小事做起。B、C、D 三项均不是意图项。故本题选 A。

21.【答案】A。解析：文段首先探讨古代先哲对爱因斯坦等有颠覆性的创新科学家是如何产生影响的，即他们尽管对科学几乎不懂，但是却问了很多根本性的问题，并进行严肃讨论。同样，当代科学家也可以从中得到启示。显然，文段意在说明古代先哲对科学本质的认识至今仍有启迪性。B 项偏离“古代先哲”的论述对象，C 项“科学”不是文段的论述重点，D 项“古代哲学思想”偷换了“古代先哲”的概念。故本题选 A。

22.【答案】C。解析：文段最后一句为重点句，意在强调应该尽早树立财富观，C 项正确。A、B 项均不是意图项，D 项仅为文段部分内容。故本题选 C。

23.【答案】C。解析：文段为分-总结构，末句为中心句，即女性想在社会上做点事情，要克服传统性别文化的羁绊，C 项最符合。A 项说法过于绝对，B 项文段未提及，D 项不是意图项。故本题选 C。

24.【答案】C。解析：文段首句提出观点，即应该倾听用人单位诉求，C 项正确。A 项文段未提及且说法过于绝对，B 项脱离“企业”这个论述主体，D 项“共同努力”文段未涉及。故本题选 C。

25.【答案】D。解析：A 项说法过于绝对，排除；B、C 项文段均未提及，排除；由“两党选民基础的分野，暴露了美国社会分裂的深度”可知，D 项正确。故本题选 D。

26.【答案】C。解析：将原数列进行反约分得到：$\frac{1}{3}$、$\frac{3}{6}$、$\frac{5}{9}$、$\frac{7}{12}$、$\frac{9}{15}$，其中，分子列 1、3、5、7、9、（11），是公差为 2 的等差数列；分母列 3、6、9、12、15、（18），是公差为 3 的等差数列。因此原数列未知项为$\frac{11}{18}$。故本题选 C。

27.【答案】D。解析：原数列满足如下规律：$a_{n+2}=(a_n)^2+a_{n+1}$（n≥1），即 $5=(-3)^2+(-4)$，$21=(-4)^2+5$，$46=5^2+21$，因此原数列未知项为 21^2+46，利用尾数法，$1^2+6=7$，只有 D 项符合。故本题选 D。

28.【答案】D。解析：原数列后项减前项得到：-6、12、-24、48、（-96），是公比为-2 的等比数列。因此原数列未知项为 132+（-96）=36。故本题选 D。

29.【答案】D。解析：原数列各项十位数依次为 6、5、4、3、（2）。观察选项，只有 D 项符合。

故本题选 D。

30.【答案】D。解析：原数列奇数项：3、3、6、18、72，后项除以前项得到：1、2、3、4，为等差数列；偶数项：1、2、9、64，写成幂次形式：1^0、2^1、3^2、4^3、（5^4），底数和指数分别为等差数列。因此原数列未知项为 5^4=625。故本题选 D。

31.【答案】D。解析：题干满足如下规律：左上角数字+右上角数字=右下角数字÷左下角数字，即 3+4=7=14÷2，2+5=7=21÷3，3+6=9=27÷3。因此问号处数字为36÷（2+7）=4。故本题选D。

32.【答案】D。解析：题干满足如下规律：左上角数字-右下角数字=右上角数字×左下角数字，即 9-1=8=4×2，10-4=6=3×2，14-2=12=4×3。因此问号处数字为7×2+1=15。故本题选D。

33.【答案】C。解析：题干满足如下规律：左上角数字-右下角数字=右上角数字÷左下角数字，即 $1-\frac{1}{3}=\frac{2}{3}$=2÷3，$\frac{1}{2}-\frac{1}{4}=\frac{1}{4}$=1÷4，$\frac{3}{4}-\frac{2}{3}=\frac{1}{12}$=1÷12。因此问号处数字为$2-\frac{11}{6}=\frac{1}{6}$。故本题选C。

34.【答案】B。解析：题干满足如下规律：左上角数字+右上角数字=左下角数字+右下角数字，即 7+8=15=1+14，30+30=60=2+58，21+25=46=30+16。因此问号处数字为 4+5-2=7。故本题选 B。

35.【答案】C。解析：题干满足如下规律：左上角数字+右下角数字=右上角数字×左下角数字，即 10+8=18=9×2，12+9=21=7×3，15+5=20=10×2。因此问号处数字为 4×2-3=5。故本题选 C。

36.【答案】B。解析：基本相遇问题。货车速度为 70 千米/小时，则客车速度为 50 千米/小时。根据题意可知，两车经过 1200÷（70+50）=10 小时相遇。故本题选 B。

37.【答案】A。解析：设 2017 年甲、乙、丙的年龄分别为 x 岁、y 岁、z 岁，列方程组有①x+y+z=78，②x-4=2×（y-4），③x+2+z+2=3（y+2），解得 z=25。故本题选 A。

38.

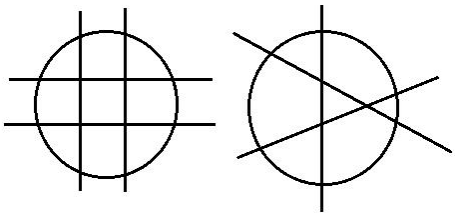

【答案】D。解析：如下图所示。方法一：先沿水平方向切 1 刀分 2 层，然后再沿竖直方向按“井”字型切 4 刀，蛋糕共切成 2×9=18 块。方法二：先沿水平方向切 2 刀分 3 层，然后再沿竖直方向切 3 刀，蛋糕共切成 3×7=21 块。故本题选 D。

39.【答案】C。解析：设调整前临时停车位为 x 个，固定停车位有（100-x）个。根据题意可知，20%x-5%×（100-x）=5，解得 x=40。因此，调整后临时停车位为 40×（1+20%）=48 个。故本题选 C。

40.【答案】C。解析：根据题意可知，甲品牌牙膏 90÷120=0.75 角/克，乙品牌牙膏 112÷160=0.7 角/克。因此乙品牌牙膏便宜，价格为 0.7 角/克。故本题选 C。

41.【答案】A。解析：根据题意可知，有以下两种情况：（1）甲安排在星期六值班 1 天，再从星期二至星期五中任选 1 天值班，则乙从剩余的 4 天中任选 2 天值班，则值班方案有 $C_4^1\times C_4^2$=24 种；（2）甲不安排在星期六，即在星期二至星期五中任选 2 天值班，乙再从星期一至星期五剩余的 3 天中任选 2 天，则值班方案有 $C_4^2\times C_3^2$=18 种。综上，题干所求为 24+18=42 种。故本题选 A。

42.

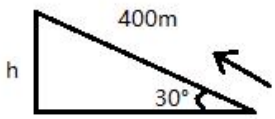

【答案】A。解析：如下图所示，h=400sin30°=200 米，即这座山高 200 米。故本题选 A。

43.【答案】B。解析：设定额为 x 吨/月。根据题意可知，3x+3×（1+50%）×（15-x）=54，解得 x=9，即房东给每个租户的用水定额是 9 吨/月。故本题选 B。

44.【答案】C。解析：浓度为 40%和 20%的盐水混合成浓度为 30%的盐水，可知两溶液质量比应为 1:1，即从甲烧杯中取出的盐水质量应为 150g，则倒回的盐水质量为（150+150）×$\frac{2}{3}$=200g，甲烧杯中最终盐水的浓度为$\frac{(450-150)\times 40\%+200\times 30\%}{(450-150)+200}$=36%。故本题选 C。

45.【答案】A。解析：第一次翻转时，所有编号是 4 的倍数的卡片背面朝上，共有 60÷4=15 张。第二次翻转时，所有编号是 5 的倍数的卡片背面朝上，共有 60÷5=12 张，其中编号同时是 4 和 5 的倍数的卡片被翻转两次，正面朝上，有 60÷20=3 张。第三次翻转时，所有编号是 6 的倍数的卡片背面朝上，共有 60÷6=10 张，其中编号同时是 4 和 6 的倍数的卡片被翻转两次，正面朝上，有 60÷12=5 张；同理可得，编号同时是 5 和 6 的倍数的卡片有 60÷30=2 张，正面朝上，编号同时是 4、5 和 6 的倍数的卡片有 60÷60=1 张，背面朝上。因此翻转结束后，一共有 15+（12-3）+（10-5-2+1）=28 张卡片被翻转过，其中（3-1）+（2-1）+（5-1）=7 张卡片被翻转两次，仍为正面朝上，则背面朝上的有 28-7=21 张。故本题选 A。

46.【答案】C。解析：设该班男生有 x 人，女生有 y 人，根据题意可列方程：2x+y=150÷2.5=60，2y+x=120÷2.5=48，两式相加得到 3x+3y=108，化简得 x+y=36，即该班共有学生 36 人。故本题选 C。

47.【答案】C。解析：设红灯笼进价为 100 元，售价为（100+x）元，第一批数量为 5 个，第二批为 7 个，则可列方程 5×（100+x）=7×100，解得 x=40。因此第一批灯笼的利润率为$\frac{40\times 5}{100\times 5}$×100%=40%。故本题选 C。

48.【答案】D。解析：8 月 1 日与父亲节相隔天数为 30-18+31=43 天，相隔周数为$\frac{43}{7}$≈6，因此 8 月 1 日所在的一周是单休。9 月 1 日与父亲节相隔天数为 30-18+31+31=74 天，相隔周数为$\frac{74}{7}$≈10，因此 9 月 1 日所在的一周是单休。10 月 1 日与父亲节相隔天数为 30-18+31+31+30=104 天，相隔周数为$\frac{104}{7}$≈14，因此 10 月 1 日所在的一周是单休。11 月 1 日与父亲节相隔天数为 30-18+31+31+30+31=135 天，相隔周数为$\frac{135}{7}$≈19，因此 11 月 1 日所在的一周是双休。故本题选 D。

49.【答案】B。解析：先考虑情侣，从一排的 5 个座位中选 2 个座位且完全相邻，有 4 种情况（12，23，34，45）。选出座位后再让 2 人依次入坐，共有 4×A_2^2=8 种情况。再考虑其他 3 人，从另一排的 5 个座位中选 3 个座位且均不相邻，只有 1 种情况（135）。选出座位后再让 3 人依次入坐，共有 1×A_3^3=6 种。两排座位选择有 2 种情况。因此题干所求为 8×6×2=96 种。故本题选 B。

50.【答案】D。解析：根据题意可知，小明出生在 20 世纪，设小明的出生年份为 19ab，则有 1+9+a+b=2011-1900-10a-b，化简得 11a+2b=101。而 a、b 都为一位数，因此 a=9，b=1，即小明的出生年份为 1991 年，2011 年小明的年龄为 20 岁。2011 年父亲的年龄是小明的 3 倍，则 2016 年父亲的年龄为 20×3+5=65 岁。故本题选 D。

51.【答案】C。解析："勤勤恳恳"与"兢兢业业"为近义关系，C 项"吞吞吐吐"与"支支吾吾"也为近义关系。A 项"沸沸扬扬"形容人声喧闹，"浩浩荡荡"形容事物的广阔壮大，或前进的人流声势浩大；B 项"恍恍惚惚"指神志不清、迷惘的状态，"红红火火"形容旺盛或经济优裕的生活；D 项

“庸庸碌碌”指平凡无奇，“浑浑噩噩”形容糊里糊涂，愚昧无知。A、B、D 项均不是近义关系，排除。故本题选 C。

52.【答案】B。解析：大数据可应用于医疗和金融领域，医疗和金融均属于一种行业，为并列关系；B 项计算机可应用于航天和物流领域，航天和物流均属于一种行业，为并列关系。故本题选 B。

53.【答案】A。解析：左右为难描述的是一种矛盾的心理，忐忑不安描述的是一种胆怯的心理。故本题选 A。

54.【答案】D。解析：《三国演义》的作者是元末明初的罗贯中，D 项《资治通鉴》的作者是北宋的司马光。《红楼梦》的作者是清代的曹雪芹，《水浒传》的作者是元末明初的施耐庵，《西游记》的作者是明代的吴承恩。故本题选 D。

55.【答案】C。解析：选项逐一代入。A 项，蜂蜜是蜜蜂酿制的，苦涩是一种味道，前后关系不一致，排除。B 项，花是蜂蜜的来源，青苹果是苦涩的，前后关系不一致，排除。C 项，蜂蜜是甘甜的，黄连是苦涩的，前后关系一致。D 项，有的蜂蜜是透明的，蔗糖和苦涩无明显联系，排除。故本题选 C。

56.【答案】C。解析：胡夫金字塔位于埃及，C 项秦始皇陵位于中国，且胡夫金字塔和秦始皇陵都是帝王陵墓。故本题选 C。

57.【答案】D。解析：玻璃和石英的主要成分是二氧化硅，D 项贝壳和石灰石的主要成分是碳酸钙。A 项丙三醇是甘油的化学名。故本题选 D。

58.【答案】C。解析：煤炭、石油属于燃料，C 项土星、木星属于行星。A 项海浪和潮汐不属于动能，排除。B 项太阳辐射产生热量，排除。D 项齿轮是怀表的组成部分，排除。故本题选 C。

59.【答案】D。解析：题干论点：运动对减重并没有太大帮助，在减重这件事上，管住嘴比迈开腿更重要。A、C 项仅涉及运动对热量消耗的情况，未比较迈开腿与管住嘴对减重的作用，不能支持论点，排除。B 项没有说明“动得多吃得多”“动得少吃得少”的结果，也未比较迈开腿与管住嘴对减重的作用，不能支持论点，排除。D 项举例说明对减重，管住嘴比迈开腿更重要，最能支持论点。故本题选 D。

60.【答案】解析：第一个房前的牌子和第三个房前的牌子所写内容为矛盾关系，则必有一真一假，结合题干“只有一块牌子写的是真话”可知，第二个房前的牌子和第四个房前的牌子所写内容必然为假，因此第二个房子中有食物且第四个房子中没有床，D 项正确。故本题选 D。

61.【答案】D。解析：题干论点：应把燃树发电作为削减二氧化碳排放的策略。论据：树木比煤、天然气更具有“碳中性”，砍树燃树所产生的二氧化碳将会被在原地再次生长的树木吸收。A 项支持论据，不能质疑论点，排除。B 项指出燃树发电可能加剧全球环境生态危机，未说明燃树发电是否能削减二氧化碳排放，不能质疑论点，排除。C 项未明确“不相等”是释放的碳更多还是吸收的碳更多，不能质疑论点，排除。D 项砍树燃树排放的碳，新树苗对其的吸收总是滞后于排放，无法削减二氧化碳排放，最能质疑论点。故本题选 D。

62.【答案】C。解析：题干论点：我们未见过外星智慧文明是因为外星智慧文明很少甚至不存在。A 项指出“只有地球上才能发展出文明”，支持论点，排除。B 项说明外星智慧文明很可能还没有诞生，支持论点，排除。C 项说明不是外星智慧文明很少甚至不存在，而是因为我们技术落后，因而发现不了他们的踪迹，不能支持论点。D 项说明大多数外星智慧生命还未发展到文明阶段就已经毁灭，支持论点，排除。故本题选 C。

63.【答案】B。解析：根据题干仅可知自律的人都坚持运动，不能推出“所有坚持运动的人都自律”，排除 A 项。根据题干“很多人并不缺少健康常识，他们更多的是缺乏一种自律精神”可知有的缺乏自律精神的人不缺少健康常识，B 项正确。题干最后一句可翻译为“坚守自律精神→¬放纵自己”，C 项“不坚守自律精神”否定前件，不能推出否定后件，排除。D 项说法过于绝对，排除。故本题选 B。

64.【答案】B。解析：题干研究人员根据尼安德特人样本的牙结石 DNA 序列构建出口腔微生物基因组，由此推测出尼安德特人的饮食结构，二者之间无直接联系，则需要在“牙结石”“口腔微生物”和“饮食结构”之间“搭桥”，B 项符合要求。A、C、D 项均属于无关项，排除。故本题选 B。

65.【答案】B。解析：题干观点：网络对于未成年犯罪人群的影响最大；论据：在接受调查的未成年犯罪人群中，八成以上的受访者承认自身的犯罪行为与接触网络不良信息有关，超过九成的受访者表示“经常进网吧”。B 项切断了“网络”和“网络不良信息”之间的关系，最能削弱题干观点。A 项为无关项，C、D 项均为加强项。故本题选 B。

66.【答案】D。解析：题干各图形的封闭空间数依次为 2、1、2、3、4，外部图形的线条数依次为 4、3、4、5、6，均相差 2。观察选项，只有 D 项符合，封闭空间数为 3，外部图形的线条数为 5，两者相差 2。故本题选 D。

67.【答案】C。解析：题干第一列图形均为仅轴对称图形，第二列均为仅中心对称图形，第三列均为仅轴对称图形，则问号处应为仅轴对称图形。观察选项，只有 C 项符合。故本题选 C。

68.

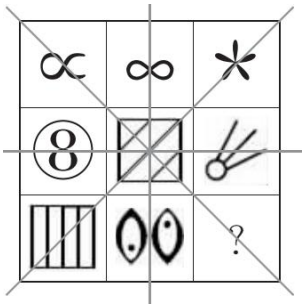

【答案】A。解析：如下图所示，“米”字形每条线两端图形的封闭空间数之和均为 4，即等于最中间图形的封闭空间数，则问号处图形的封闭空间数应为 3，只有 A 项符合。故本题选 A。

69.【答案】C。解析：题干圆形、正方形顺时针依次移动一格，三角上下颠倒依次交替出现。观察选项，只有 C 项符合。故本题选 C。

70.【答案】D。解析：题干每行均包含横向、纵向、斜向 3 条对称轴。观察选项，只有 D 项符合。故本题选 D。

71.【答案】A。解析：6 月 15 日 11 时 00 分，我国在酒泉卫星发射中心用长征四号乙运载火箭，成功发射硬 X 射线调制望远镜卫星“慧眼”。故本题选 A。

72.【答案】A。解析：过高浓度的酒精会在细菌表面形成一层保护膜，反而阻止酒精进入细菌体内，难以将细菌彻底杀死。A 项说法错误。故本题选 A。

73.【答案】C。解析：题干诗句的意思是绿树葱郁阴影很浓夏日漫长，楼台的倒影映入了池塘。前半句描写树的阴影，涉及光的直线传播原理；后半句描写楼台的倒影涉及光的反射原理。故本题选 C。

74.【答案】C。解析：2017 年 6 月 1 日，美国总统特朗普在白宫宣布，美国将退出《巴黎协定》。一石激起千层浪，引发全球关注。故本题选 C。

75.【答案】D。解析：通过材料可知，姓氏有的来源于封国，有的来源于对于帝王及高官大臣死后的称呼，有的来源于所从事的职业。先秦时期，“王”地位最高，下有“公侯伯子男”五等爵位。因此，王、侯、公孙等姓氏应源自爵号。故本题选 D。

76.【答案】A。解析：打乒乓球时眼睛会随着快速运动的物体转动，起到调节、放松的作用，延缓老花、预防近视。故本题选 A。

77.【答案】D。解析：D 项错误，党的第十九次全国代表大会于 2017 年 10 月 18 日至 24 日在北京举行，大会的主题是不忘初心，牢记使命，高举中国特色社会主义伟大旗帜，决胜全面建成小康社会，夺取新时代中国特色社会主义伟大胜利，为实现中华民族伟大复兴的中国梦不懈奋斗。故本题选 D。

78.【答案】B。解析：A 项“天像盖笠，地法覆盆”是关于“盖天说”的表述，记载于《周髀算经》，大约成书于西汉时期；B 项“秋七月，有星孛入于北斗”是古书《春秋》对于鲁文公十四年出现的彗星的记录，这也是关于哈雷彗星最早的记录；C 项“如有地动，尊则振龙，机发吐丸，而蟾蜍衔之”是《后汉书·张衡传》中对于地动仪的描述，《后汉书》是记载东汉历史的纪传体史书；D 项“住景二，说在

重”是我国战国时期墨家的著作《墨经》中“光学八条”的内容。故本题选 B。

79.【答案】A。解析：撰写决定、讲话稿时，一般采用的表达方式是议论。故本题选 A。

80.【答案】A。解析：科举考试在明朝期间形成了完备的制度，共分四级：院试（即童生试）、乡试、会试和殿试，考试内容基本是儒家经义，以“四书”文句为题，规定文章格式为八股文，解释必须以朱熹《四书集注》为准。故本题选 A。

81.【答案】C。解析：自主创新属于内因，发展科学技术必须依靠自主创新，即内因是事物发展的根据。故本题选 C。

82.【答案】C。解析：泰罗提出管理职能细化，并实行“职能工长制”，C 项正确。韦伯作为组织管理学派的代表人物，在其《社会和经济组织的理论》中提出了现代行政体系的基本原则；法约尔在《工业管理与一般管理》中认为管理职能可以划分为计划、组织、指挥、协调和控制五项基本职能；德鲁克是经验学派的代表人物。故本题选 C。

83.【答案】B。解析：题干诗句出自杜甫的《蜀相》，表达了诗人对蜀汉丞相诸葛亮雄才大略、辅佐两朝、忠心报国的称颂以及对他出师未捷而身死的惋惜之情。故本题选 B。

84.【答案】C。解析：孙中山领导发起辛亥革命，而辛亥革命开创了完全意义上的近代民族民主革命，推翻了统治中国几千年的君主专制制度，建立起共和政体，传播了民主共和理念。故本题选 C。

85.【答案】A。解析：国家经济实力的大小，通过以下方面衡量：国民收入和国民生产总值；国家财政收入和银行资金；扩大再生产投资；主要产品产量及其在世界的位次。B、C、D 三项均属于衡量国家经济实力大小的依据，A 项不属于。故本题选 A。

86.【答案】B。解析：根据材料第一段和比重变化公式 $\frac{N}{M}\times\frac{b\%-a\%}{1+b\%}\times100\%$ 可知，2018 年除夕至初六中午 12 点，门票收入占总营业收入的比重与上年同期相比变化了 $\frac{1.6}{3.0}\times\frac{10.3\%-16.9\%}{1+10.3\%}\times100\%\approx\frac{1.5}{3}\times\frac{-0.07}{1.1}\times100\%\approx-3.1\%$，即下降了 3.1 个百分点，B 项与之最接近。故本题选 B。

87.【答案】B。解析：根据材料第二段可知，城市公园型景区接待游客数同比增量为 $\frac{426.9}{1+5.5\%}\times5.5\%$ 万人，历史文化观光型景区为 $\frac{314.3}{1+15.9\%}\times15.9\%$ 万人，现代娱乐型景区为 $\frac{209.8}{1+5.6\%}\times5.6\%$ 万人，博物馆型景区为 $\frac{32.5}{1+14.6\%}\times14.6\%$ 万人。城市公园型景区与现代娱乐型景区接待游客数相差较大，但同比增速相差不大，则城市公园型景区接待游客同比增量大于现代娱乐型景区，排除 C 项。历史文化观光型景区接待游客数远超过博物馆型景区，且二者同比增速相差不大，则历史文化观光型景区接待游客同比增量大于博物馆型景区，排除 D 项。最后比较城市公园型景区和历史文化观光型景区，分别为 $\frac{426.9}{1+5.5\%}\times5.5\%\approx22.26$ 万人，$\frac{314.3}{1+15.9\%}\times15.9\%\approx43.12$ 万人，因此历史文化观光型景区接待游客数同比增量最大。故本题选 B。

88.【答案】A。解析：根据材料第二段可知，2018 年除夕至初六中午 12 点，自然山水型景区接待人数为 28.14 万人，同比下降 20.0%，则 2017 年除夕至初六中午 12 点，自然山水型景区接待人数为 $\frac{28.14}{1-20\%}\approx\frac{28}{0.8}=35$ 万人，A 项与之最接近。故本题选 A。

89.【答案】D。解析：根据材料第三段可知，2018 年春节假日累计接待人数排行前五位的景区分别是什刹海风景区、前门大街、地坛公园、龙潭公园以及故宫博物院，其中，故宫博物院接待人数同比增

长 10.2%，地坛公园接待人数同比增长 10.7%，龙潭公园接待人数同比增长 11.3%，前门大街接待人数同比增长 1.8%，因此同比增速最小的是前门大街。故本题选 D。

90.【答案】C。解析：A 项正确，根据材料第一段可知，2018 年除夕至初六中午 12 点，北京市重点监测的 146 家旅游景区累计接待游客 1064.8 万人次，平均每家接待游客 $\frac{1064.8}{146}\approx$7.3 万人次。B 项正确，根据材料第二段可知，2017 年除夕至初六中午 12 点，滑雪场景区接待游客数为 $\frac{9.88}{1+15.4\%}$ 万人，奥运遗产型景区为 $\frac{5.4}{1+7.6\%}$ 万人，$\frac{5.4}{1+7.6\%}\times2=\frac{10.8}{1+7.6\%}>\frac{9.88}{1+15.4\%}$，即滑雪场景区接待游客数小于奥运遗产型景区的 2 倍。C 项错误，材料只给出 2018 年接待人数，并没有给出同比增速，不可得知 2017 年相关数据。D 项正确，根据材料最后一段可知，2018 年除夕至初六中午 12 点，民俗游中平均每位游客消费 $\frac{10164.1}{104.8}$＜100 元。故本题选 C。

91.【答案】B。解析：根据文字材料第一段“2016 年，M 市“四大产业集群”共完成行业产值……同比增长 4.8%，高于属地产值增速 9.2 个百分点”，可知 2016 年 M 市属地产值的同比增速为 4.8%-9.2%=-4.4%。故本题选 B。

92.【答案】B。解析：材料无从得知 2015 年 M 市属地产值同比增长，①不符合题意；根据表格可知，2016 年 M 市集成电路及物联网产业产值同比增长为-0.7%，呈现负增长，②符合题意；根据表格可知，2016 年 M 市智能制造及机器人产业产值同比增长为 2.6%，呈现正增长，③不符合题意；根据文字材料第二段“战略性新兴产业……全年其完成产值……同比下降 1.9%”，可知 2016 年 M 市战略性新兴产业产值同比增长-1.9%，呈现负增长，④符合题意。综上，可判断同比增长呈现负增长的有②④，共 2 个。故本题选 B。

93.【答案】B。解析：根据文字材料第一段“2016 年，M 市‘四大产业集群’共完成行业产值 153.36 亿元”和表格可知，新能源汽车及汽车智能化产业产值为 32.41 亿元，高性能医疗设备及精准医疗产业产值为 18.59 亿元，则前者所占比重比后者多 $\frac{32.41-18.59}{153.36}=\frac{13.82}{153.36}\approx\frac{14}{150}\approx$9%。故本题选 B。

94.【答案】D。解析：根据图可知，累计产值最高的产业是电子信息，同比增长率为-4.7%；累计产值最低的产业是新能源，同比增长率为 34.6%，则两者相差 34.6%-（-4.7%）=39.3%。故本题选 D。

95.【答案】D。解析：根据文字材料第二段“战略性新兴产业以往一直是 M 市工业的重要增长点，全年其完成产值 643.7 亿元，占属地产值的 21.2%”，可知 2016 年 M 市属地产值为 643.7÷21.2%＞3000 亿元，A 项错误。根据文字材料和图可知，2016 年 M 市战略性新兴产业产值 643.7 亿元，新能源汽车产业产值所占比重为 26.1%，则其产值为 643.7×26.1%＞650×20%=130 亿元，B 项错误。根据折线图可知，2016 年 M 市战略性新兴产业中节能环保产业的产值同比增长-22.5%，C 项错误。根据折线图可知，2016 年 M 市战略性新兴产业中新材料产业的产值同比增长为 0，则其产值与去年基本持平，D 项正确。故本题选 D。

96.【答案】D。解析：根据表格可知，2016 年全年 GDP 初步核算数据绝对额为 744127 亿元，比上年同期增长 6.7%，则 2015 年全年 GDP 初步核算数据绝对额为 $\frac{744127}{1+6.7\%}\approx$74400×（1-7%）=69192 亿元，D 项与之最接近。故本题选 D。

97.【答案】B。解析：根据表格可知，2016 年 4 季度建筑业初步核算数据绝对额为 16272 亿元，比上年同期增长 5.9%，则 2015 年 4 季度建筑业初步核算数据绝对额为 $\frac{16272}{1+5.9\%}\approx$16000×（1-6%）=15040 亿元，只有 B 项符合。故本题选 B。

98.【答案】C。解析：根据表格可知，全年同比增长率大于 5%的有 GDP（6.7%），第二产业（6.1%），第三产业（7.8%），工业（6.0%），建筑业（6.6%），批发和零售业（6.7%），交通运输、仓储和邮政业（6.5%），住宿和餐饮业（6.9%），金融业（5.7%），房地产业（8.6%），其他服务业（9.3%），共 11 个。故本题选 C。

99.【答案】D。解析：根据表格可知，2016 年金融业全年绝对额为 62132 亿元，比上年同期增长 5.7%，则 2015 年金融业全年绝对额为 $\frac{62132}{1+5.7\%}$ 亿元；根据第一小题可知，2015 年全年 GDP 绝对额为 697401 亿元。因此 2015 年金融业全年绝对额占本年度 GDP 绝对额的比重为 $\frac{62132}{1+5.7\%}\div 697401\approx\frac{62000}{(1+6\%)\times 700000}\approx 8.4\%$。故本题选 D。

100.【答案】C。解析：根据表格可知，2016 年 4 季度工业绝对额为 69752 亿元，比上年同期增加 6.1%，则 2015 年 4 季度工业绝对额为 $\frac{69752}{1+6.1\%}\approx 65742$ 亿元，A 项正确。2016 年全年交通运输、仓储和邮政业绝对额为 33355 亿元，比上年同期增加 6.5%，则 2015 年全年交同运输、仓储和邮政业绝对额为 $\frac{33355}{1+6.5\%}\approx 31319$ 亿元，B 项正确。2016 年 4 季度其他服务业绝对额为 39848 亿元，第三产业绝对额为 102575 亿元，前者占后者的比重为 $\frac{39848}{102575}\times 100\%\approx 38.8\%$，C 项错误。根据表格知 D 项正确。故本题选 C。